Гаврина С. Е.
Кутявина Н. Л.
Топоркова И. Г.
Щербинина С. В.

Школа для дошколят

6-7 ЛЕТ

Учимся решать задачи

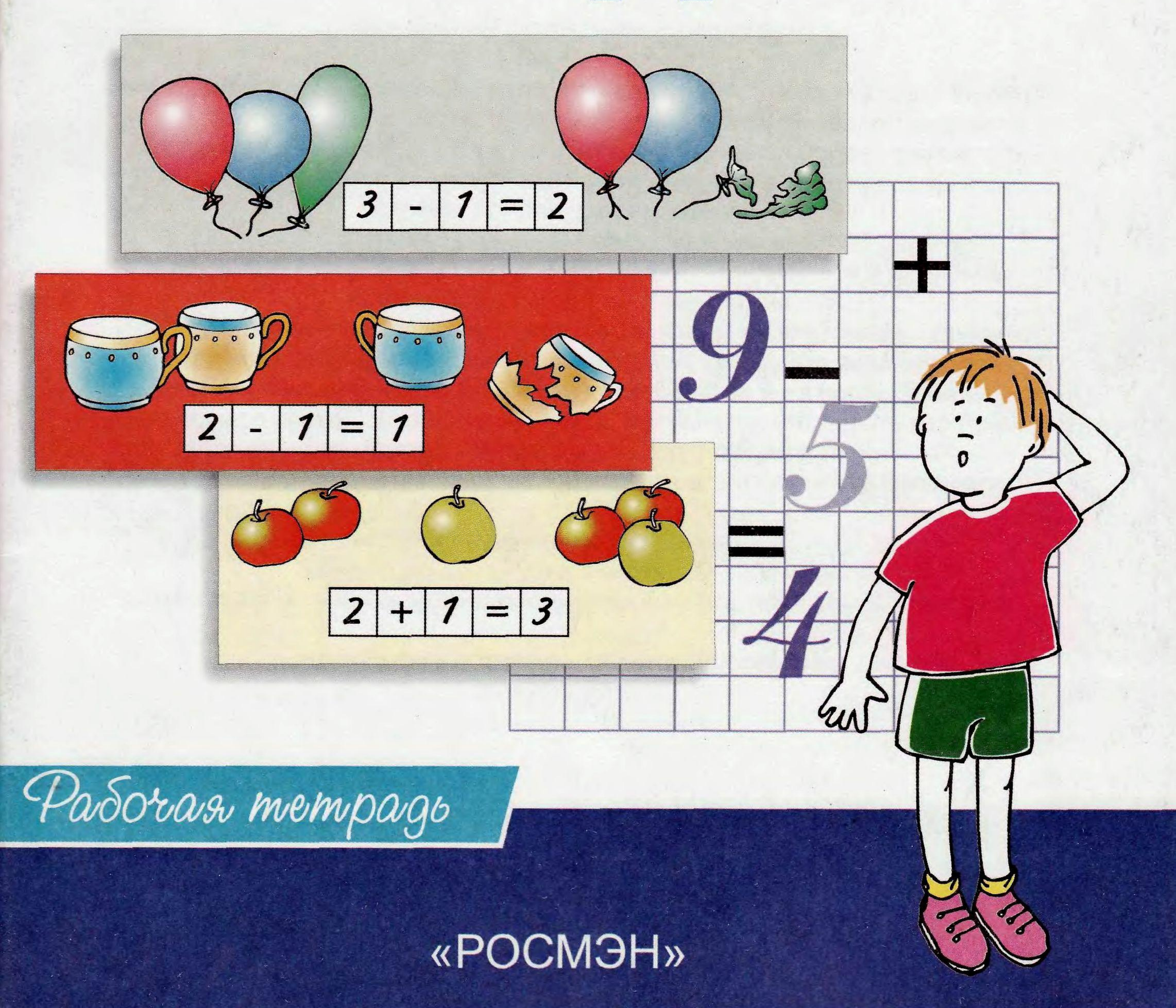

Рабочая тетрадь

«РОСМЭН»

УЧИМСЯ РЕШАТЬ ЗАДАЧИ

Уважаемые родители и педагоги!

Перед вами рабочая тетрадь, которая в доступной, игровой форме научит детей, поступающих в школу, решать простые математические задачи на сложение и вычитание, а также логические задачи на сообразительность. Дети познакомятся с составом задачи, поймут, что в задаче всегда есть условие, вопрос, решение и ответ.

Внизу каждой страницы малыши найдут математическую цепочку, с помощью которой они смогут еще раз потренироваться в решении примеров на сложение и вычитание.

Предложите детям выполнить графические узоры по клеточкам, обратите их внимание на последовательность элементов узора. Эти задания помогут ребенку лучше ориентироваться в пространстве и на листе бумаги.

Предложите также раскрасить картинки. Напомните, что делать это нужно аккуратно, не заходя за контур рисунка.

Если ребенку непонятно задание, объясните его и помогите выполнить.

Малыш не должен переутомляться.

Занятие не должно превышать 20—25 минут.

Заниматься по книжке можно как индивидуально, так и самостоятельно.

Не забудьте похвалить малыша за старание!

Желаем успеха!

Рассмотри картинки. Реши примеры на сложение и впиши полученные ответы в пустые клетки.

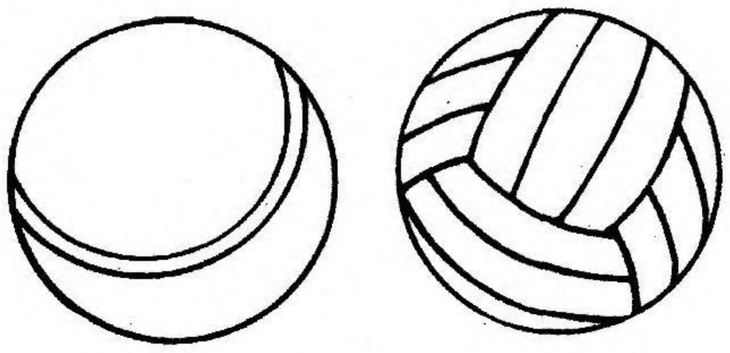

1 + 1 = 2

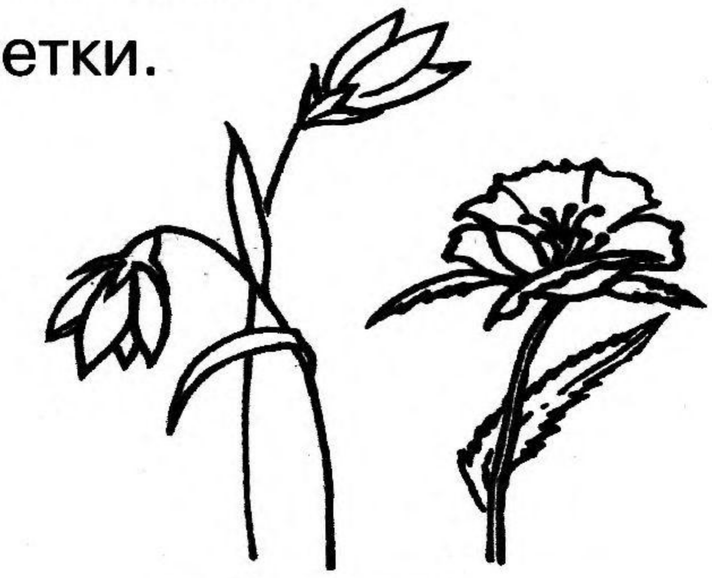

2 + 1 = ☐

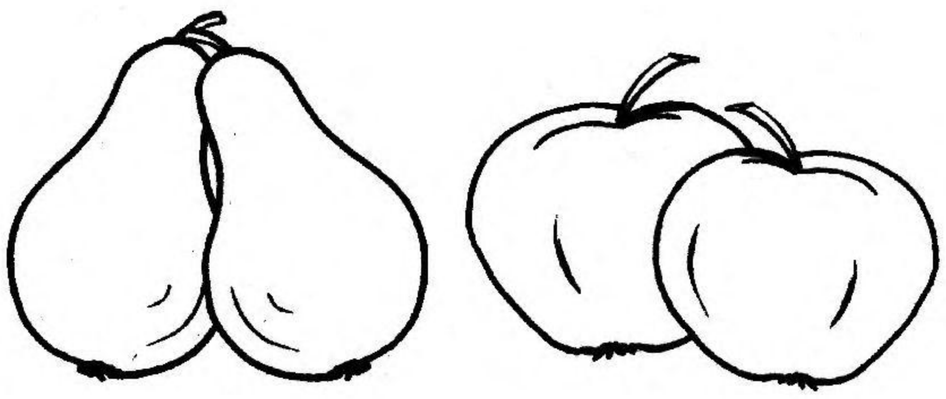

2 + 2 = ☐

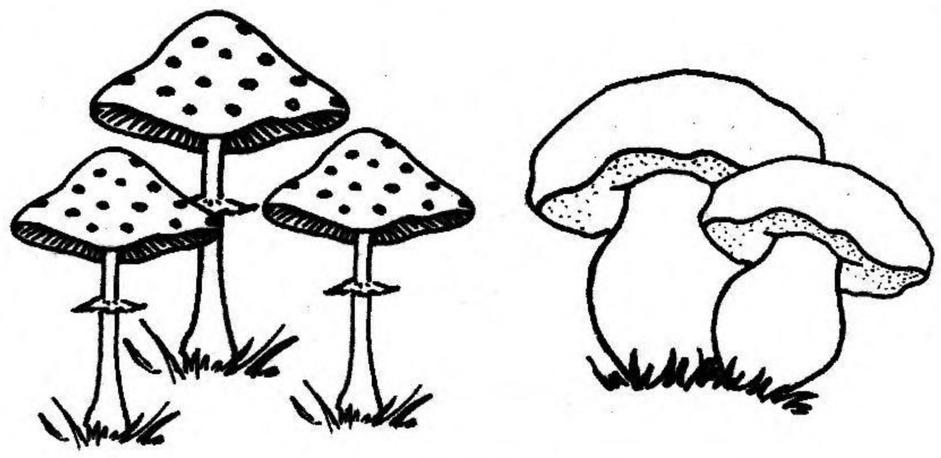

3 + 2 = ☐

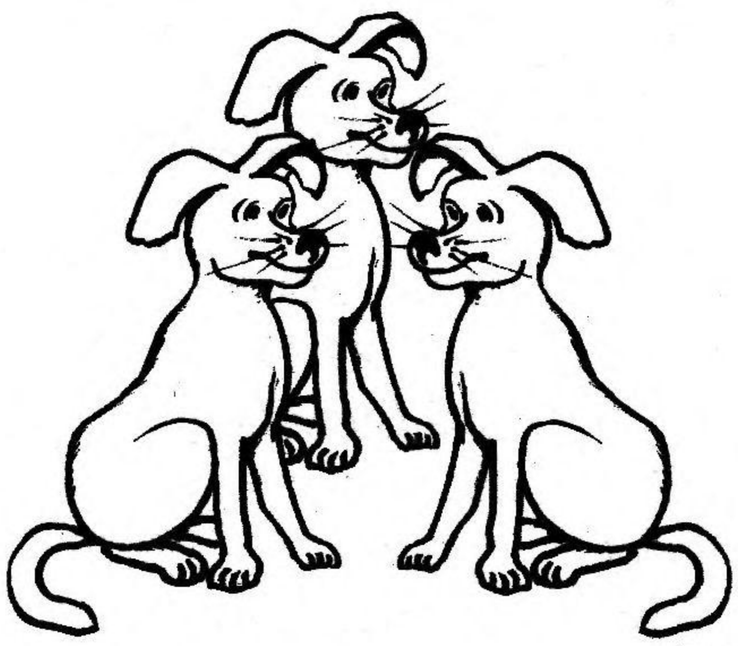

3 + 1 = ☐

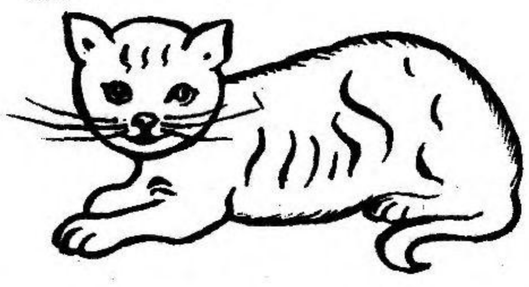

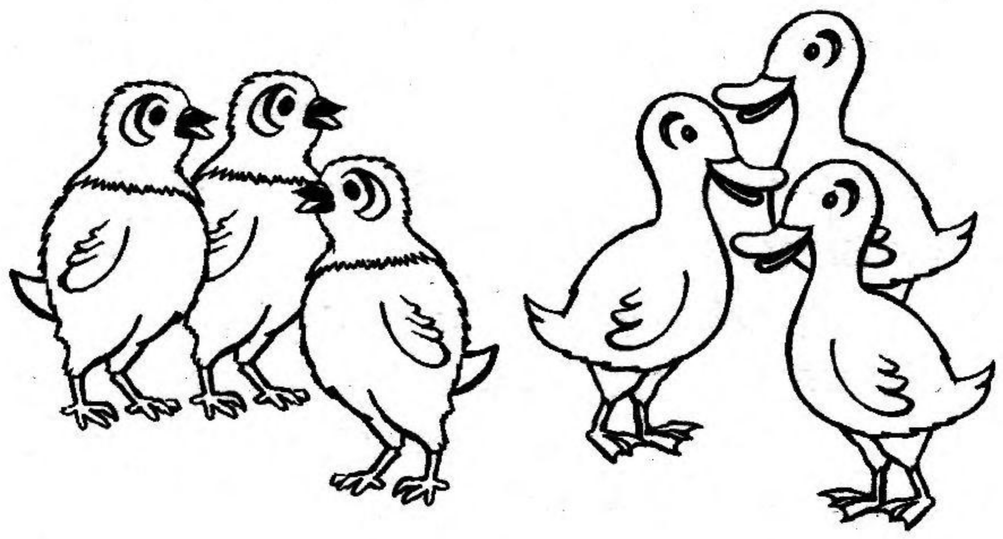

3 + 3 = ☐

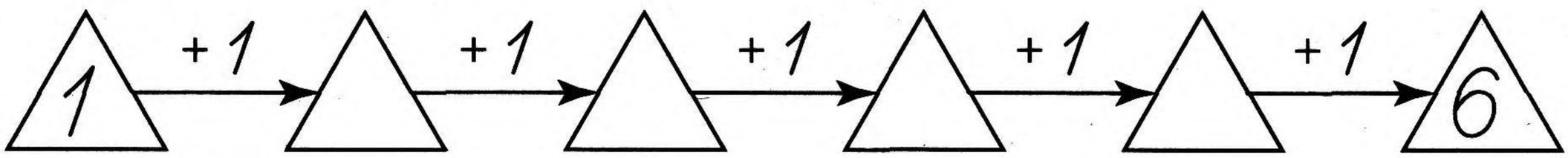

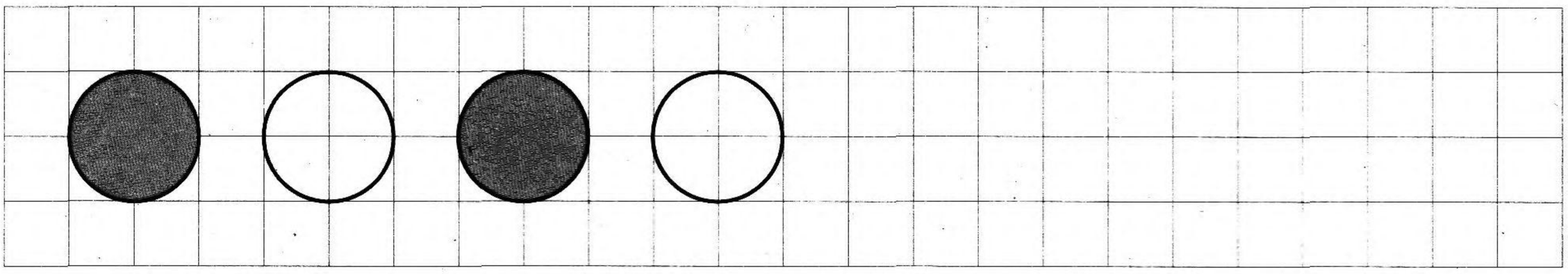

Рассмотри картинки. Реши примеры на сложение и впиши полученные ответы в пустые клетки.

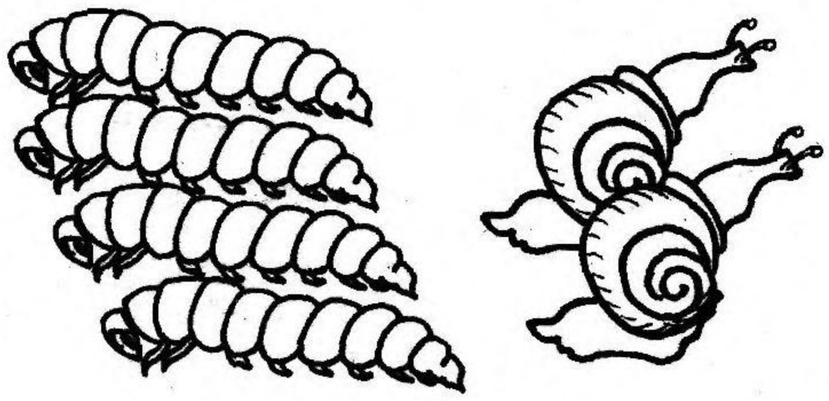

4 + 2 = ☐

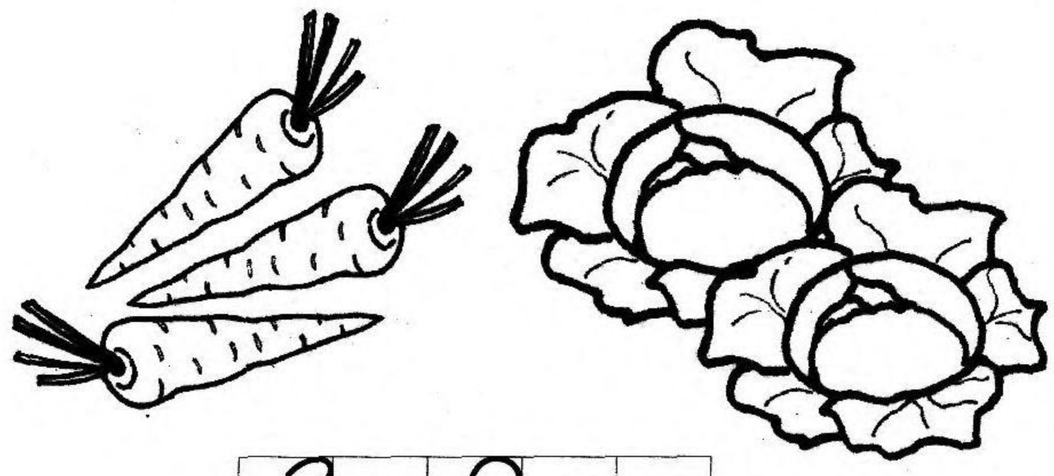

3 + 2 = ☐

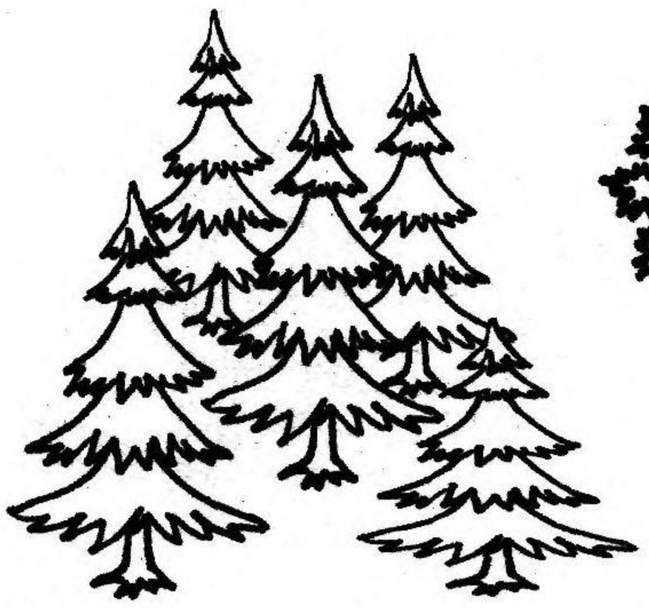

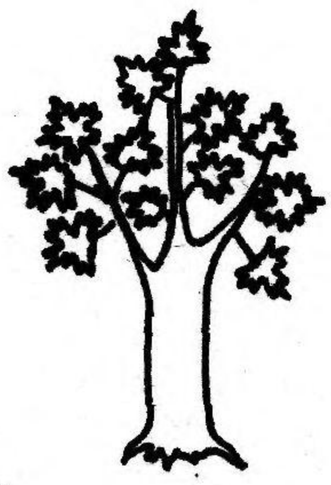

5 + 1 = ☐

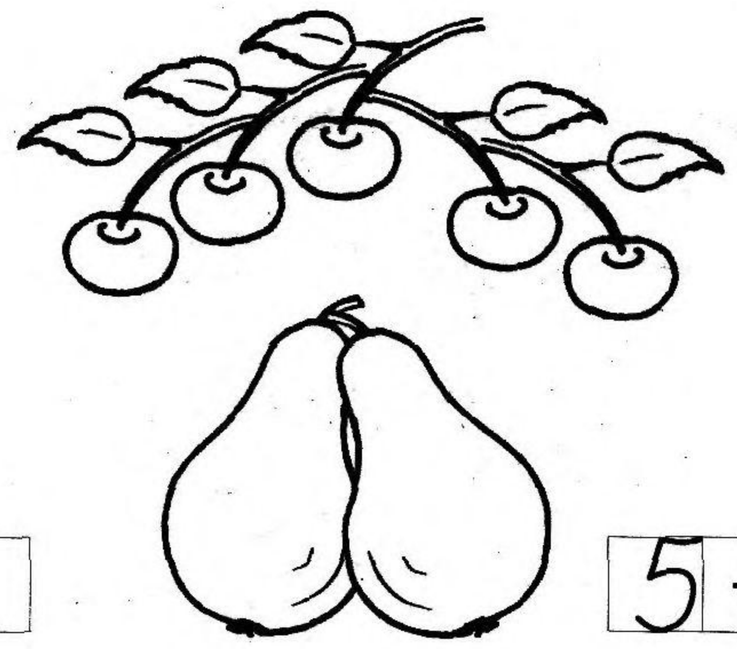

5 + 2 = ☐

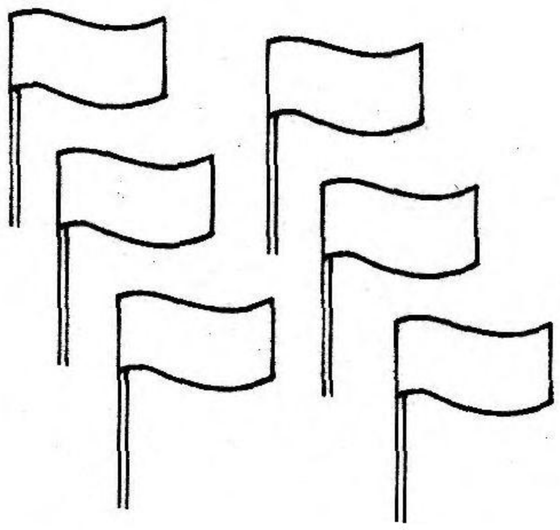

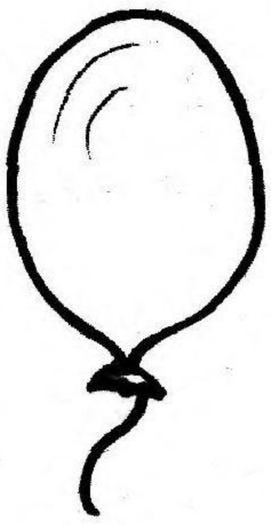

6 + 1 = ☐

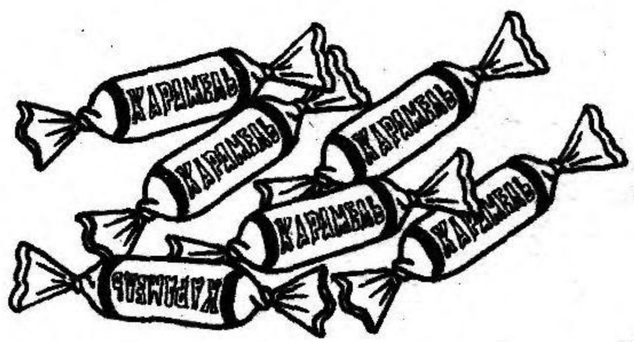

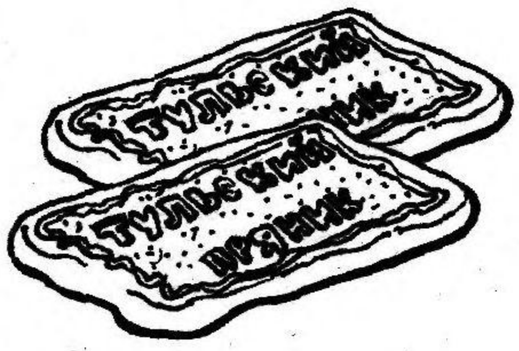

6 + 2 = ☐

2 —+1→ ☐ —+2→ ☐ —+1→ ☐ —+2→ ☐ —+1→ 9

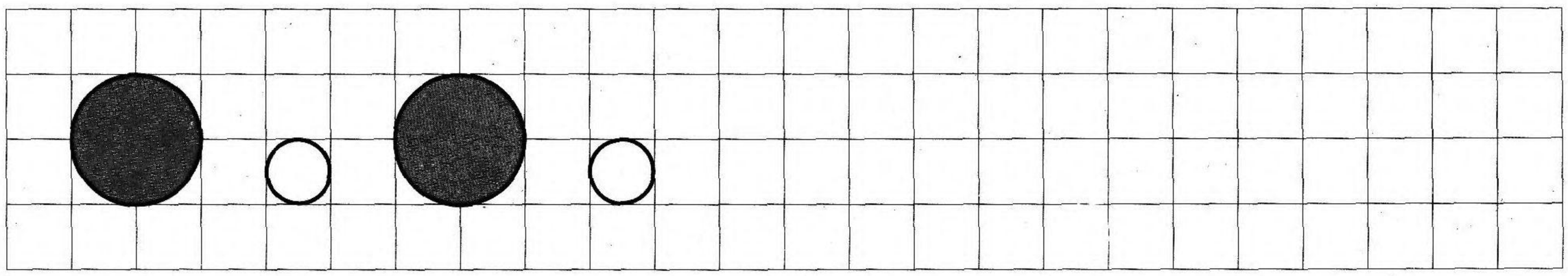

Реши примеры. Запиши нужные цифры в пустые клетки.

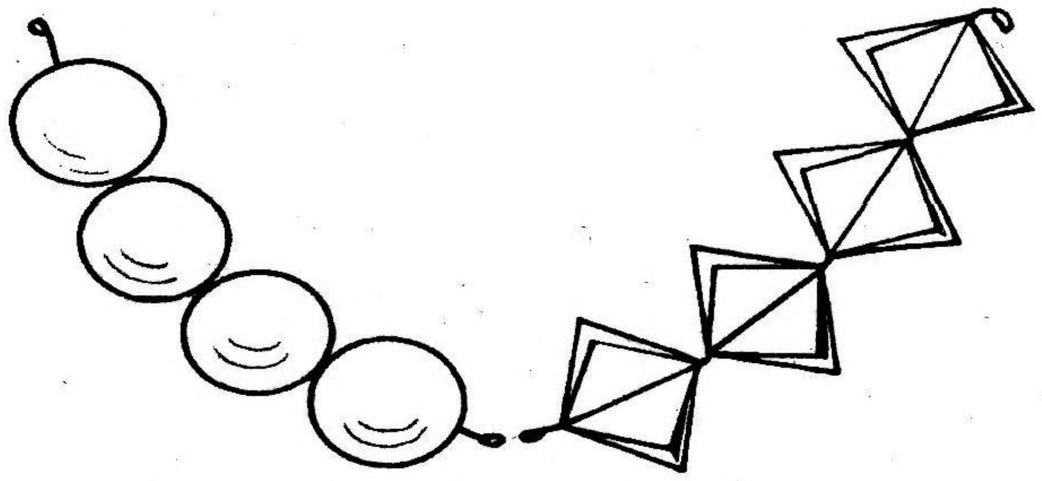

	+		=	

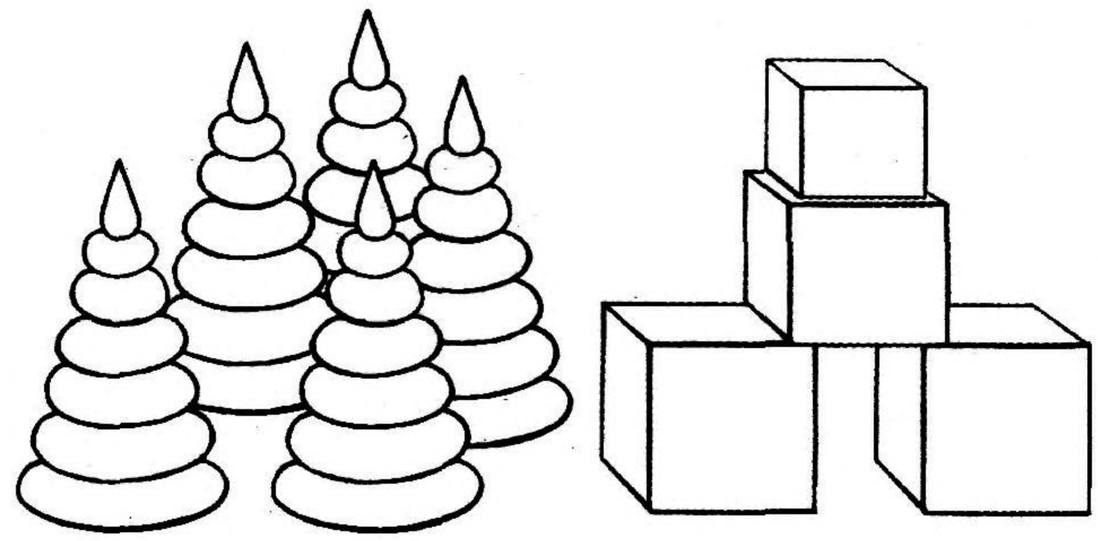

	+		=	

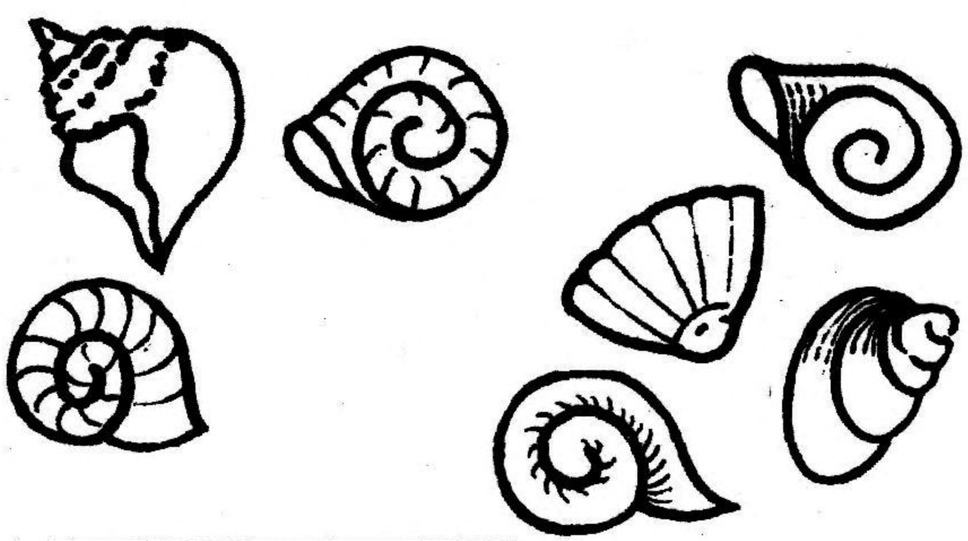

	+		=	

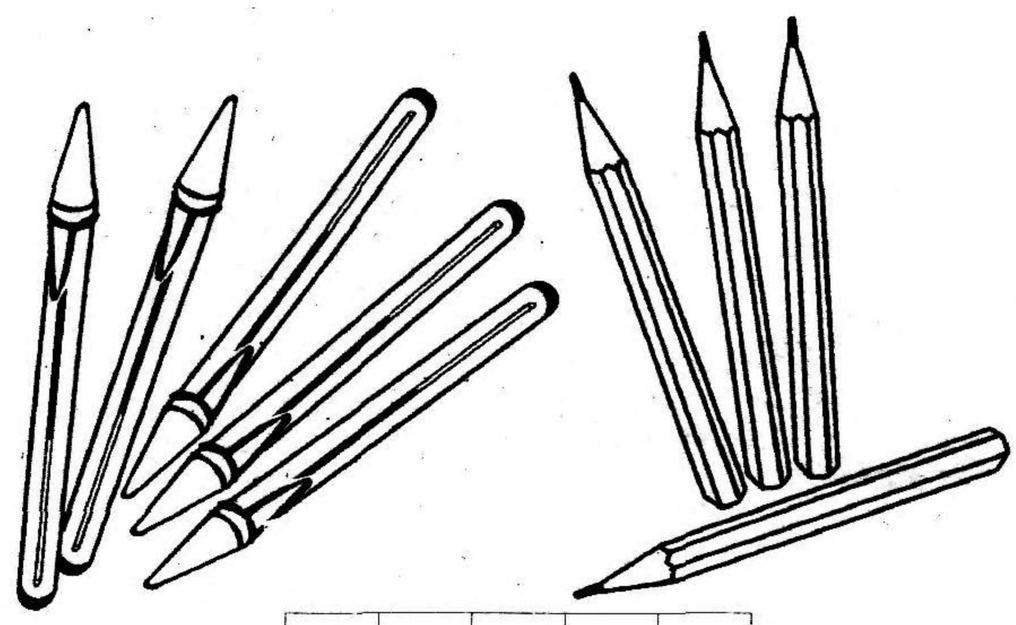

	+		=	

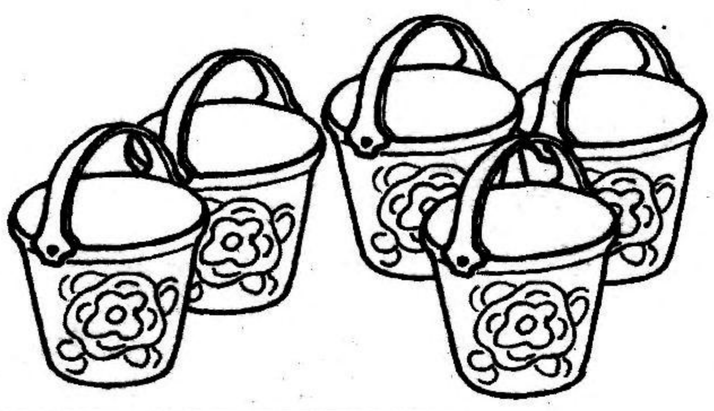

	+		=	

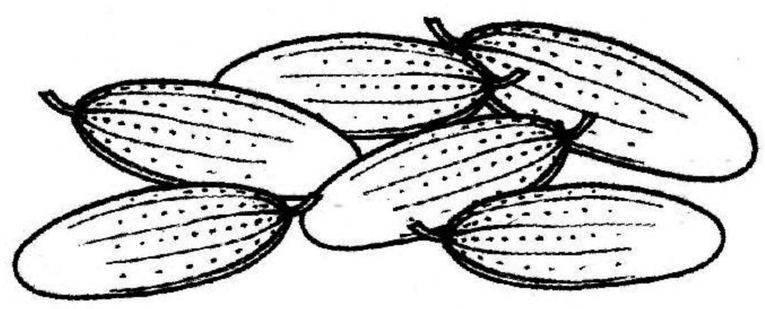

	+		=	

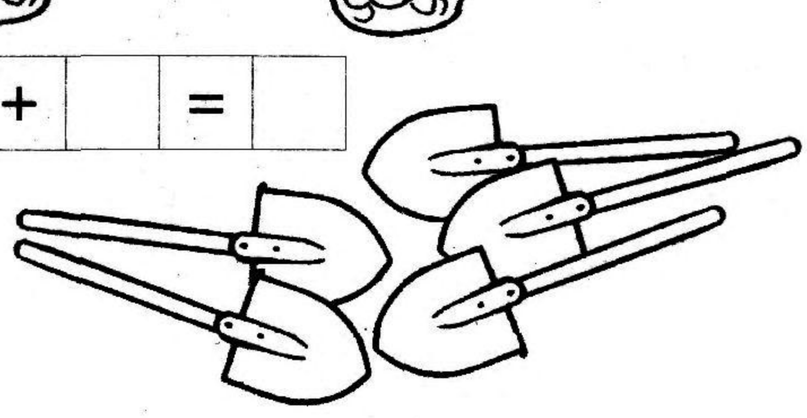

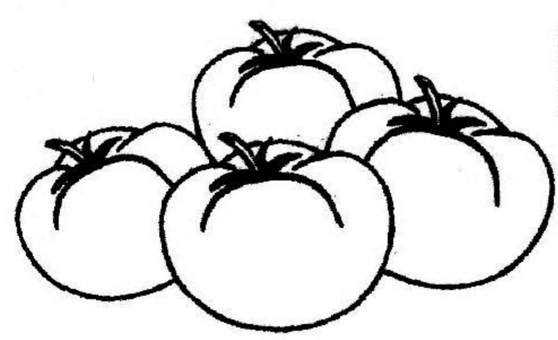

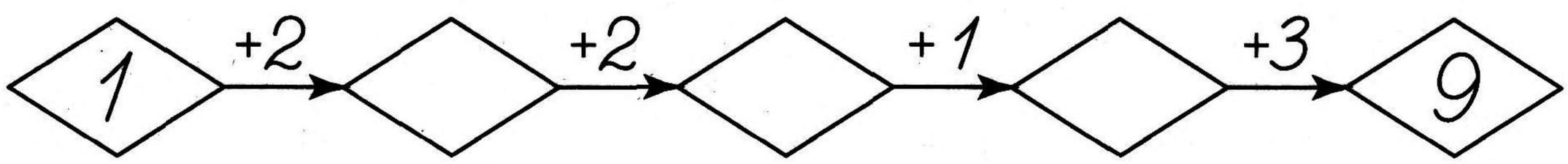

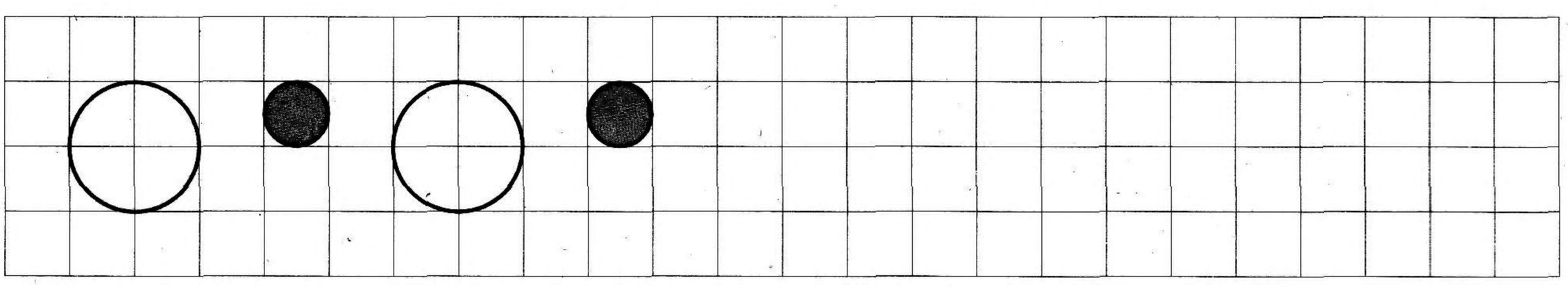

Рассмотри картинки. Реши примеры на вычитание и впиши полученные ответы в пустые клетки.

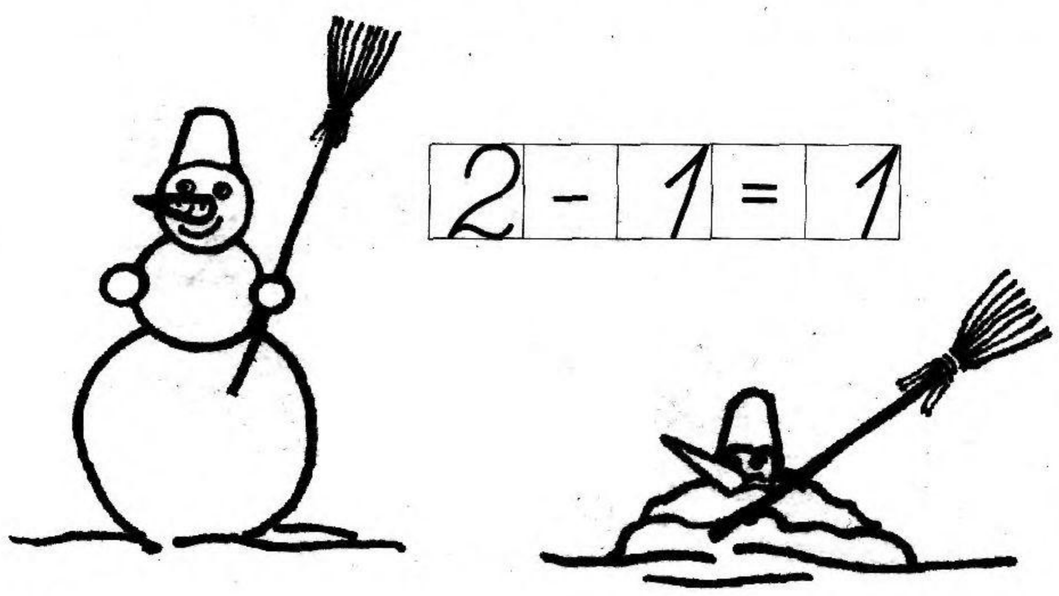

2 - 1 = 1

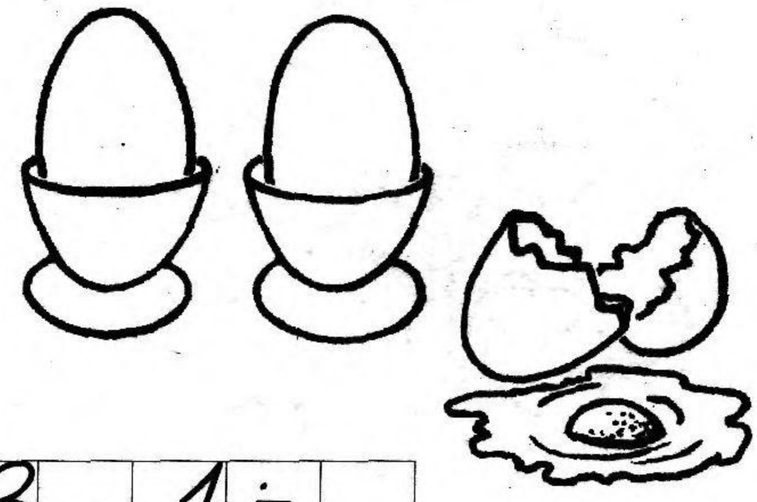

3 - 1 = ☐

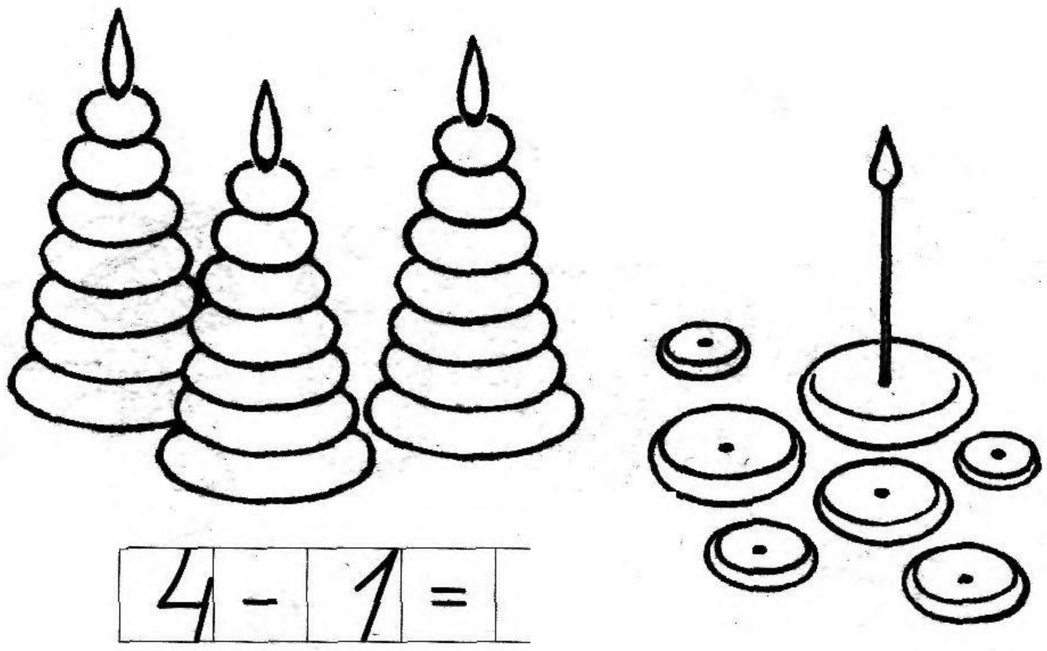

4 - 1 = ☐

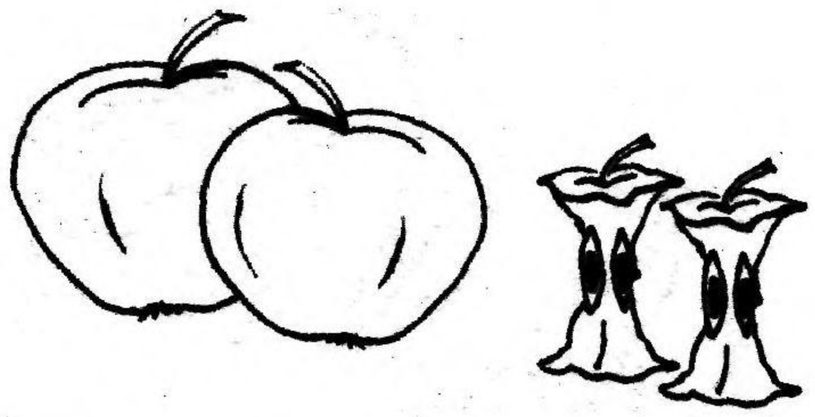

4 - 2 = ☐

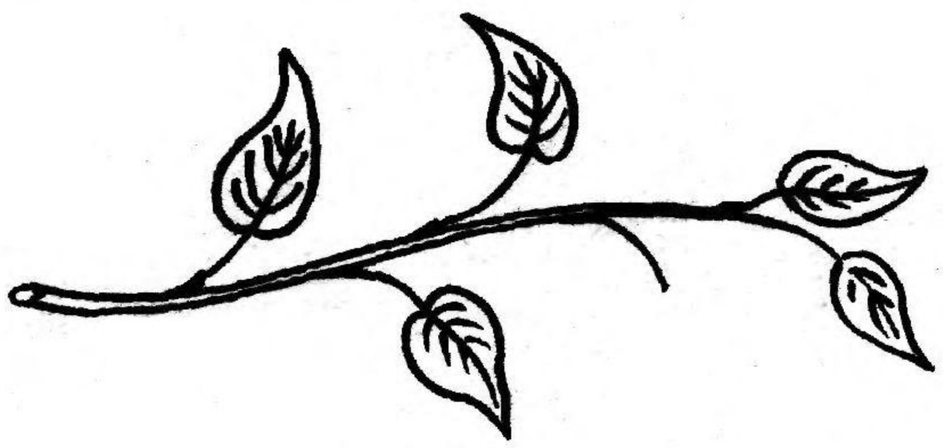

5 - 1 = ☐

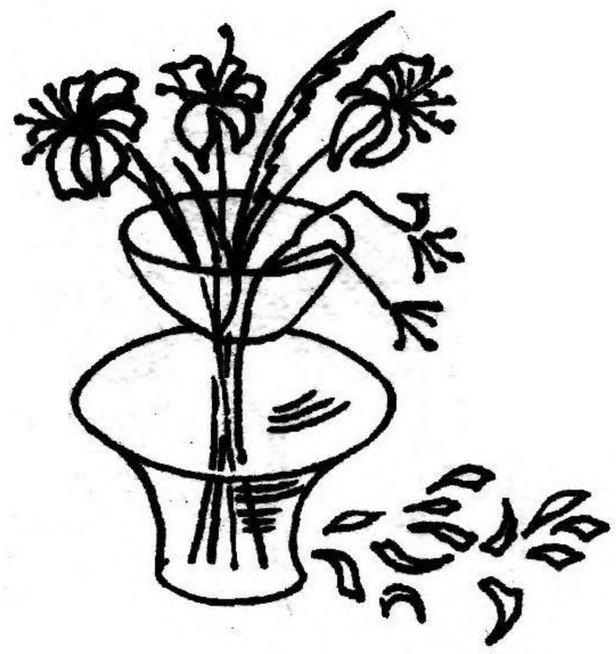

5 - 2 = ☐

10 —(−1)→ ○ —(−2)→ ○ —(+1)→ ○ —(−2)→ ○ —(−1)→ ○ —(−1)→ 4

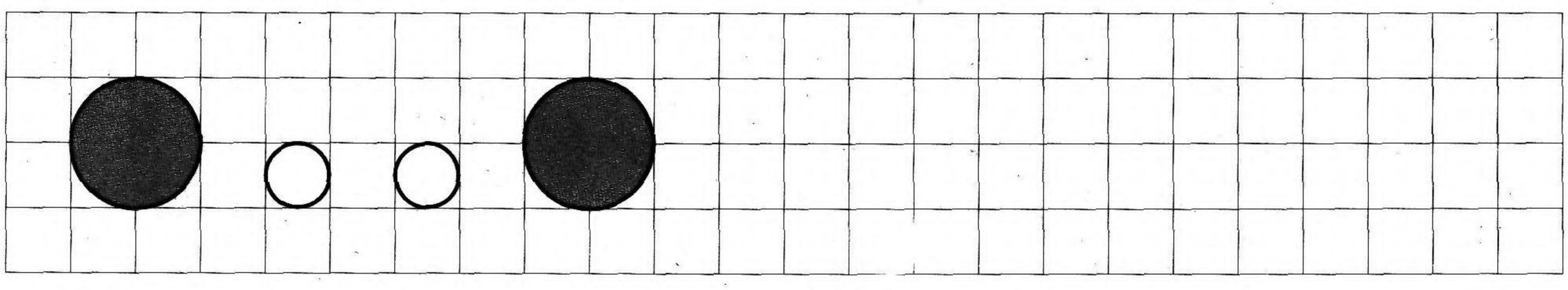

Рассмотри картинки. Реши примеры на вычитание и впиши полученные ответы в пустые клетки.

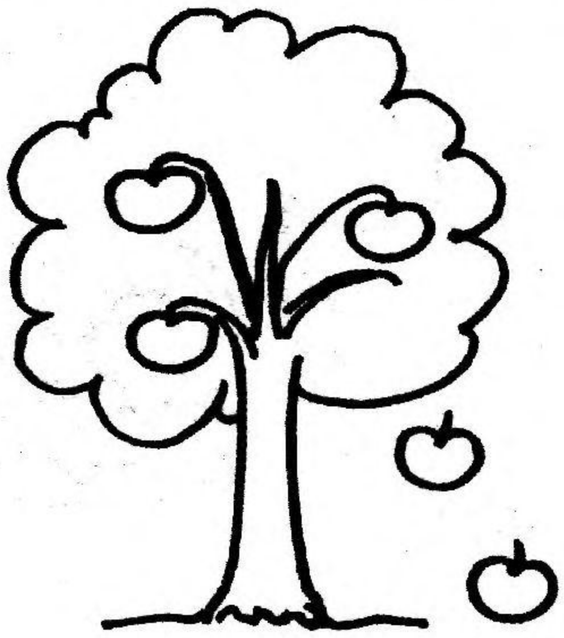

5 - 2 = ☐

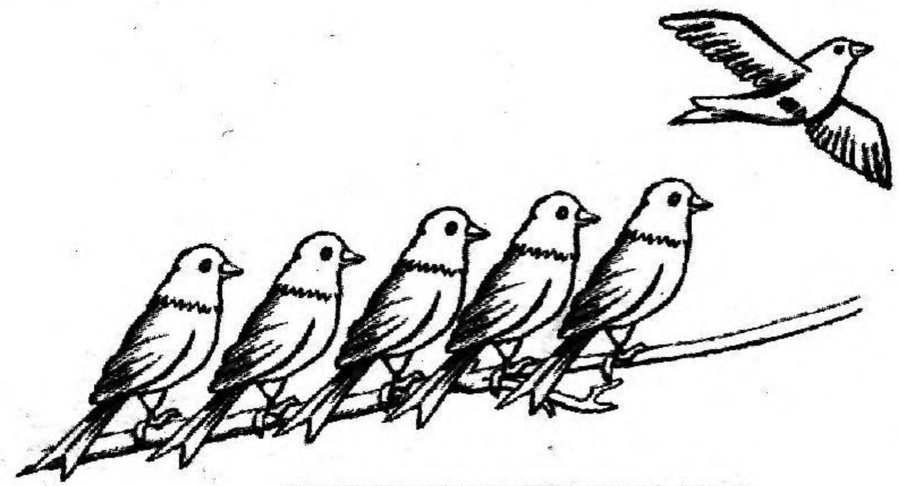

6 - 1 = ☐

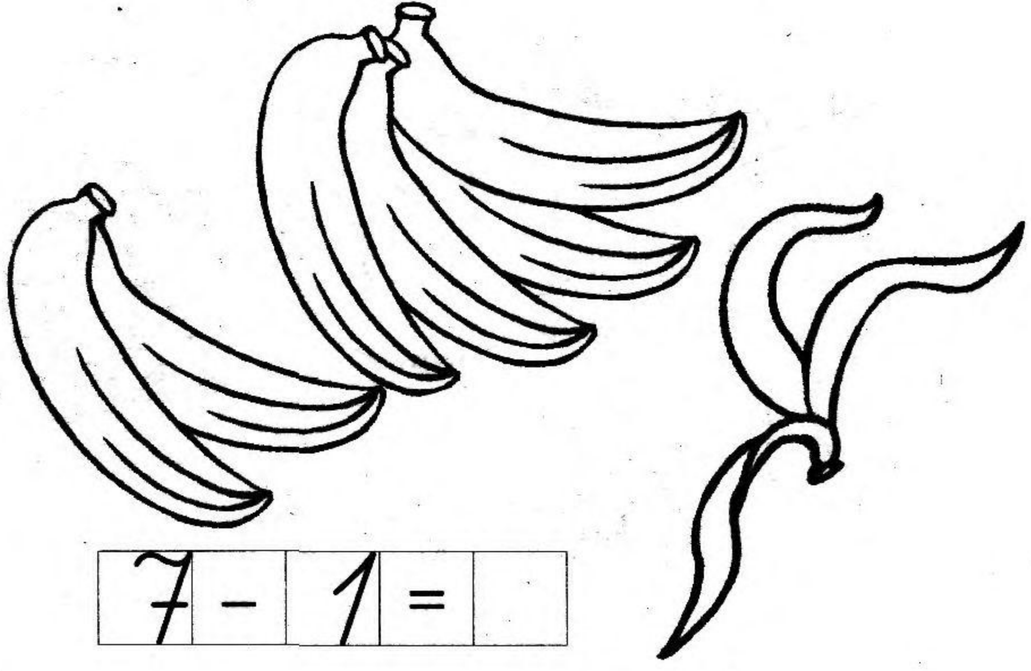

7 - 1 = ☐

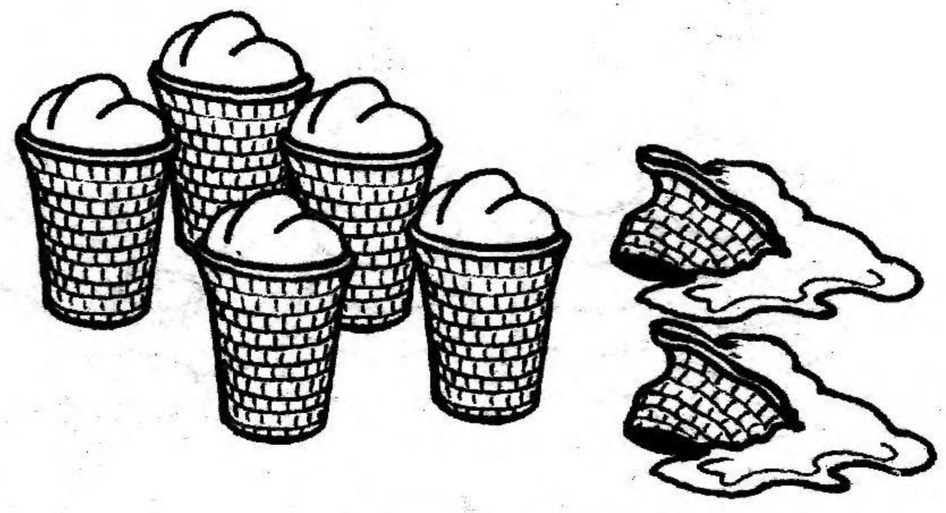

7 - 2 = ☐

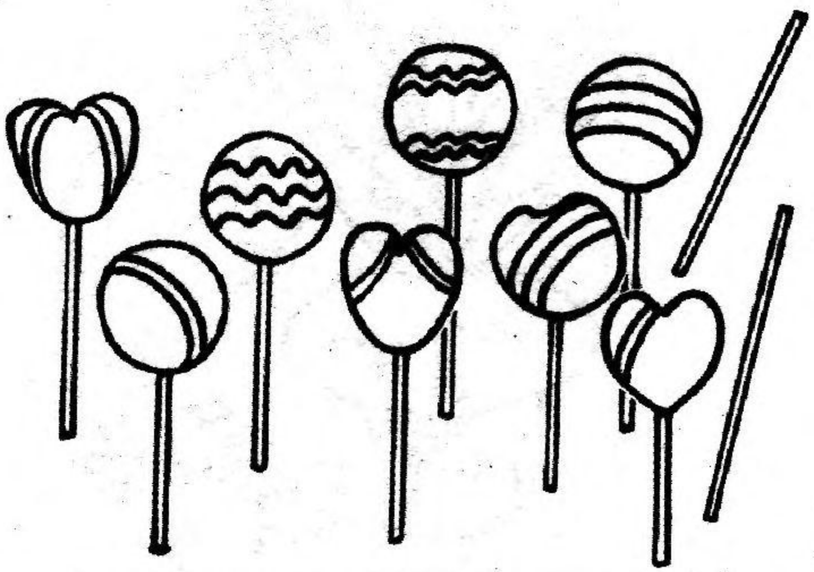

10 - 2 = ☐

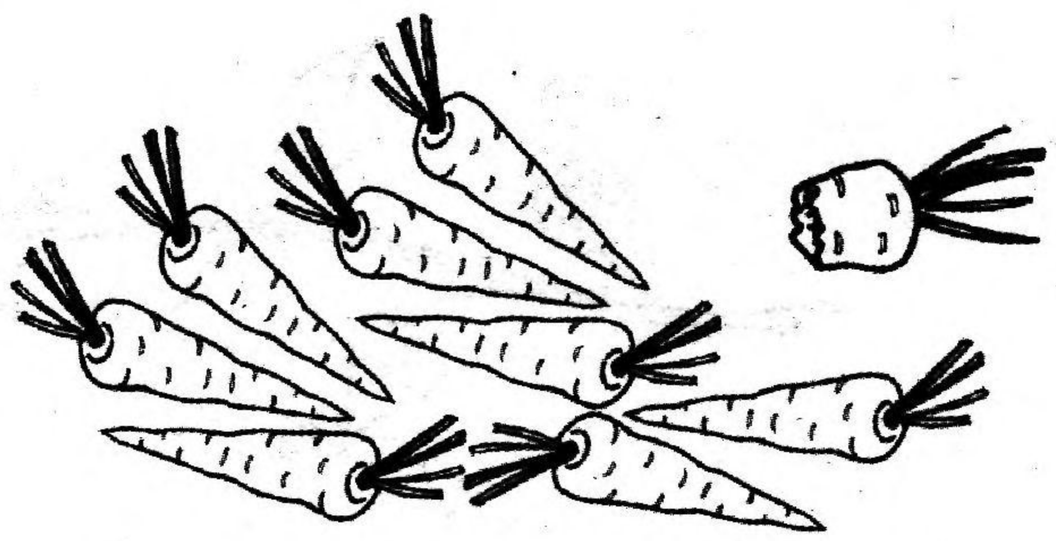

9 - 1 = ☐

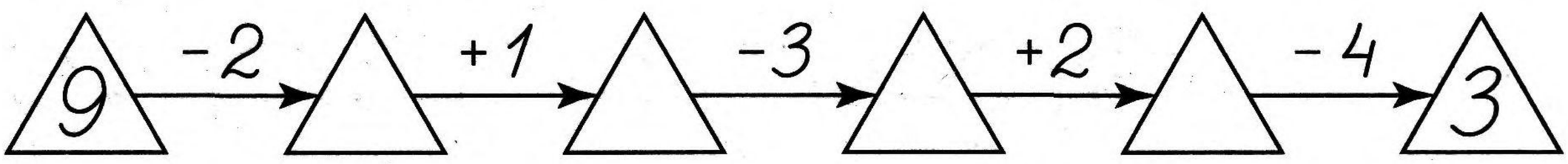

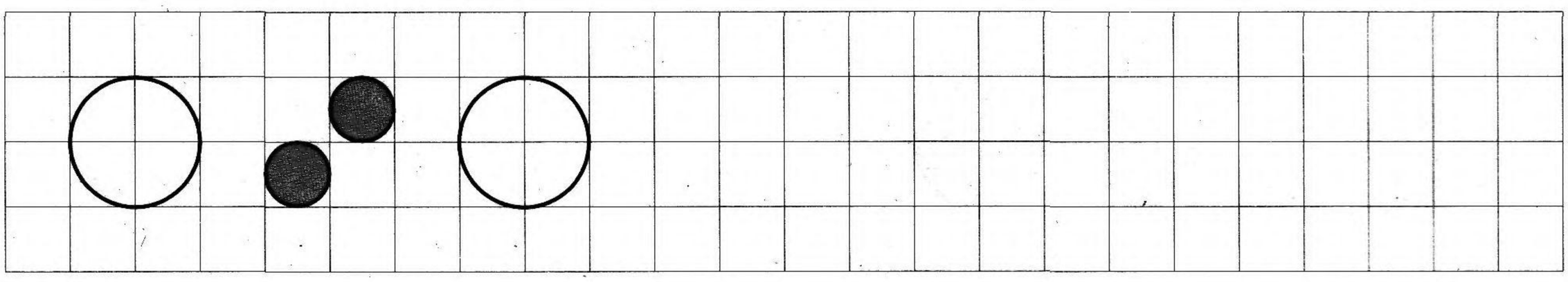

Рассмотри картинки. Реши примеры на вычитание и впиши нужные цифры в пустые клетки.

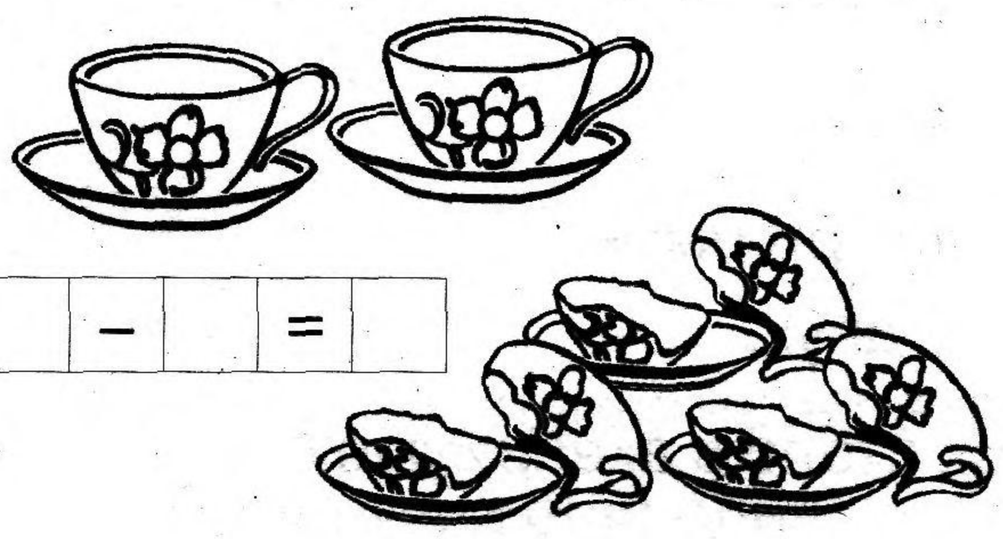

	–		=	

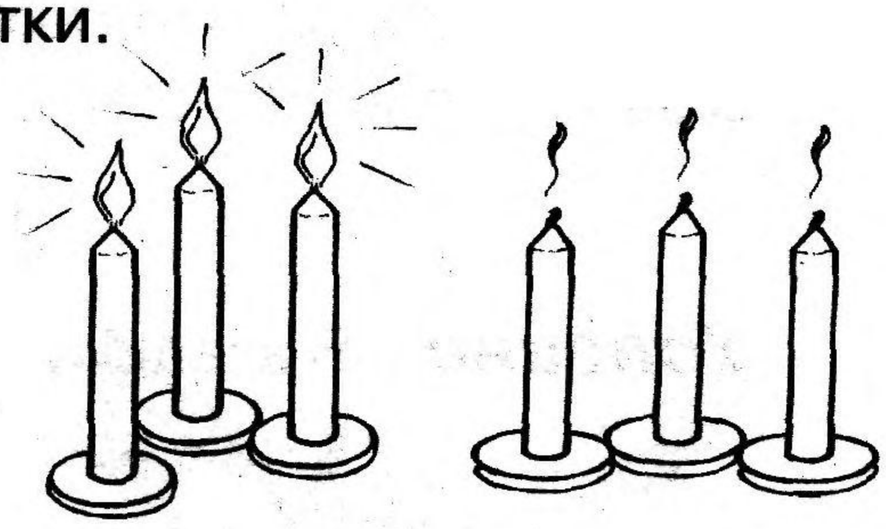

	–		=	

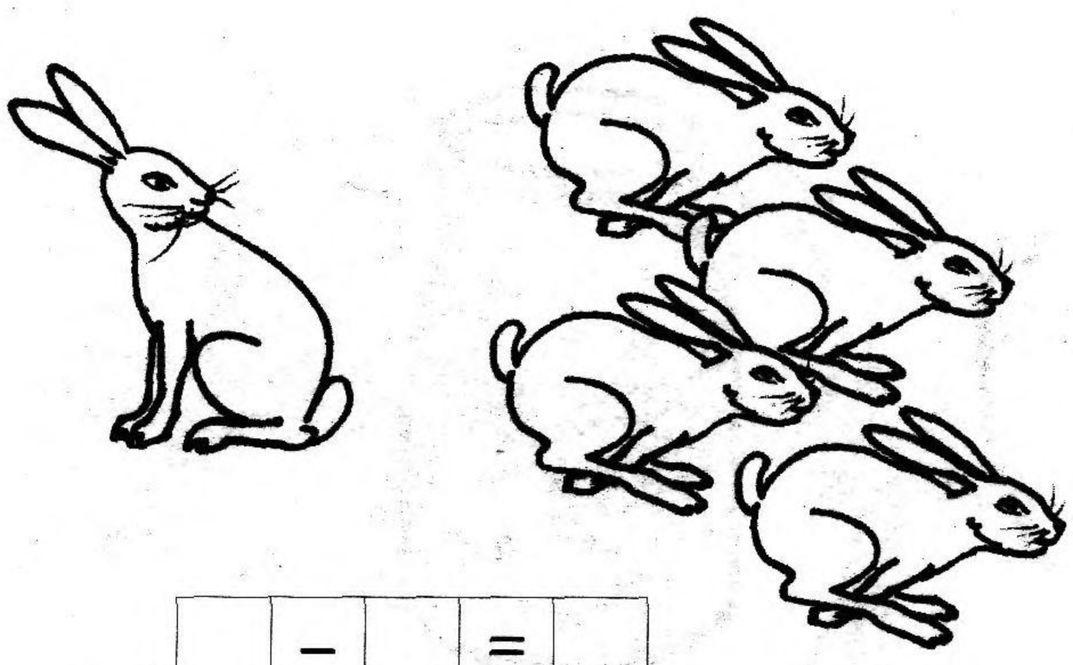

	–		=	

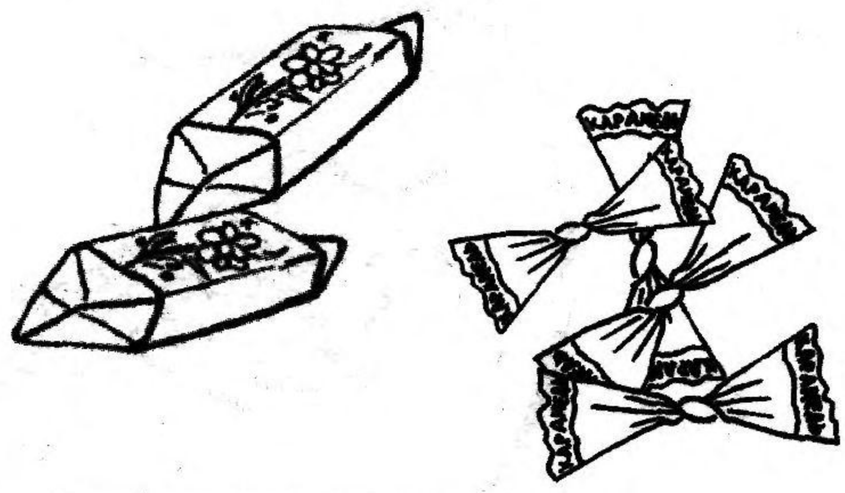

	–		=	

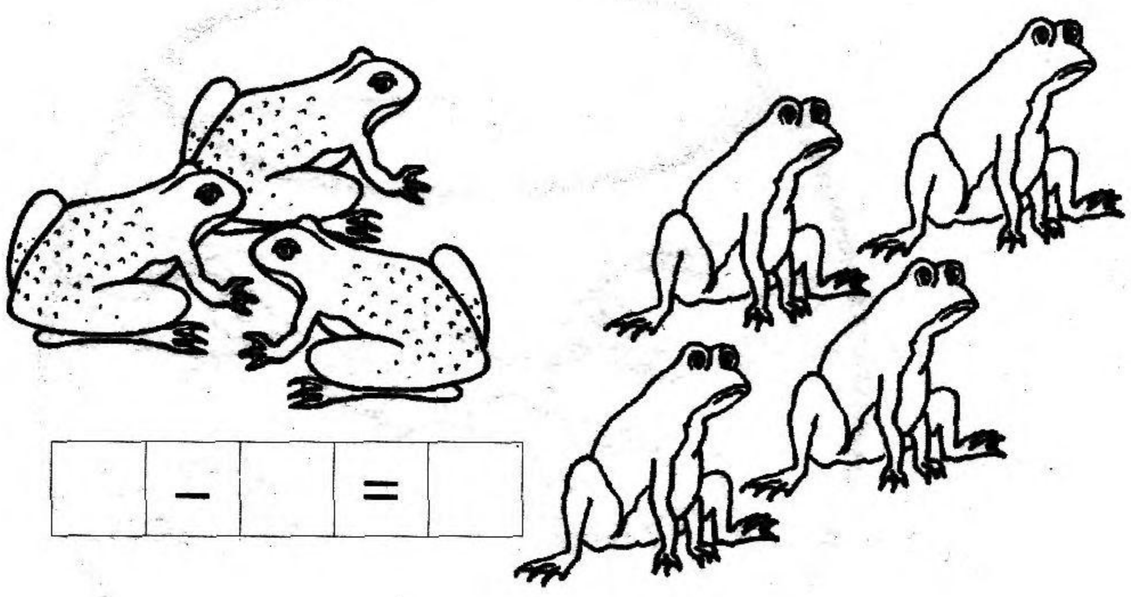

	–		=	

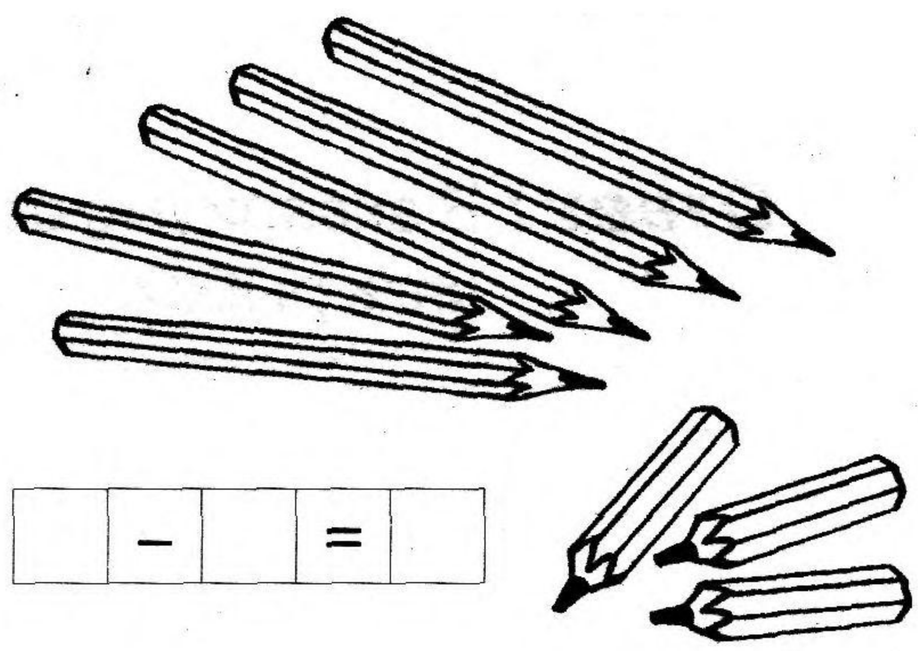

	–		=	

10 –

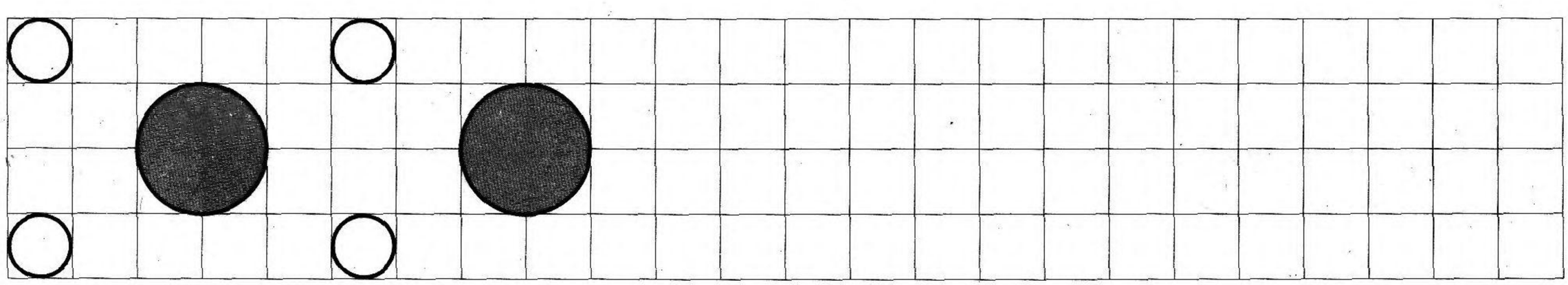

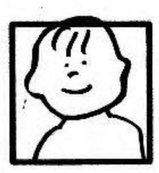

2 → ☐ +2 → ☐ –4 → ☐ +2 → ☐ –4 → 4

Ты уже научился складывать и вычитать.
А знаешь ли ты, что такое задача, и как ее решать?
В задаче всегда есть условие, вопрос, решение и ответ.

Задача

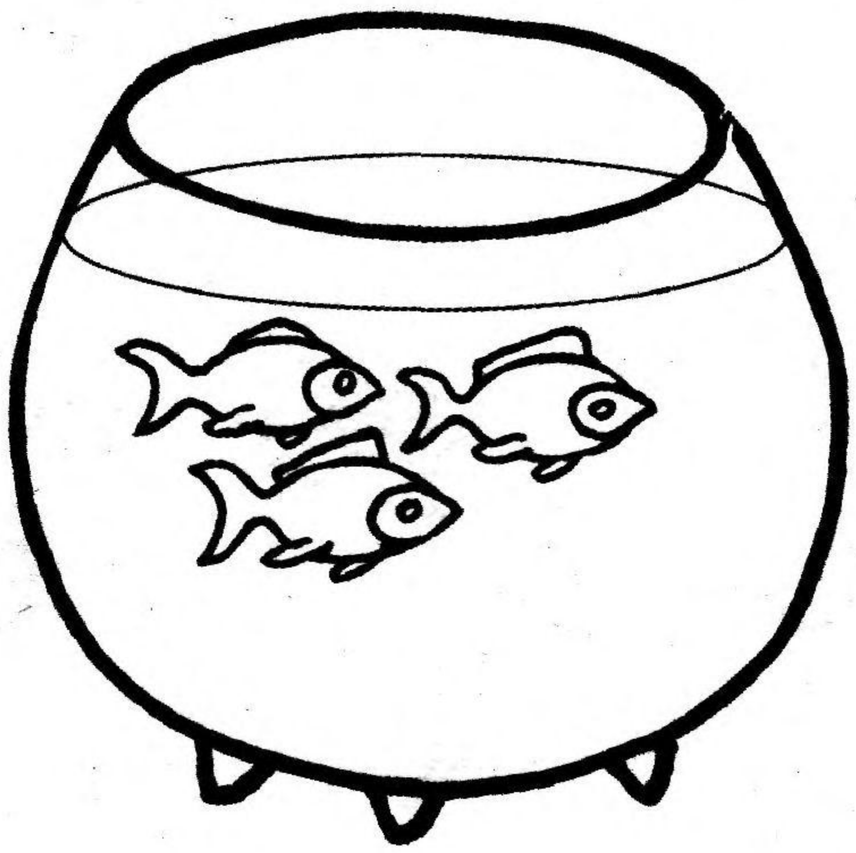

Условие : В аквариуме плавали три рыбки.

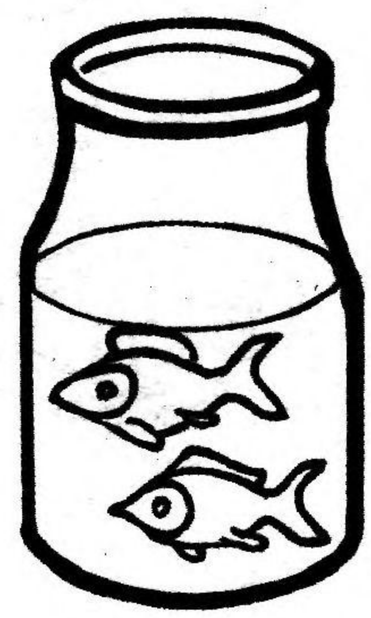

К ним поселили еще двух.

Вопрос : Сколько всего рыбок стало в аквариуме?

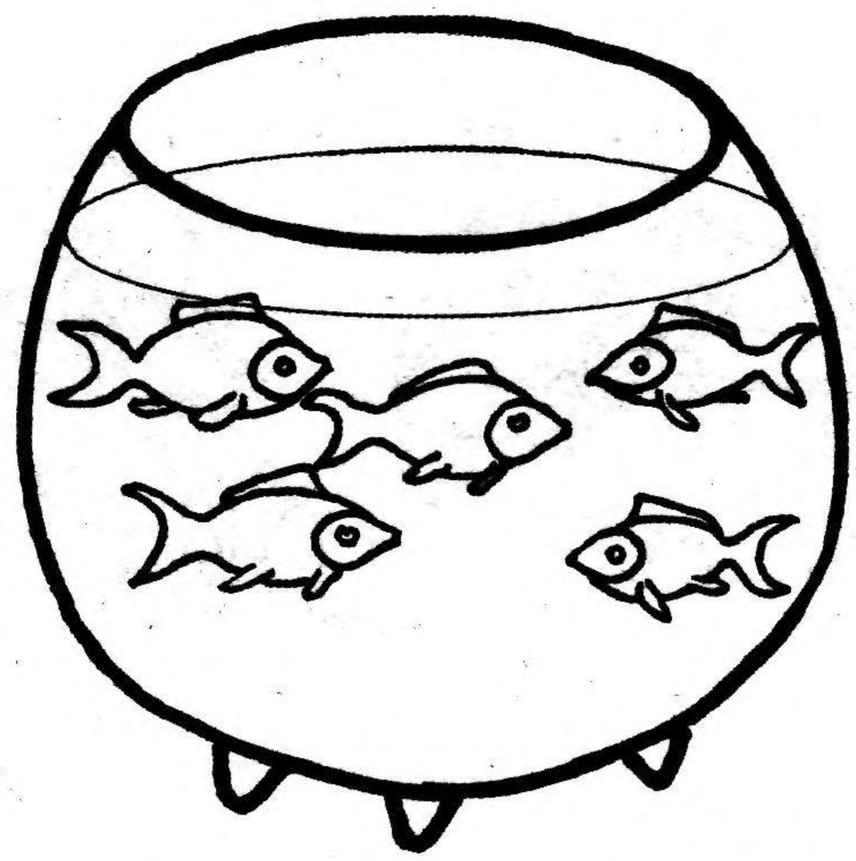

Решение :

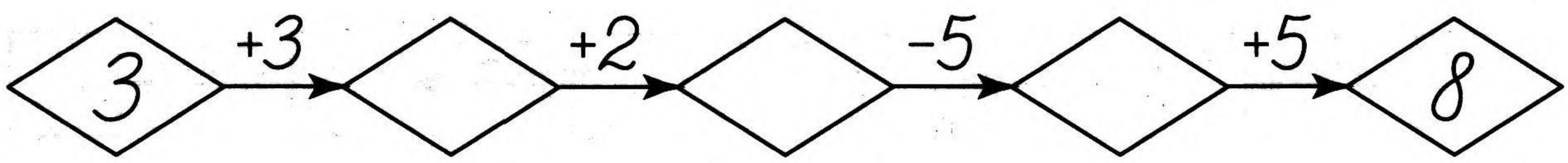

3	+	2	=	5

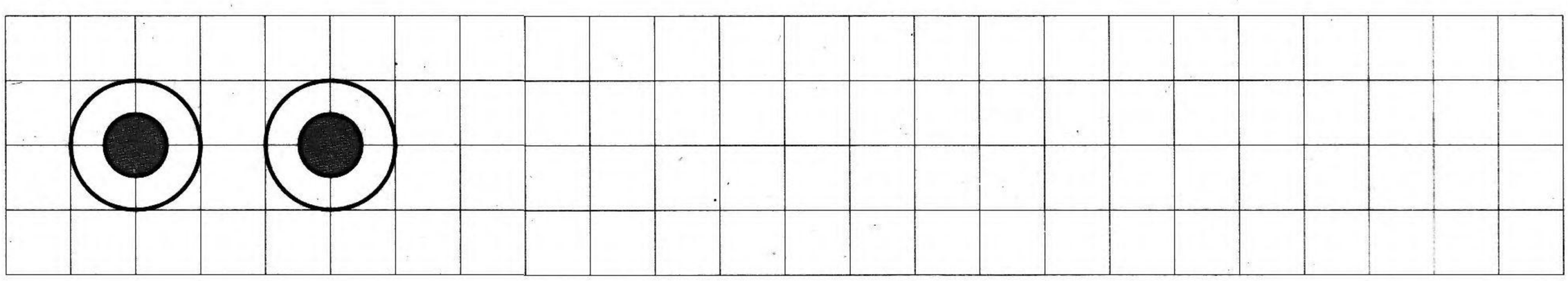

Ответ : В аквариуме стало пять рыбок.

А теперь попробуй сам найти в задаче **условие, вопрос, решение и ответ.**

Задача

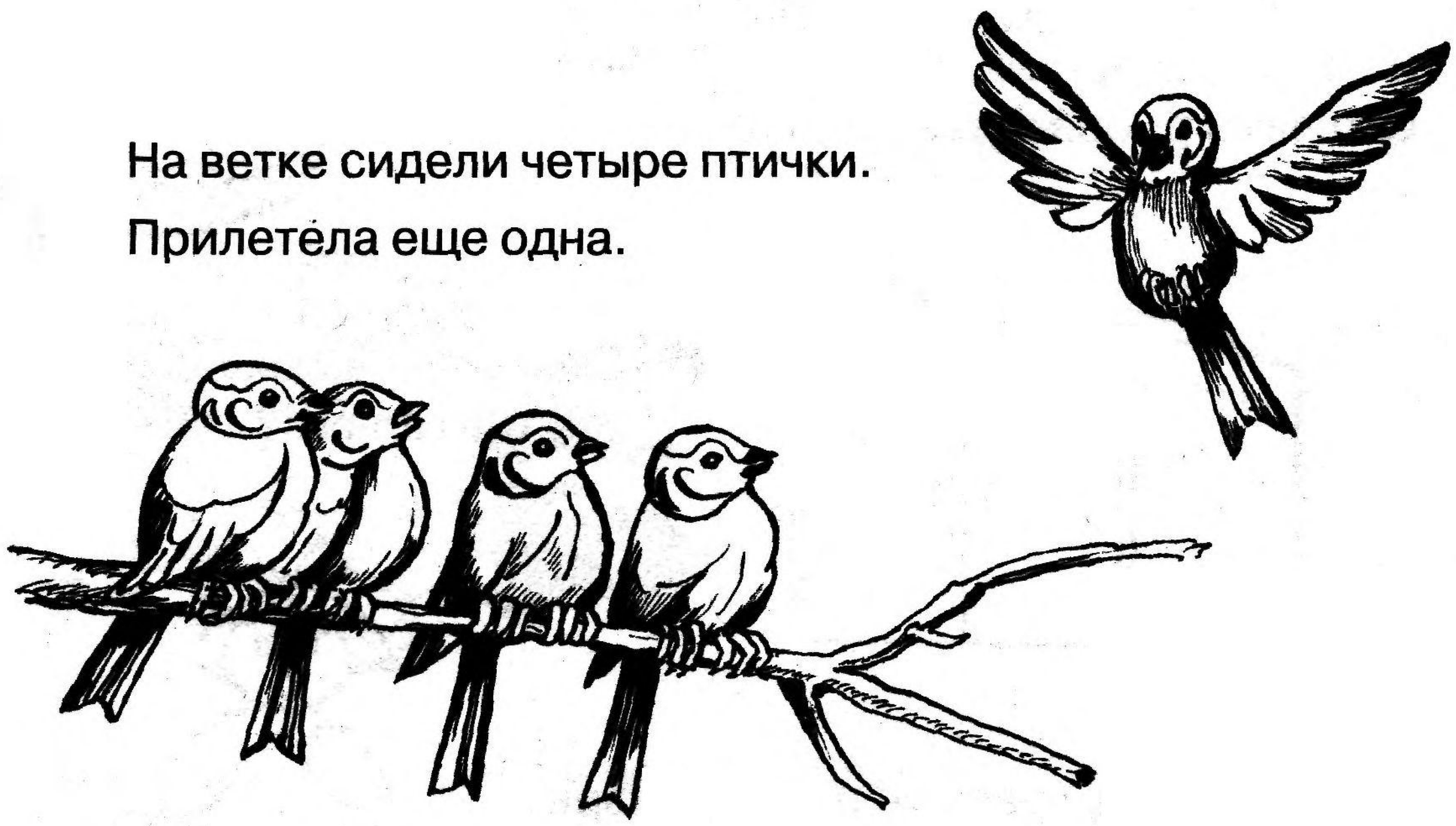

На ветке сидели четыре птички.

Прилетела еще одна.

Сколько стало птичек ?

4	+	1	=	5

Стало пять птичек.

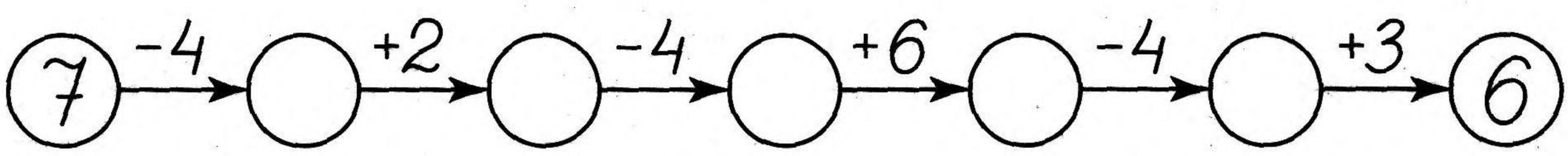

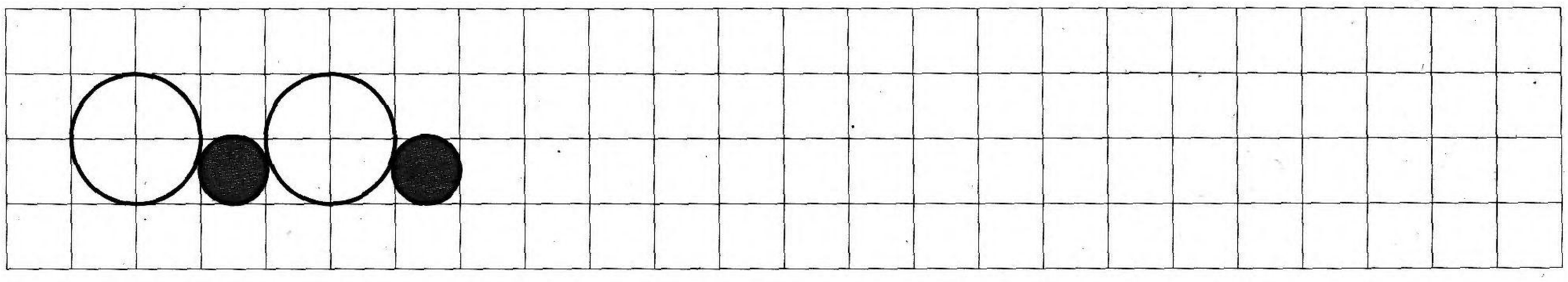

Как ты думаешь, можно ли решить эти задачи?
Объясни, почему нельзя.
Чего не хватает в каждой из задач?

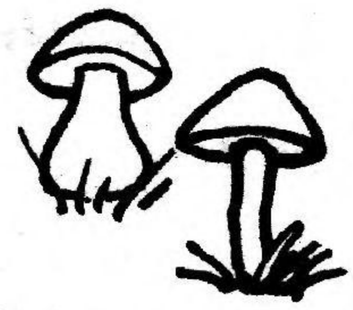

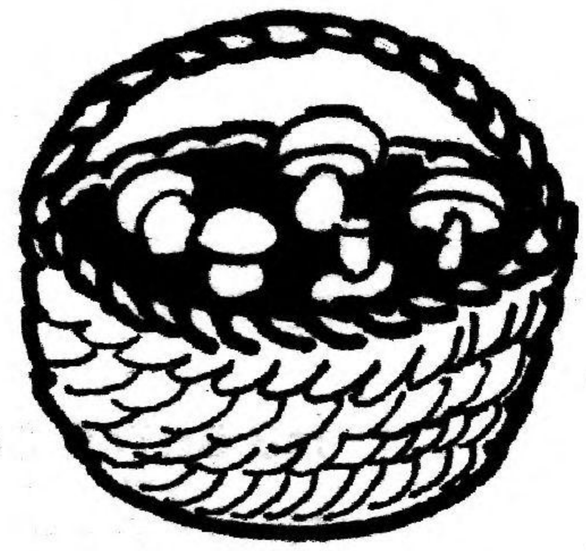

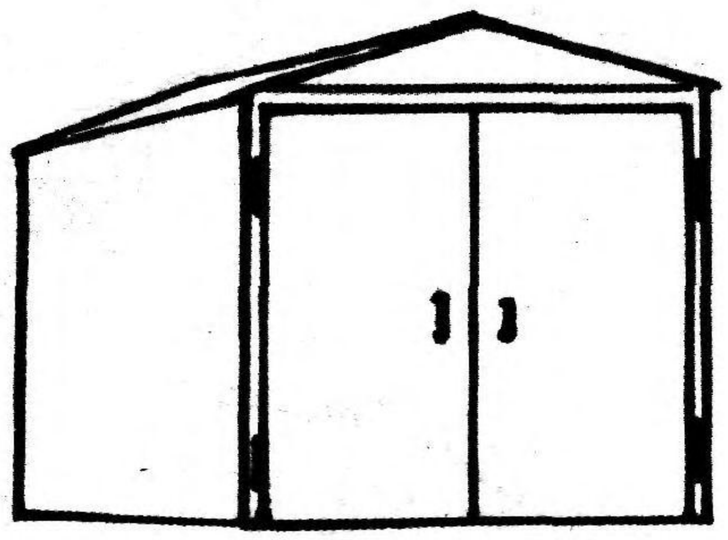

Ваня нашел два красных гриба и несколько белых.
Сколько грибов нашел Ваня?

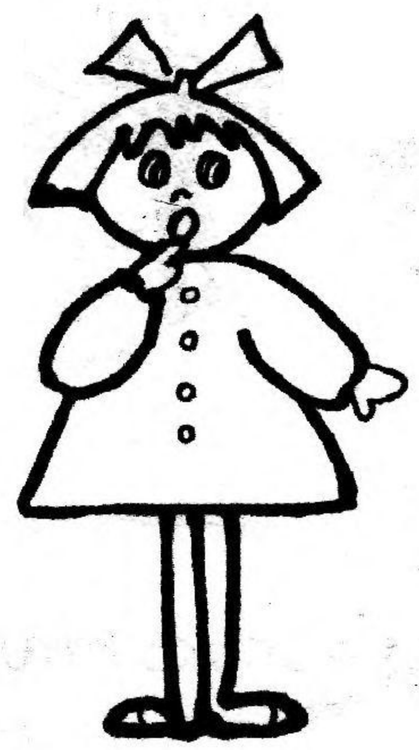

Сколько всего машин стоит в гараже?

У Наташи есть красные и синие шары.
Сколько всего шаров у Наташи?

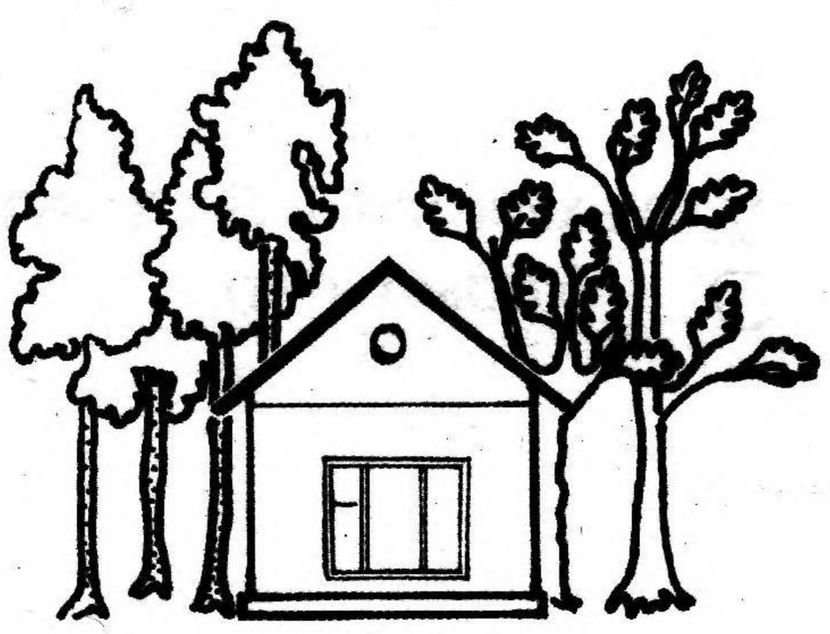

У дома росли четыре березы и два дуба.

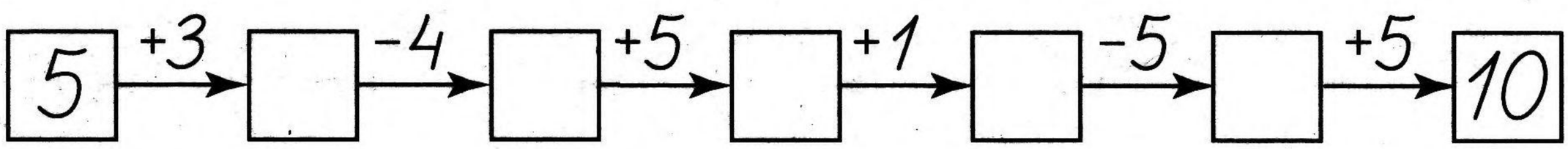

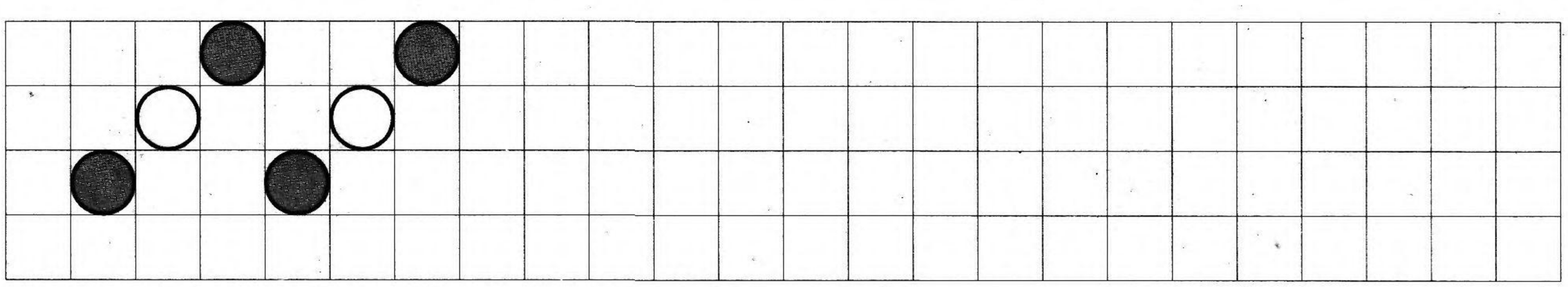

Реши задачи на сложение и запиши их решения.

На блюде лежали пять яблок и две груши. Сколько всего фруктов лежало на блюде?

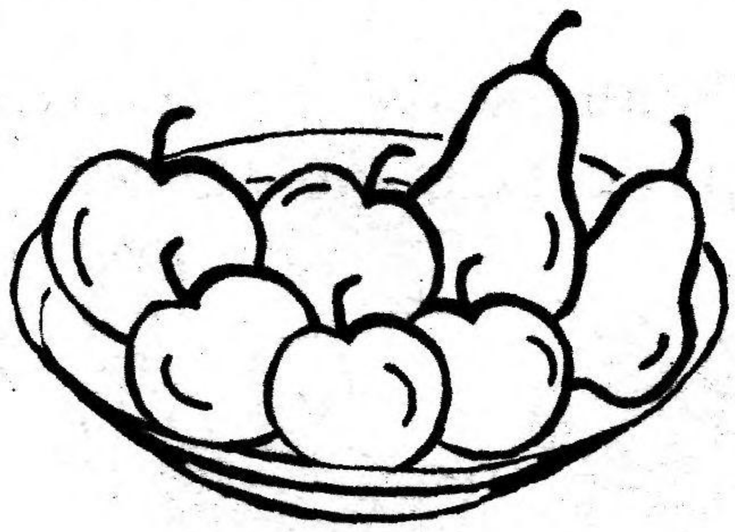

5	+	2	=	

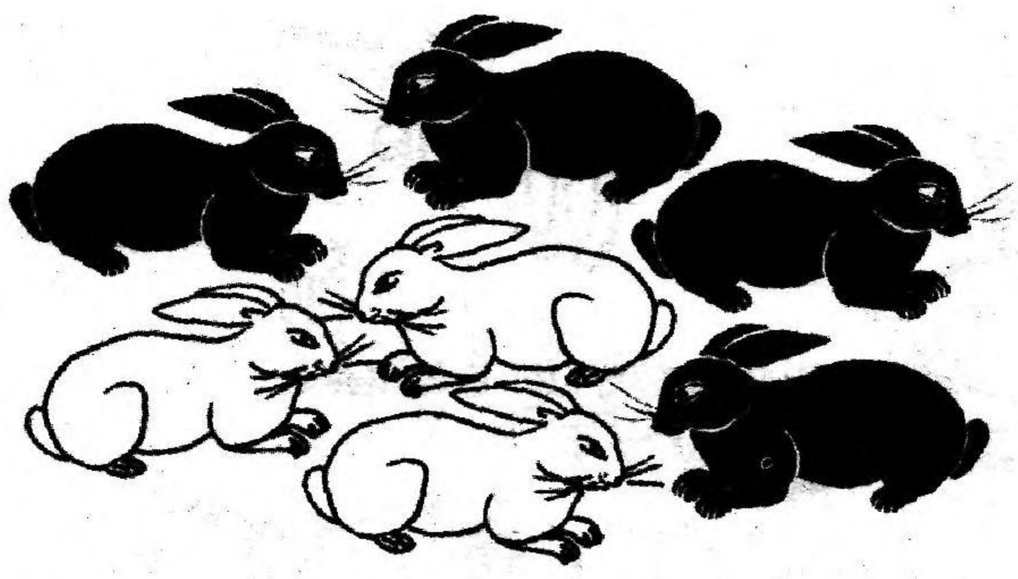

У Лены жили четыре черных кролика и три белых. Сколько кроликов жило у Лены?

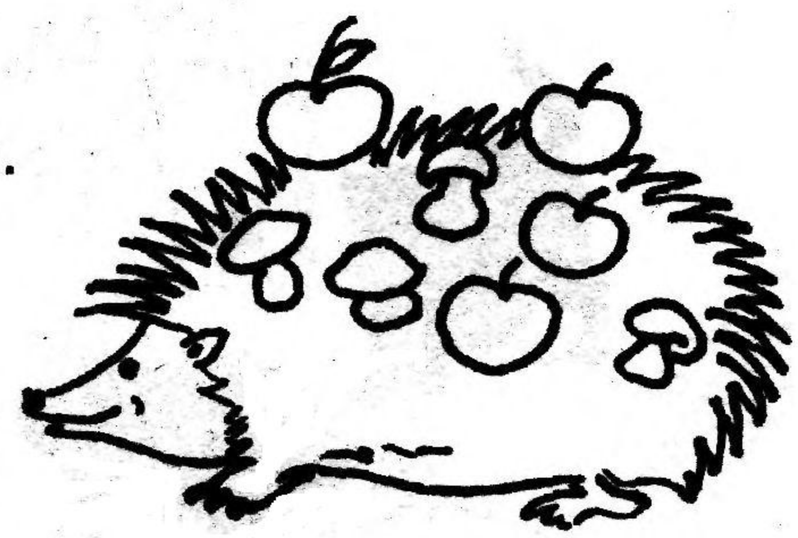

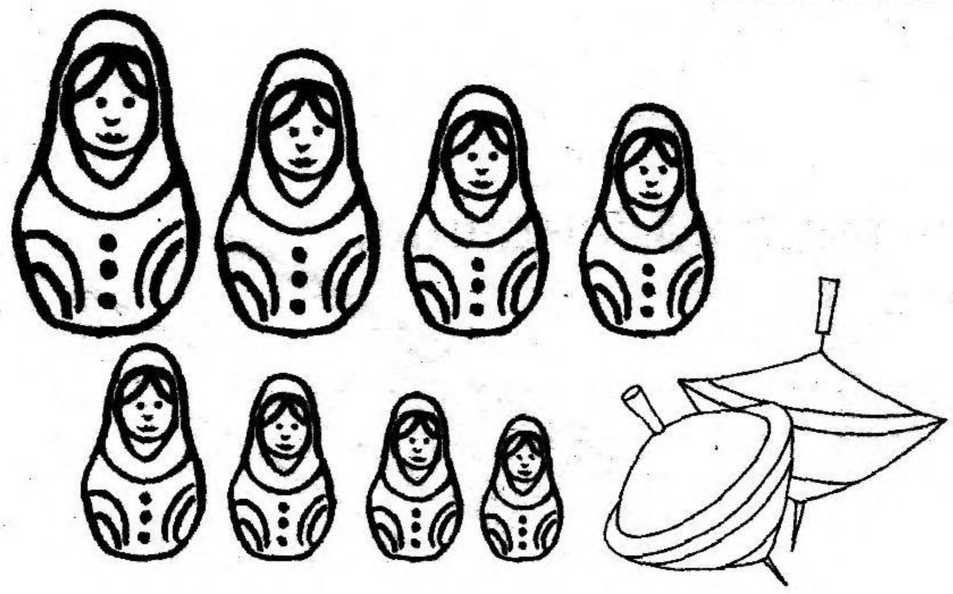

Ежик нес четыре гриба и четыре яблока. Сколько всего предметов нес на своих иголках ежик?

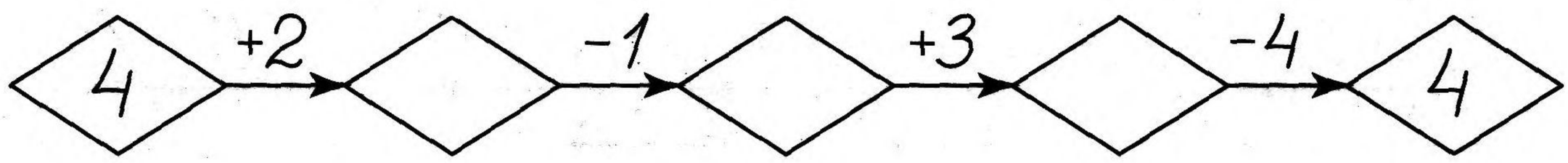

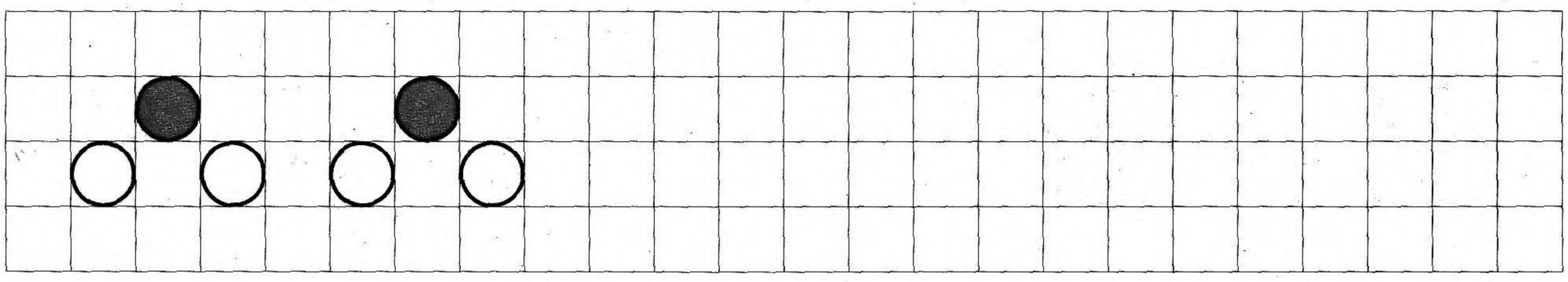

На полке стояли восемь матрешек и две юлы. Сколько всего игрушек стояло на полке?

Реши задачи на сложение и запиши их решения.

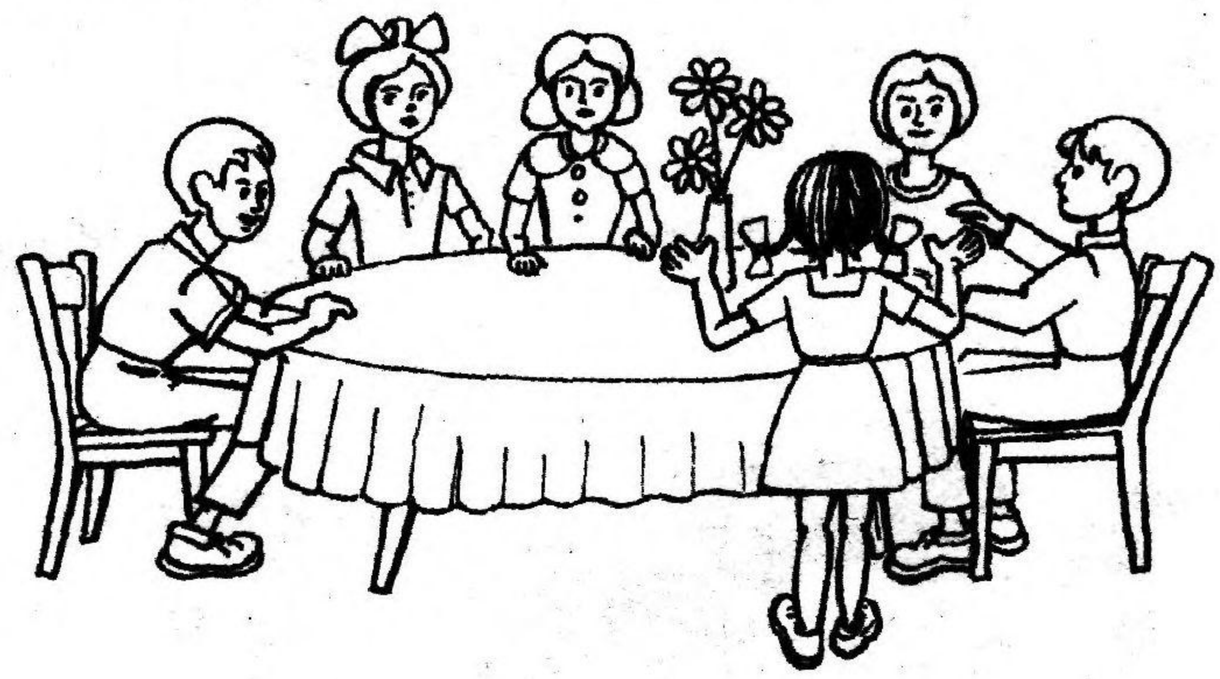

- В гости к Оле пришли три девочки и два мальчика. Сколько всего гостей было у Оли?

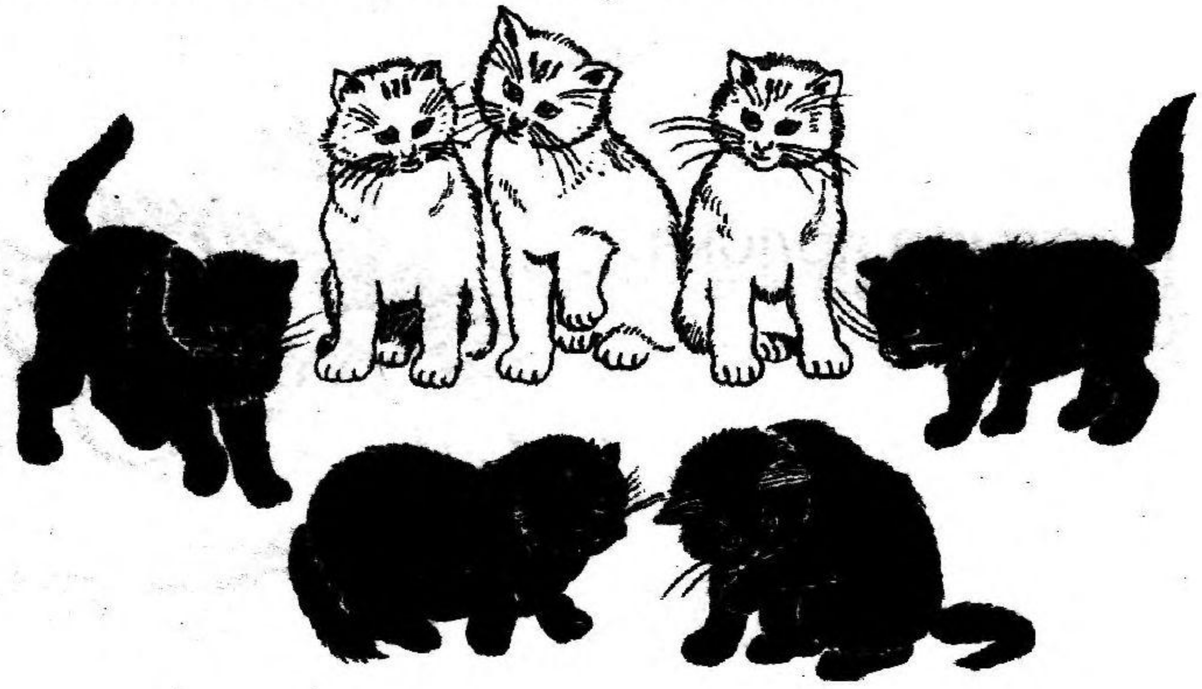

- У кошки родилось четыре черных котенка и три белых. Сколько всего котят у кошки?

- У Марины в пенале две ручки и четыре карандаша. Сколько всего предметов в пенале?

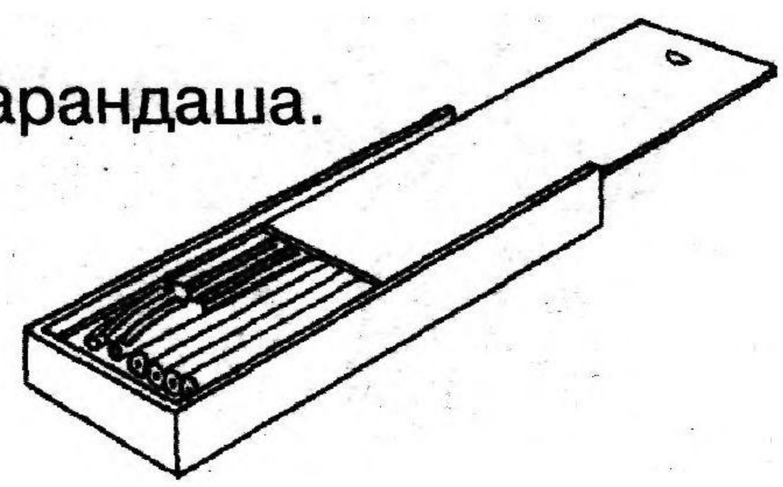

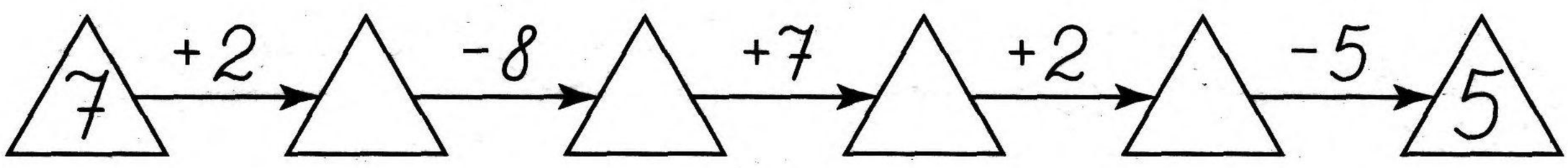

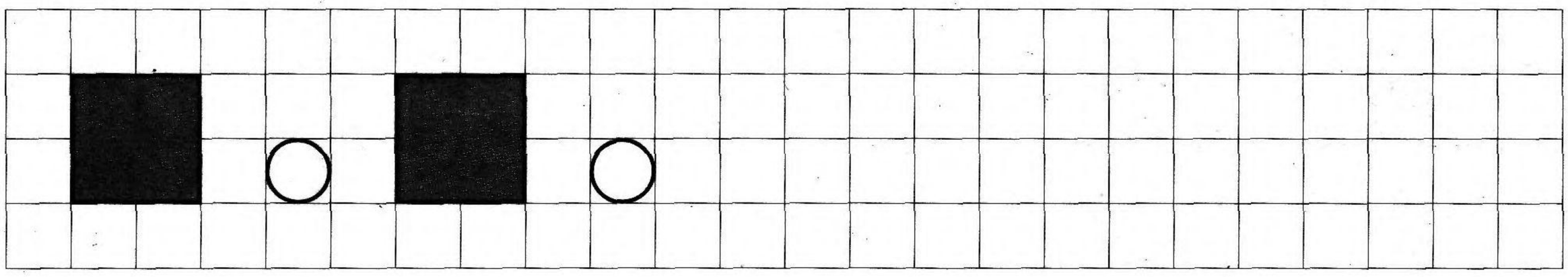

Придумай сам задачи на сложение по картинкам и запиши их решение.

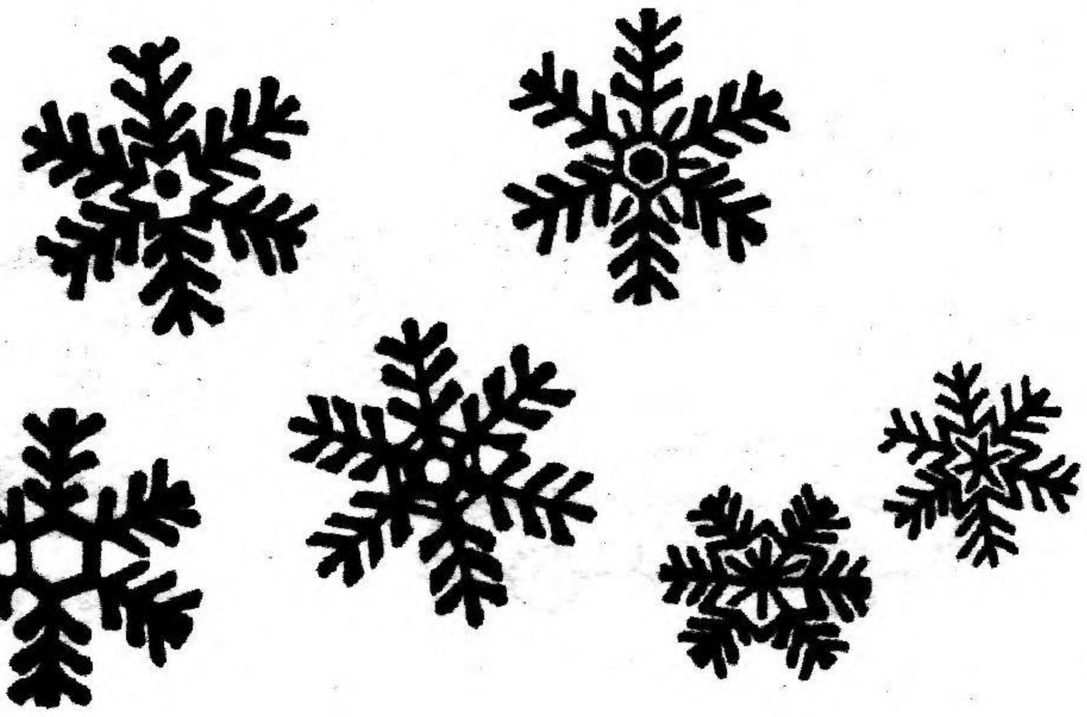

2	+	4	=	

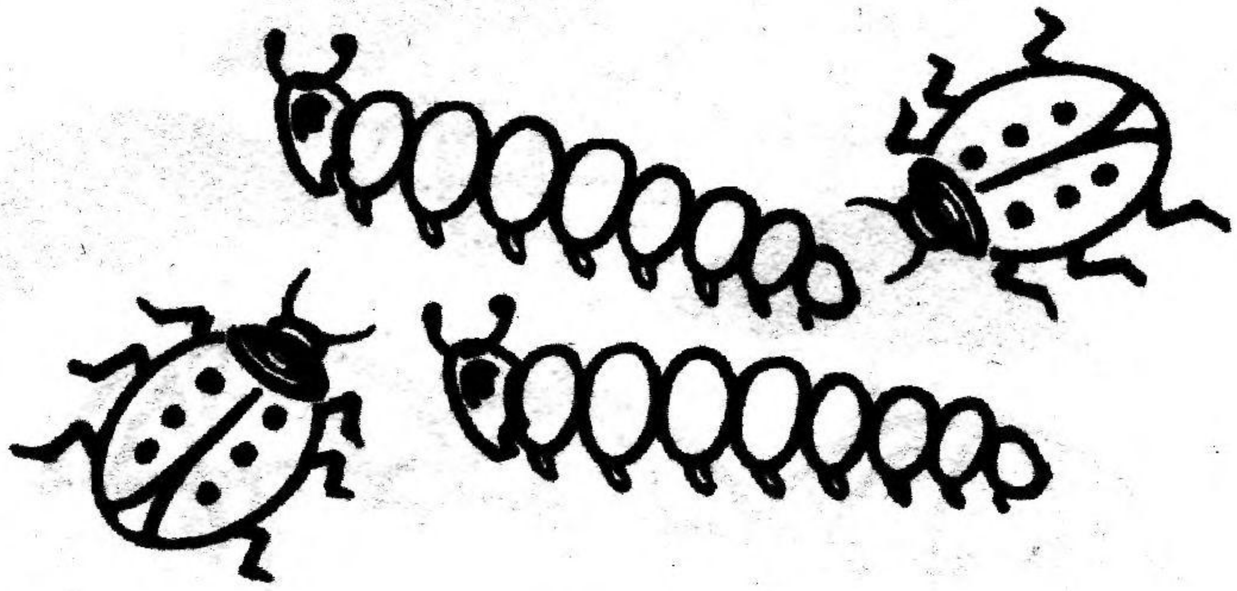

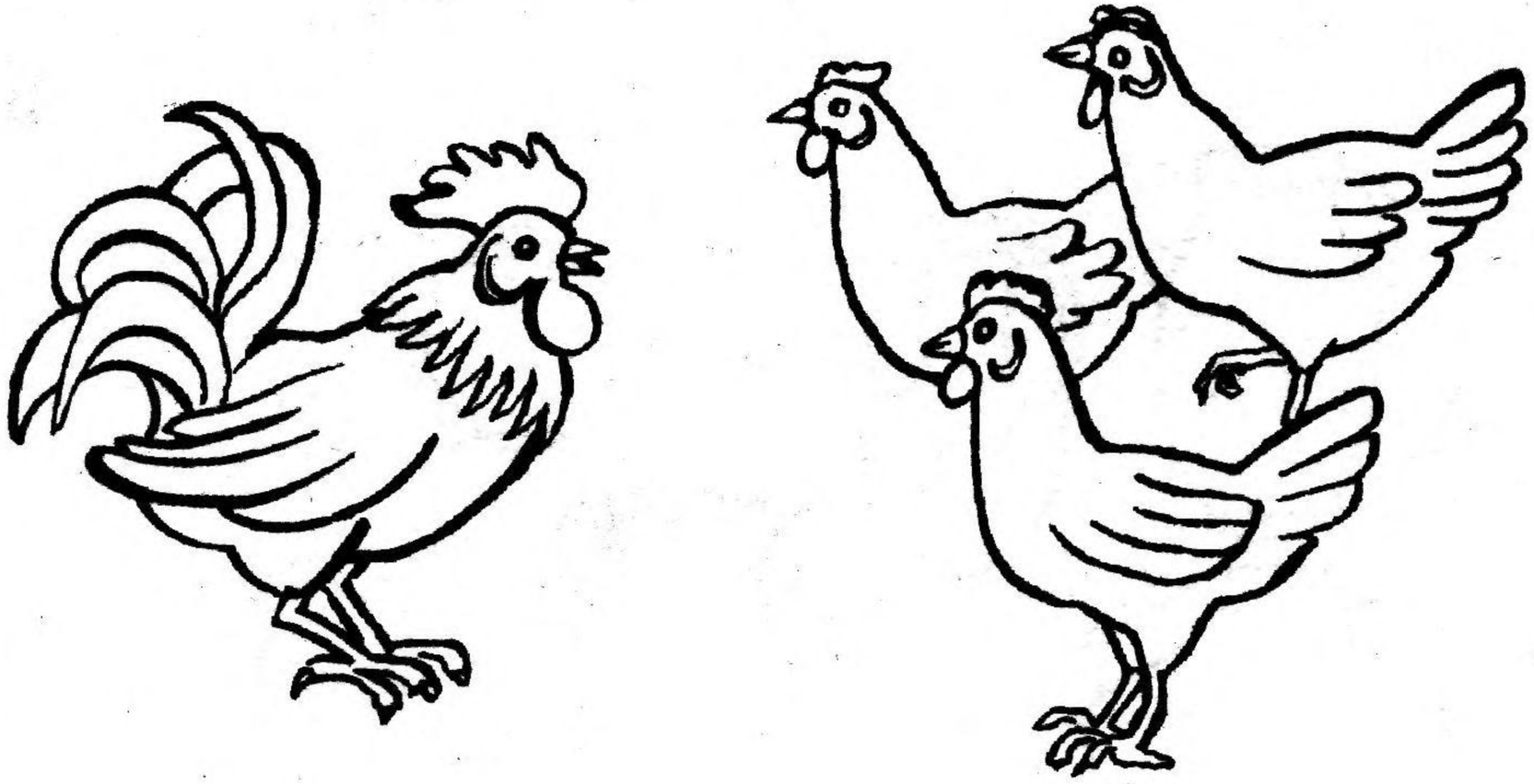

10 —(−5)→ ○ —(+4)→ ○ —(−8)→ ○ —(+6)→ ○ —(+3)→ 10

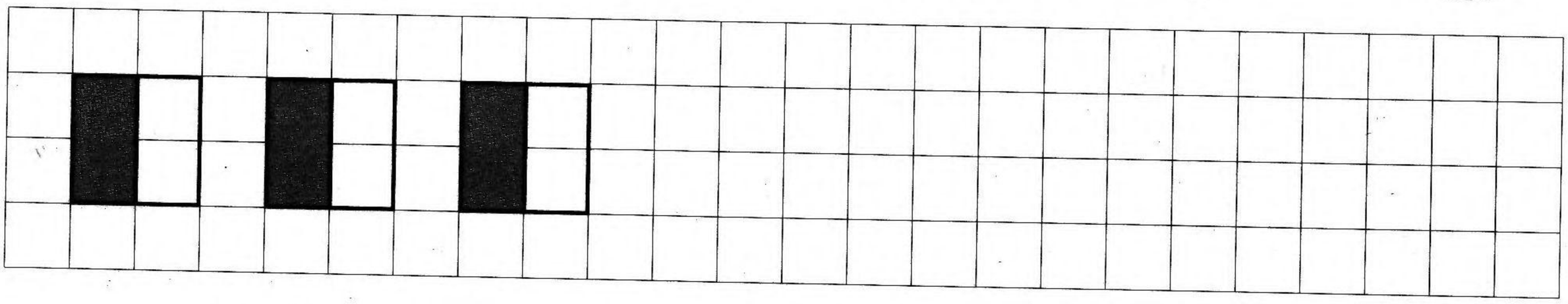

Придумай сам задачи на сложение по картинкам и запиши их решение.

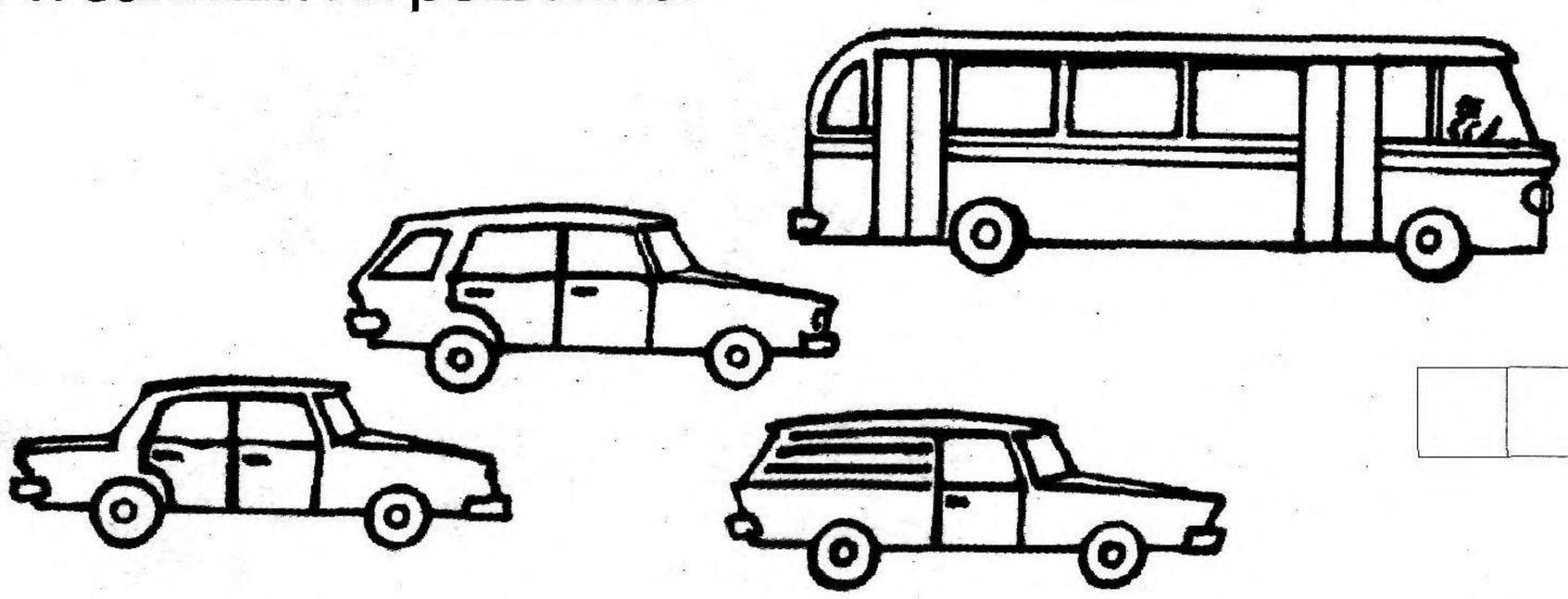

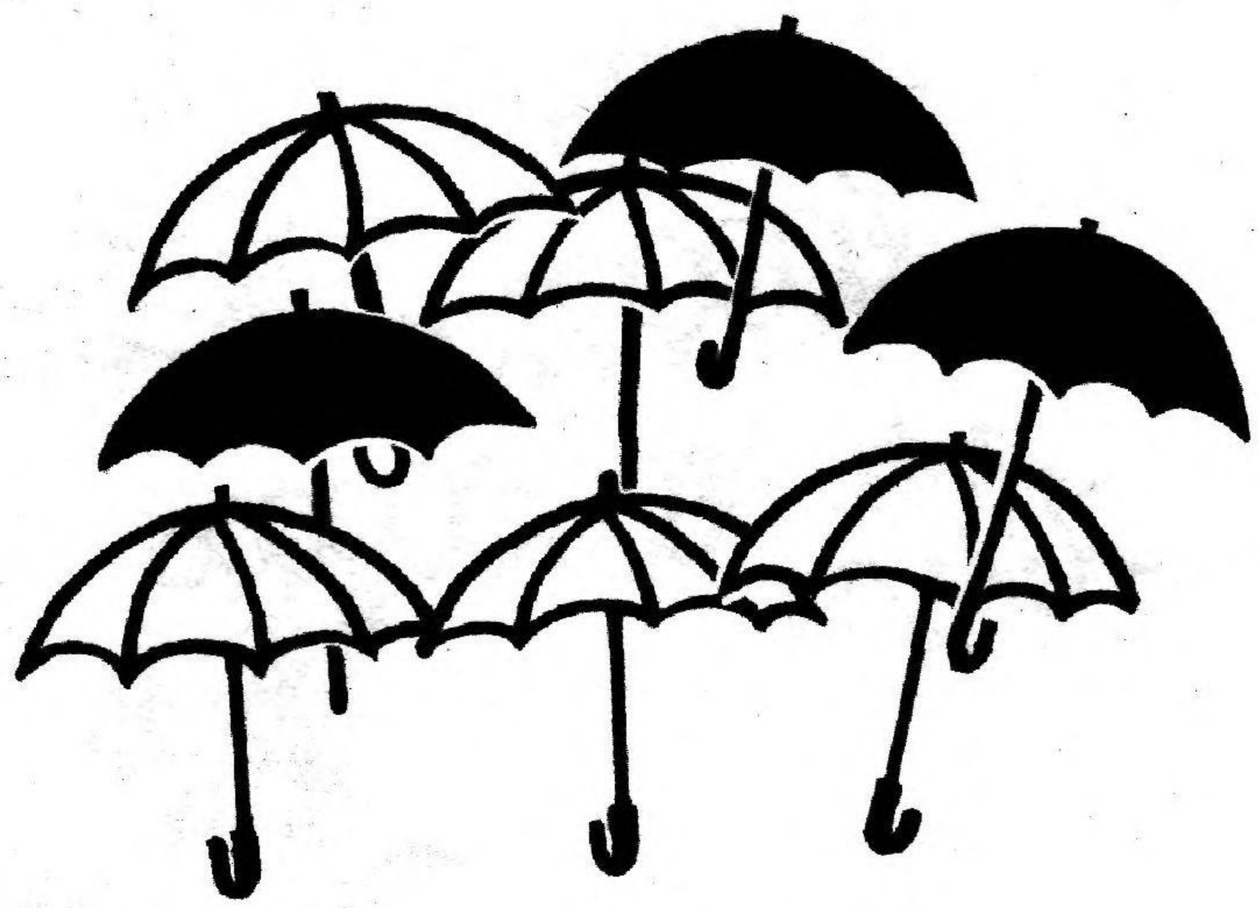

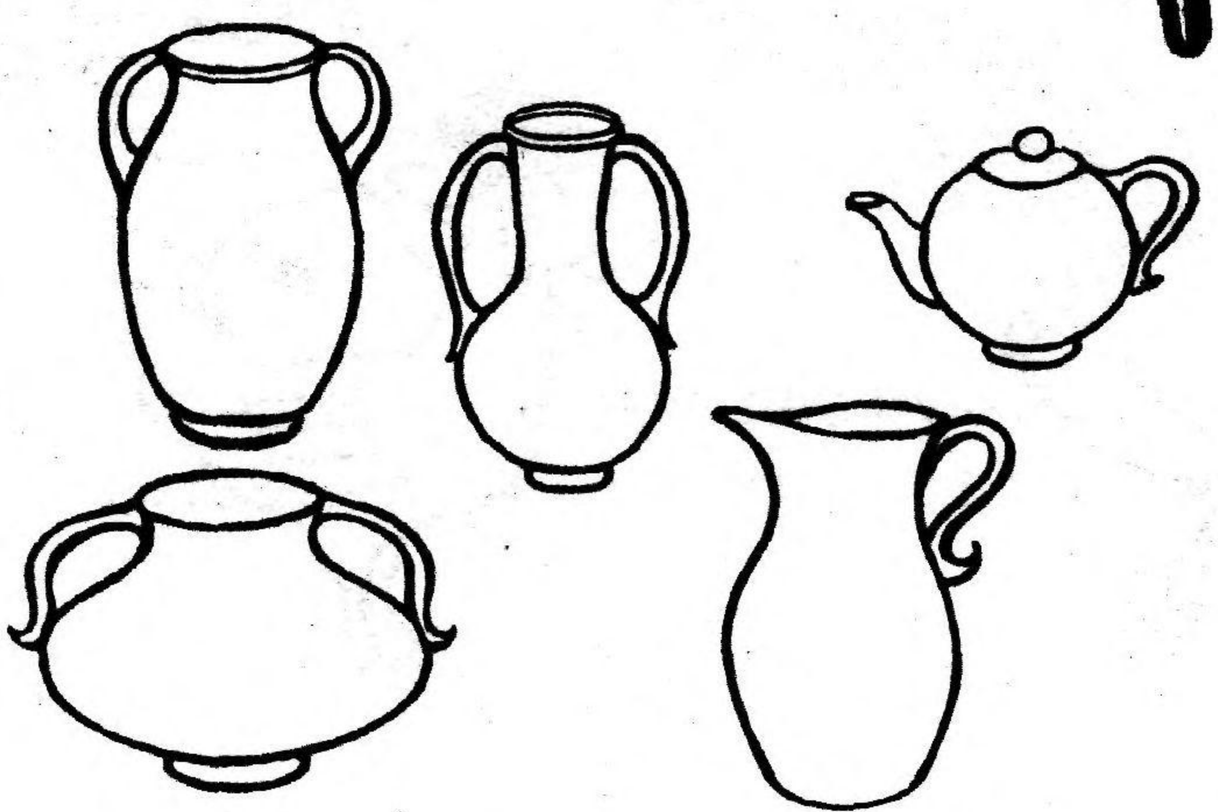

6 −6 → ☐ +5 → ☐ +2 → ☐ −2 → ☐ +4 → 9

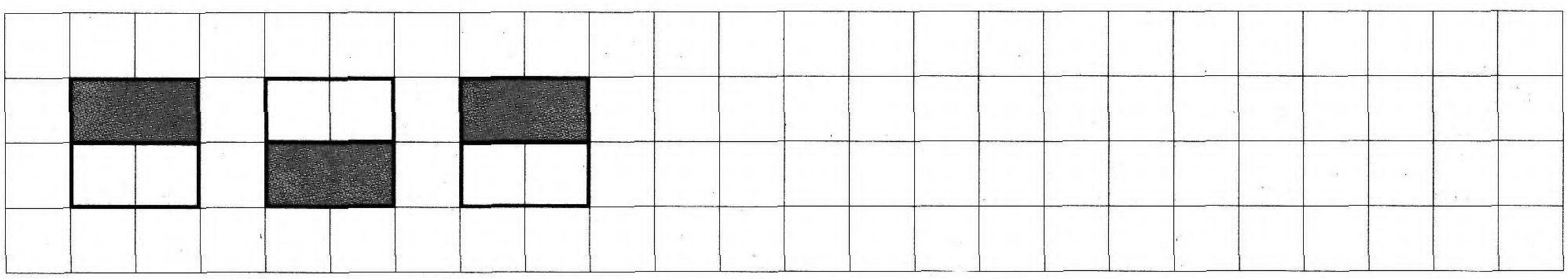

Реши задачи на вычитание
и запиши их решения.

На столе стояли шесть чашек.
Одна из них разбилась.
Сколько чашек осталось
стоять на столе?

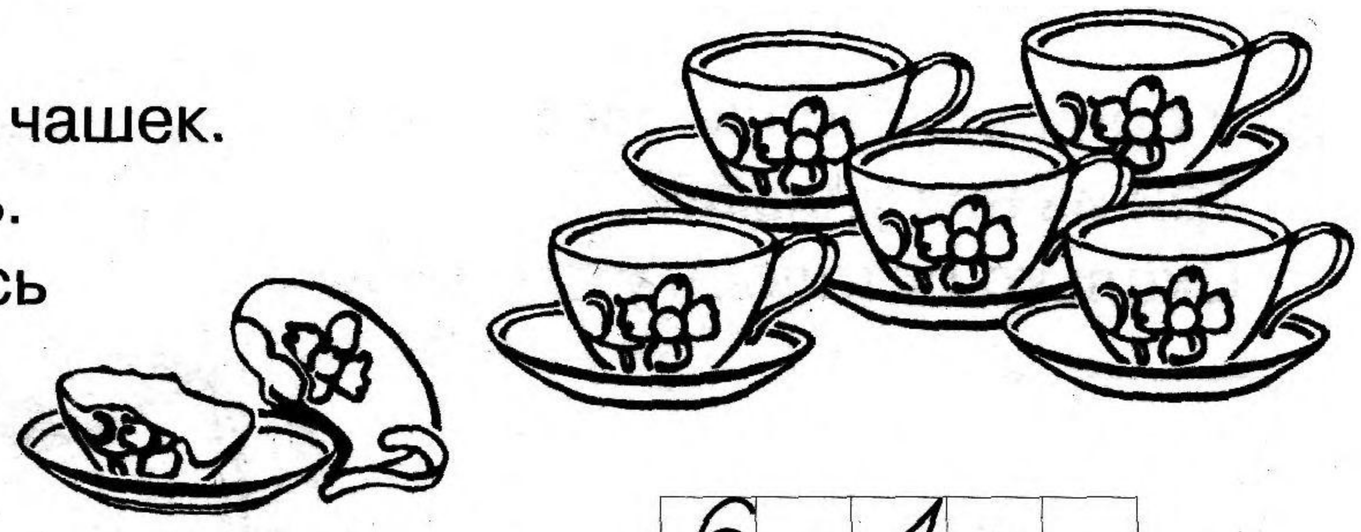

6	-	1	=	

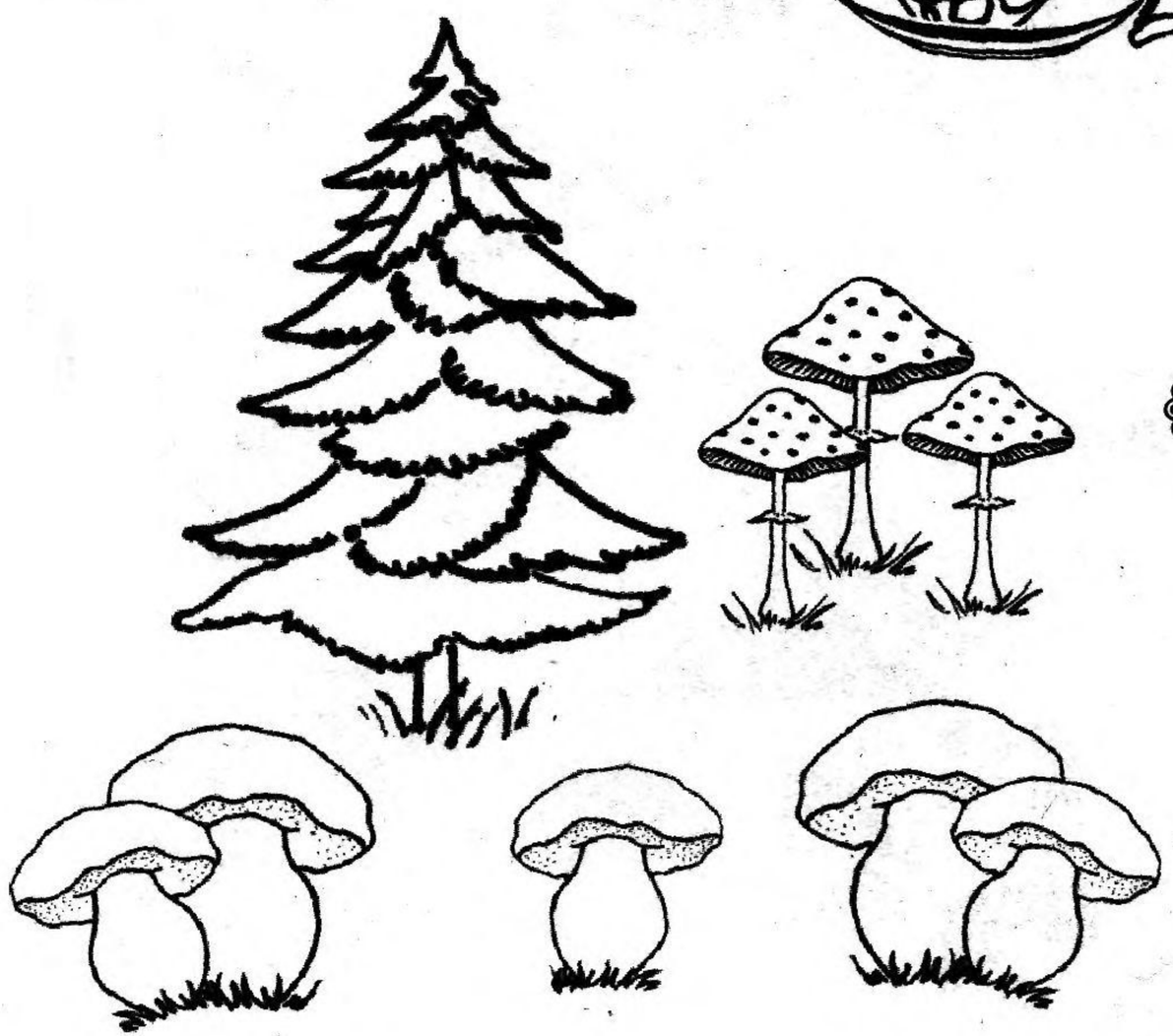

Около елки росло
восемь грибов.
Три из них несъедобных.
Сколько съедобных грибов
росло под елкой?

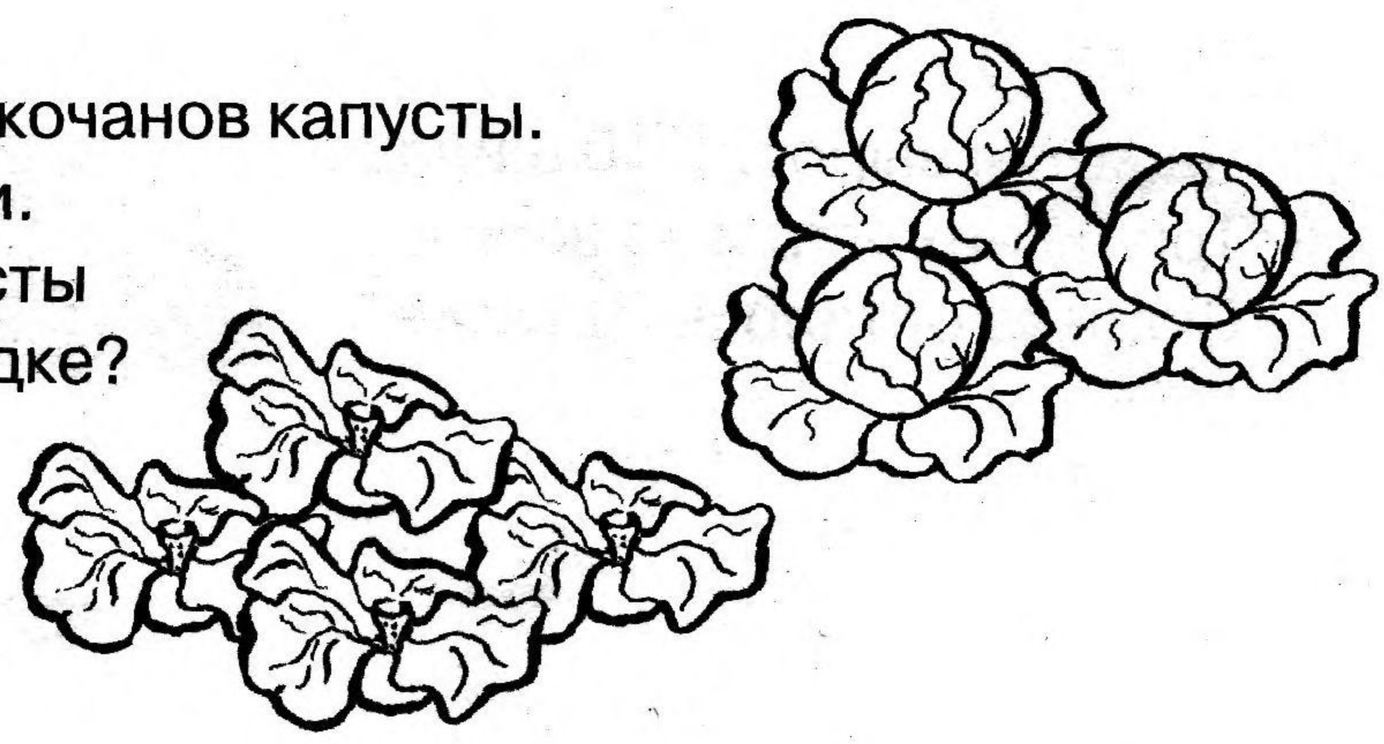

На грядке росли семь кочанов капусты.
Четыре из них сорвали.
Сколько кочанов капусты
осталось расти на грядке?

6 —

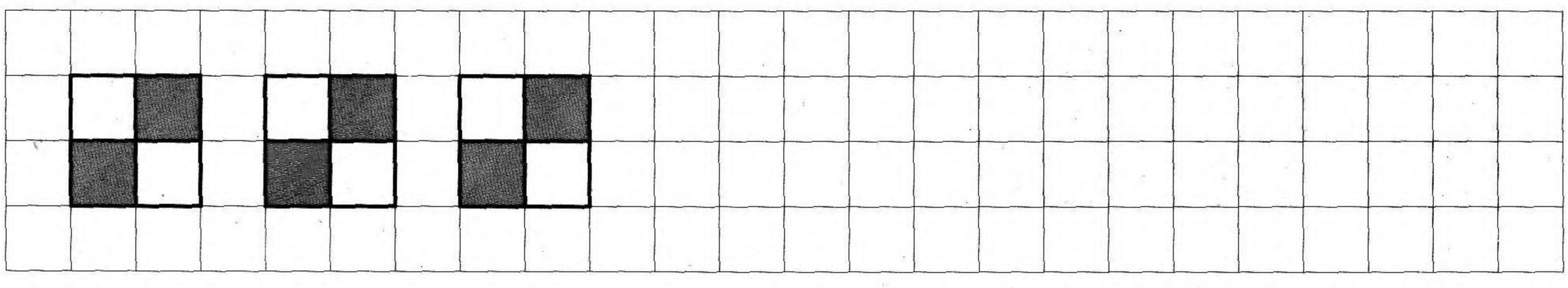

1→ ☐ —2→ ☐ +4→ ☐ —5→ ☐ +8→ 10

Реши задачи на вычитание
и запиши их решения.

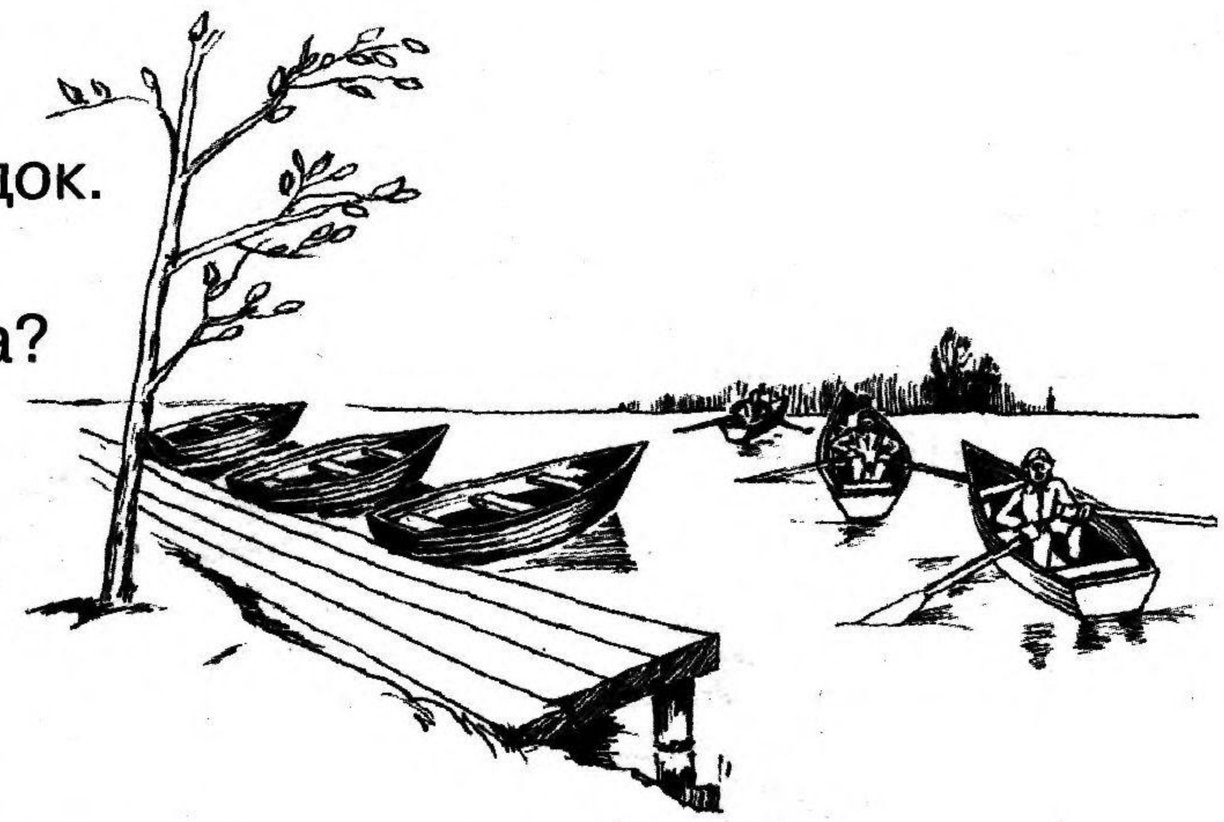

У причала стояли шесть лодок.
Три из них уплыли.
Сколько осталось у причала?

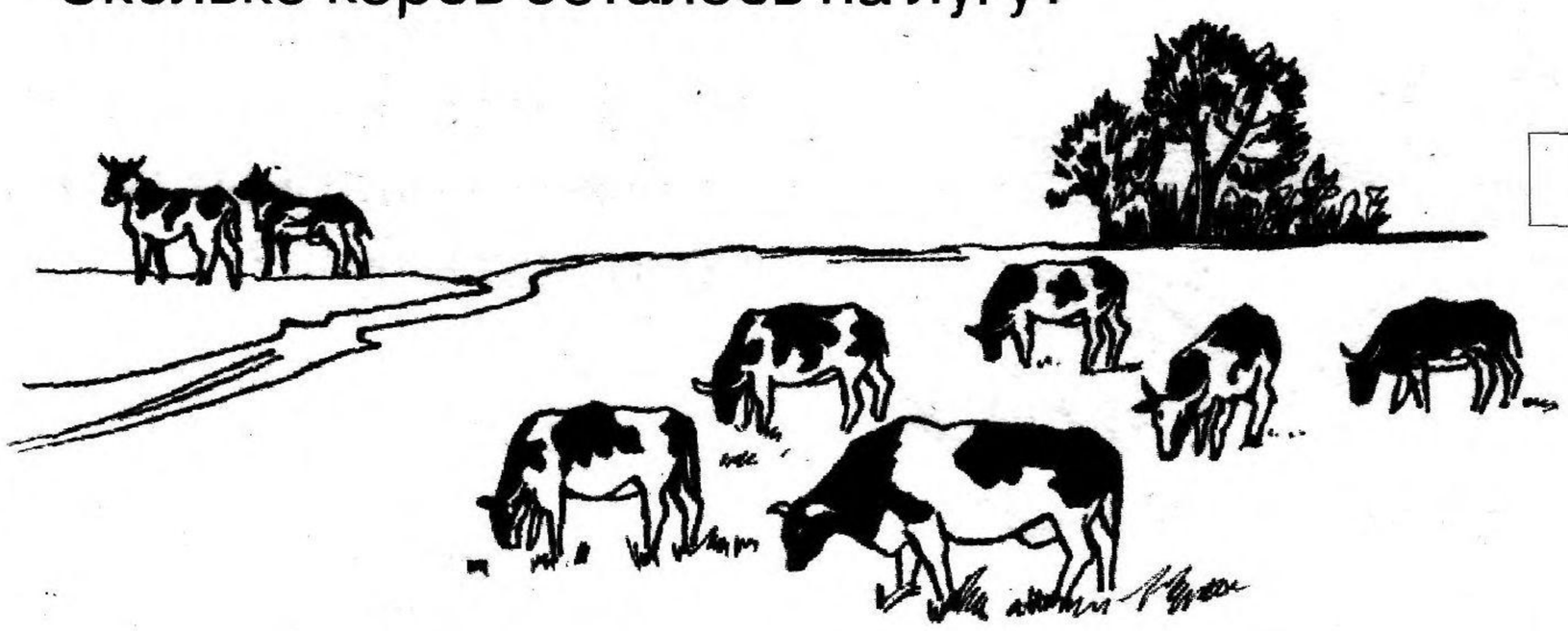

На лугу паслись восемь коров. Две ушли домой.
Сколько коров осталось на лугу?

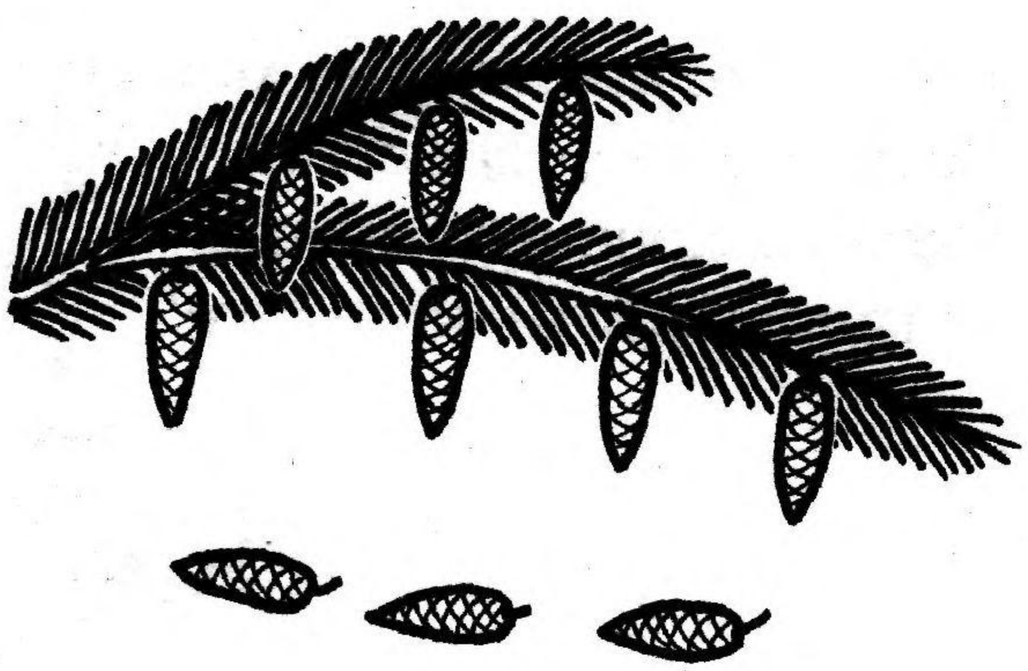

На ветке выросли 10 шишек.
Три из них упали на землю.
Сколько осталось на ветке?

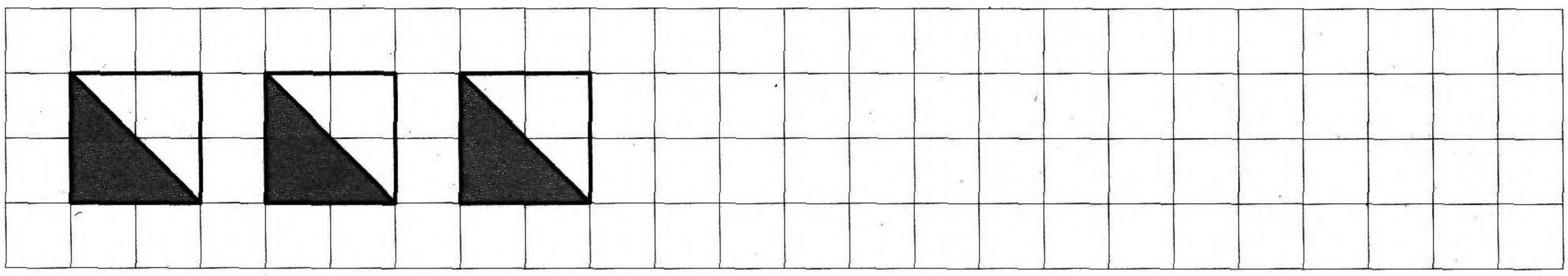

9 $\xrightarrow{-4}$ ○ $\xrightarrow{-2}$ ○ $\xrightarrow{+2}$ ○ $\xrightarrow{-4}$ ○ $\xrightarrow{+6}$ 7

Придумай сам задачи на вычитание
и запиши их решения.

7	-	2	=	

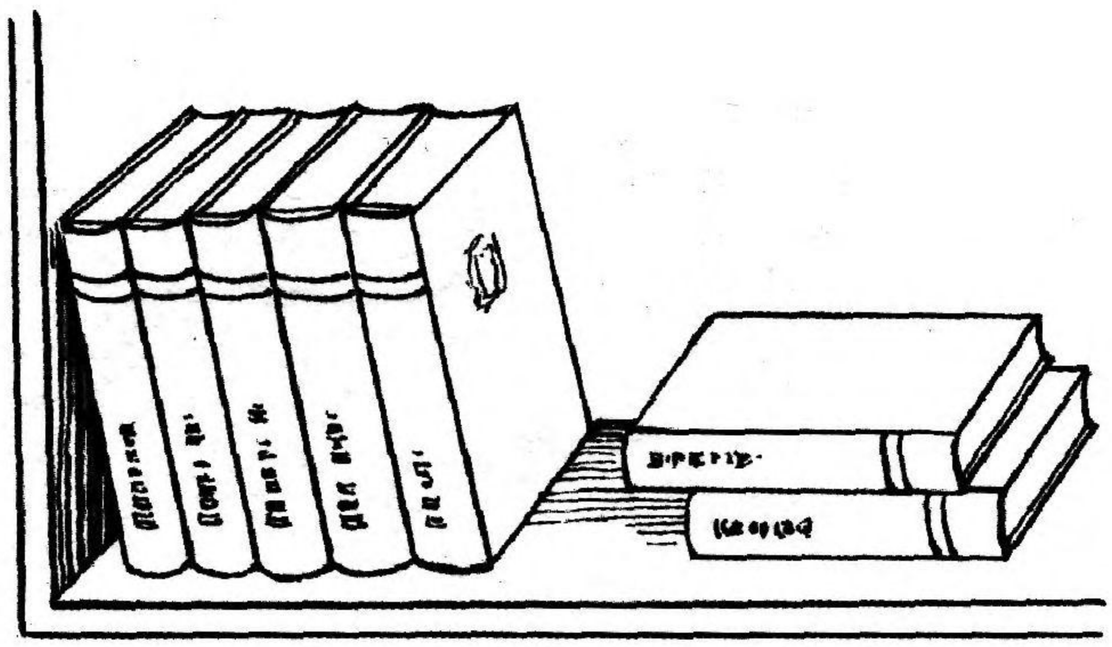

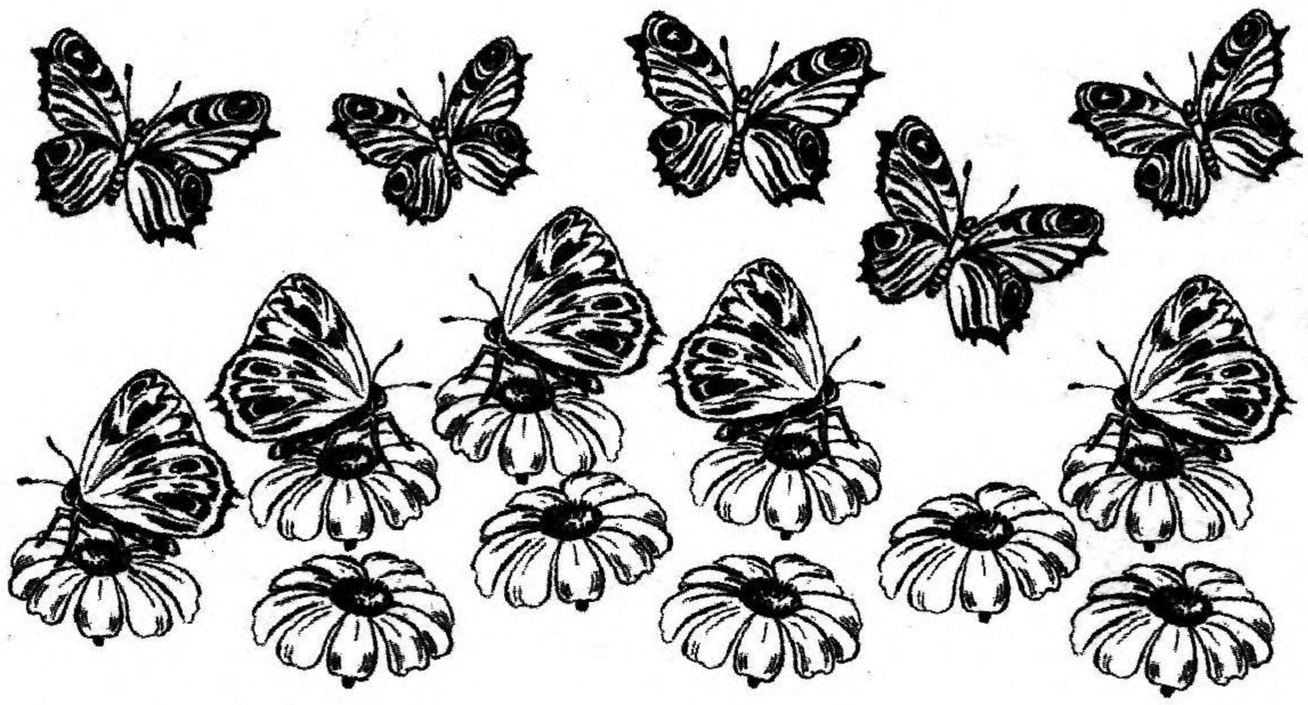

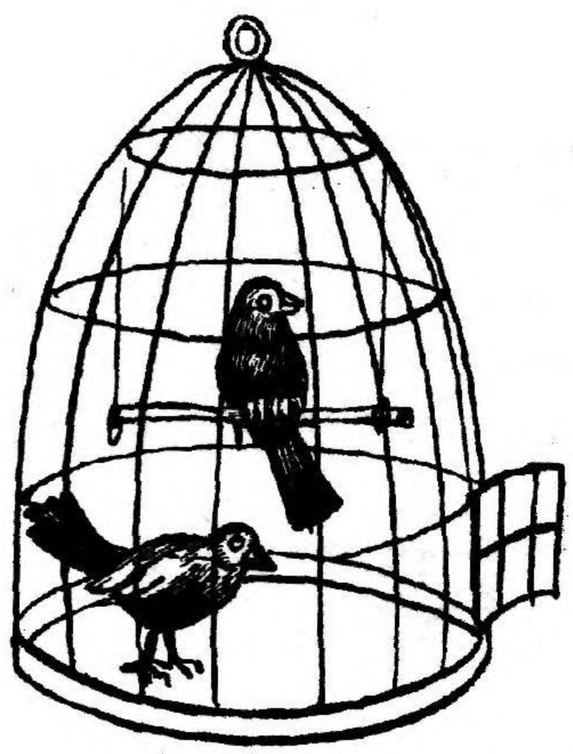

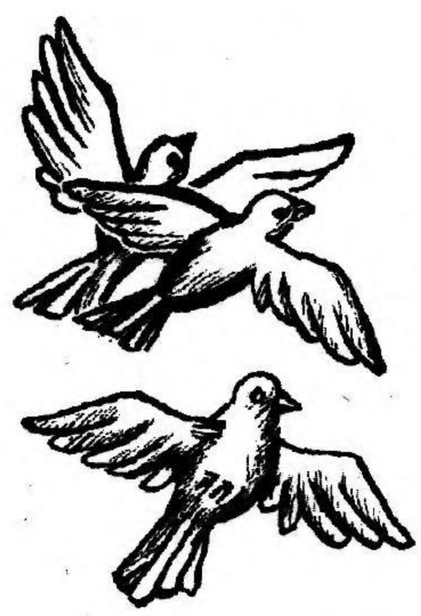

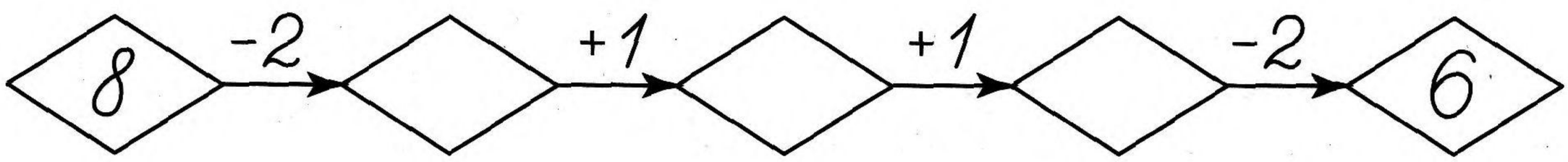

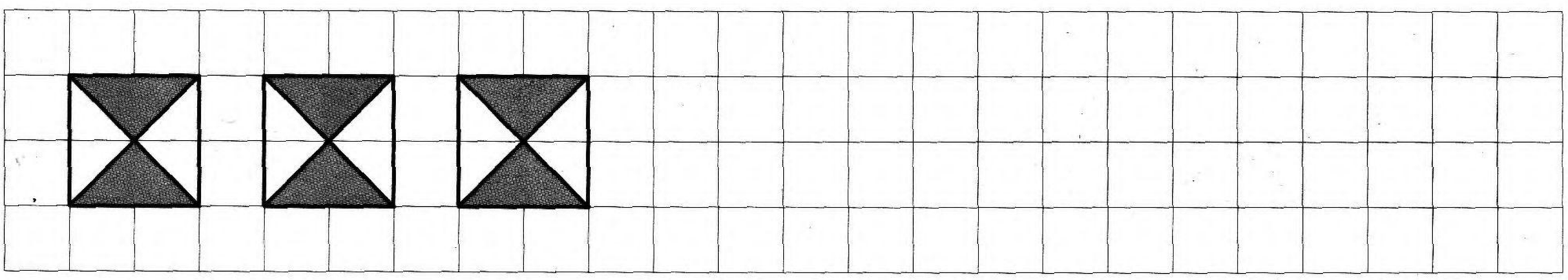

Придумай сам задачи на вычитание и запиши их решения.

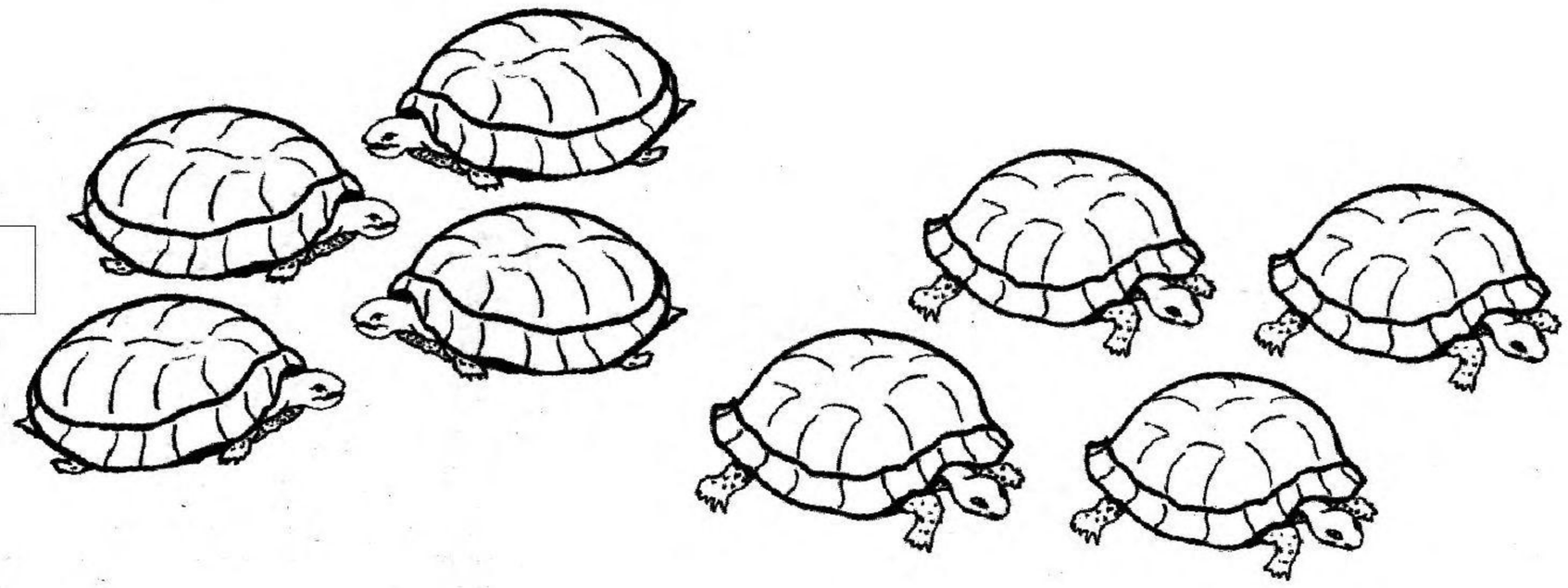

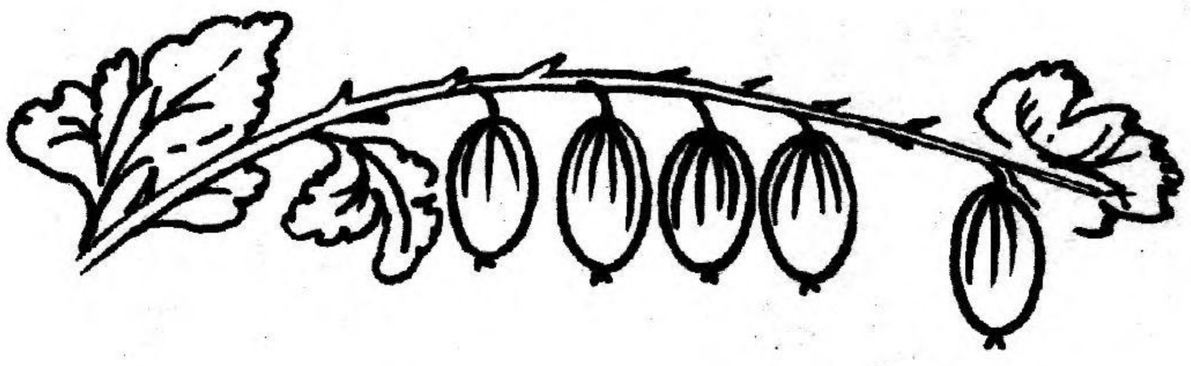

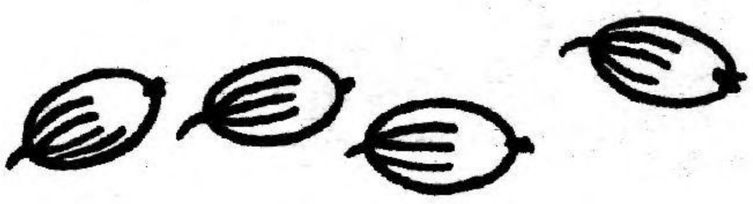

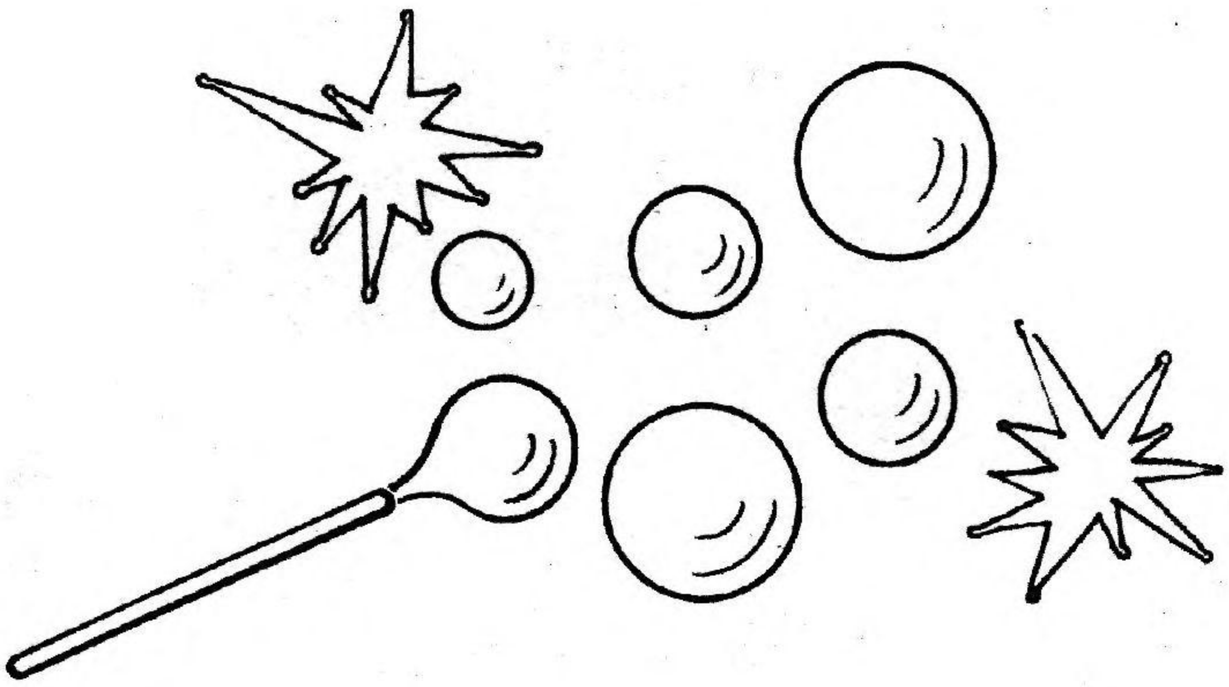

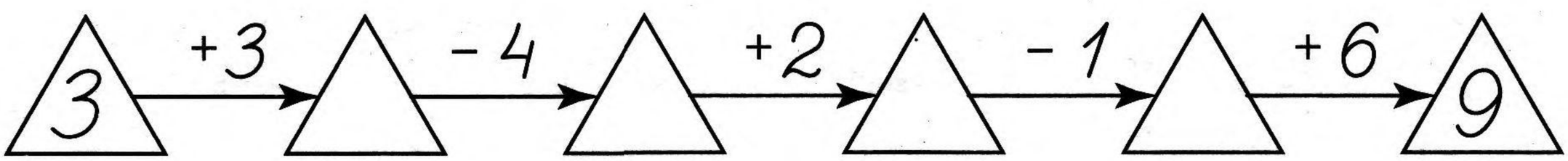

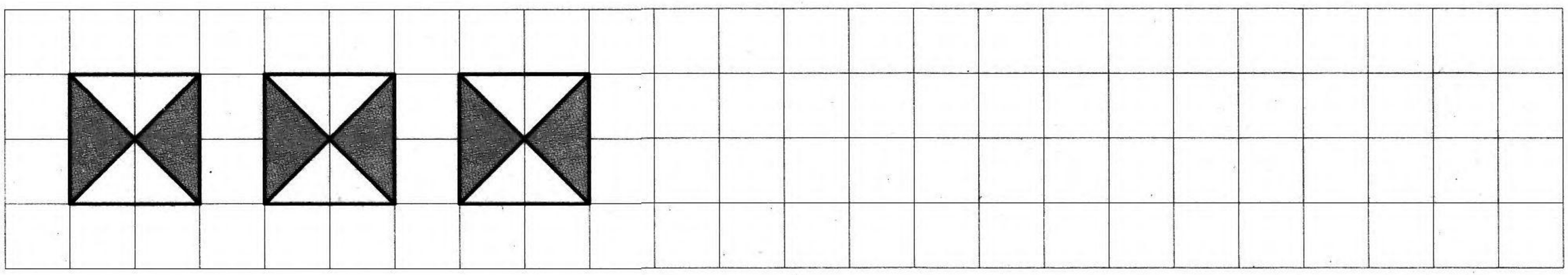

Реши задачи.

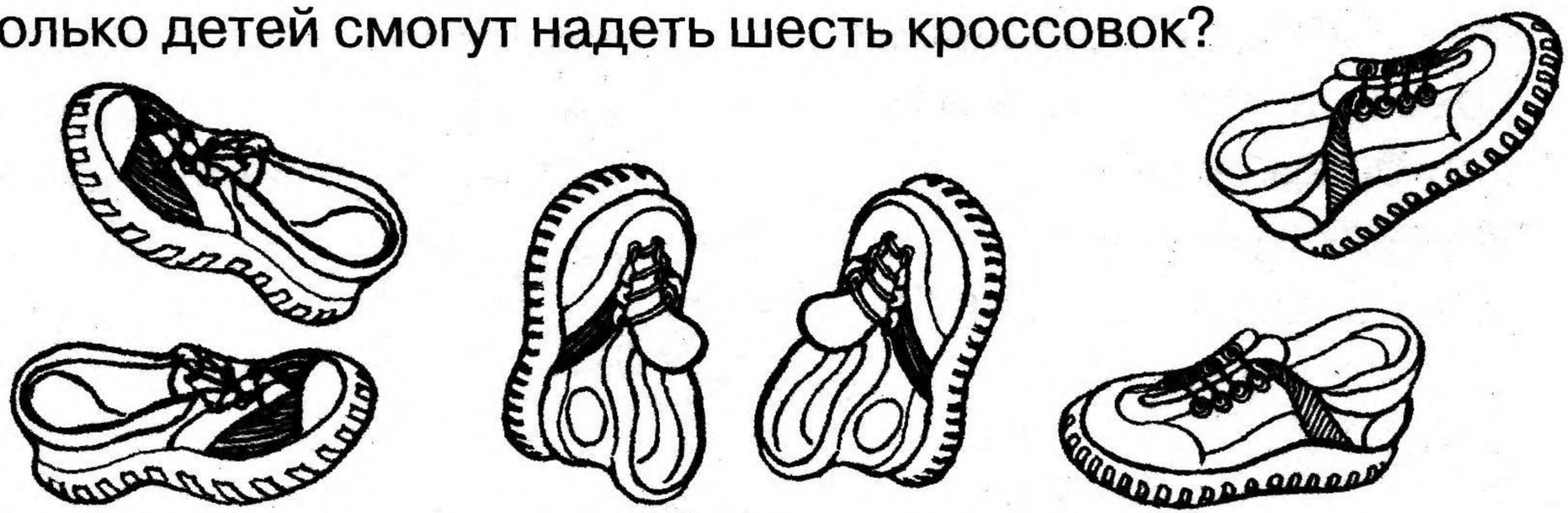

- Сколько детей смогут надеть шесть кроссовок?

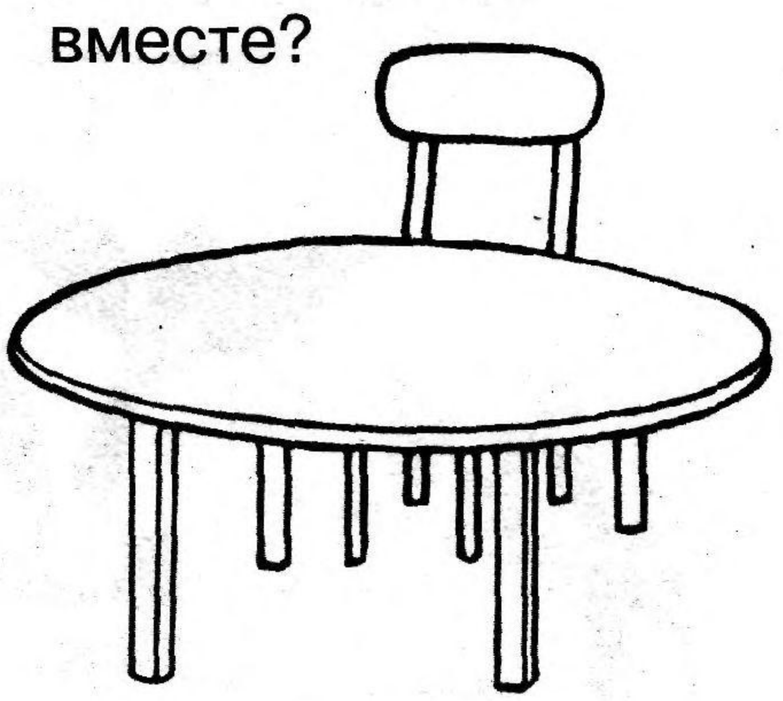

- Сколько ножек у стула и стола вместе?

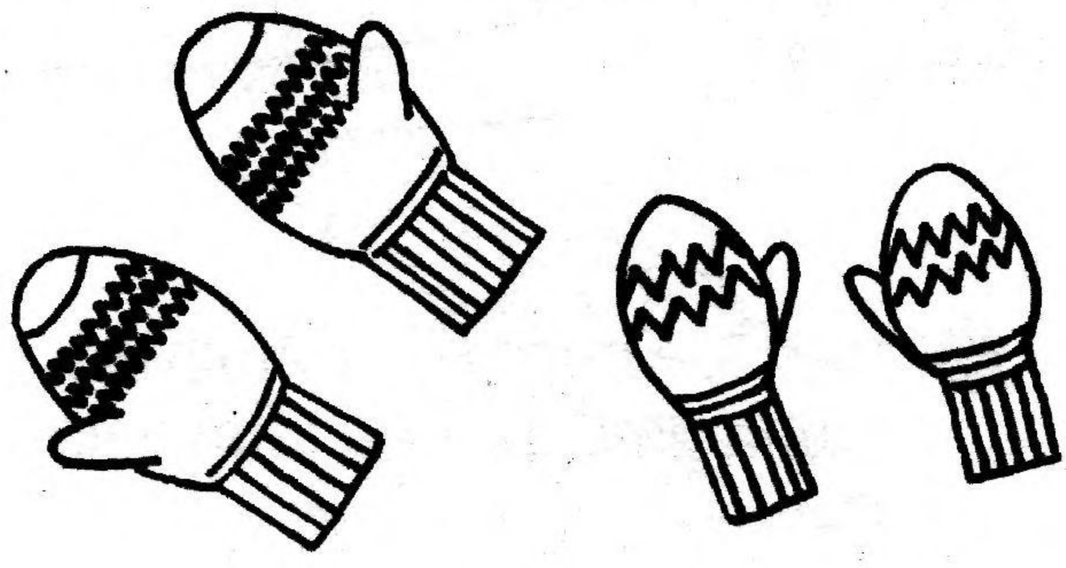

- Бабушка связала четыре рукавички. Сколько внучат смогут их надеть?

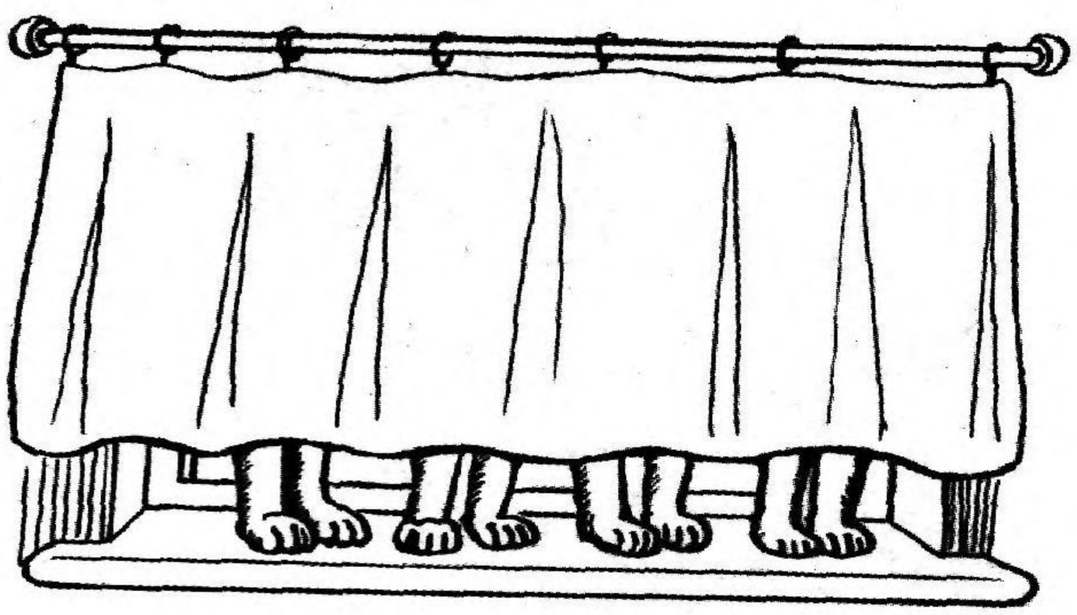

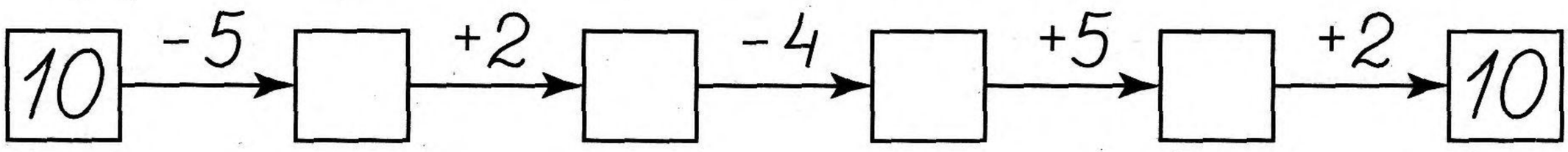

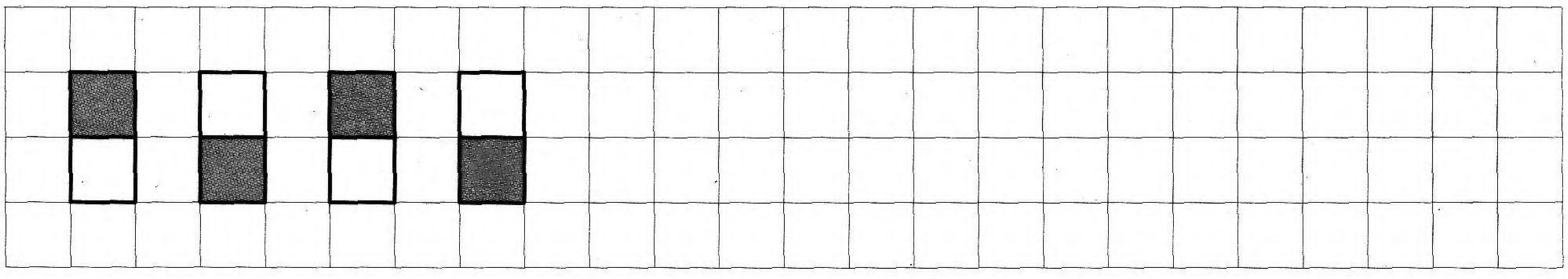

- Из-за занавески видны восемь кошачьих лапок. Сколько кошек прыгнули на подоконник?

Прочитай задачи в стихах, реши их и запиши решения.

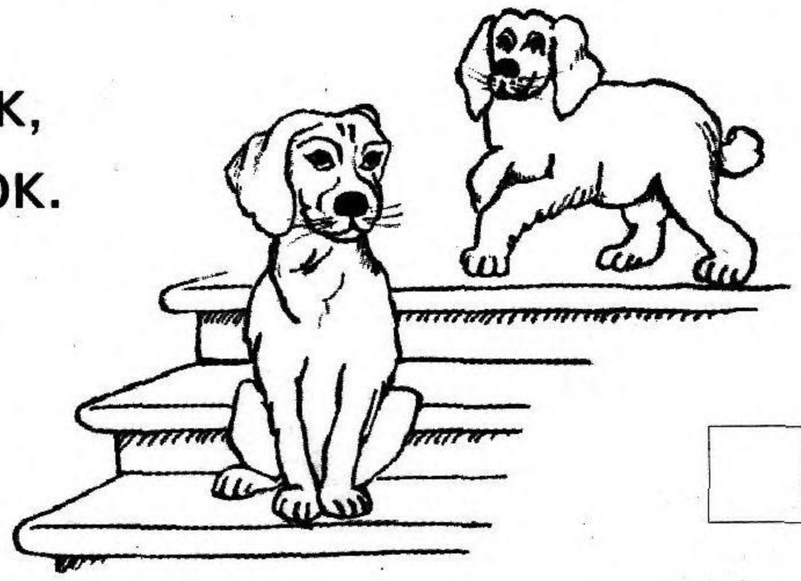

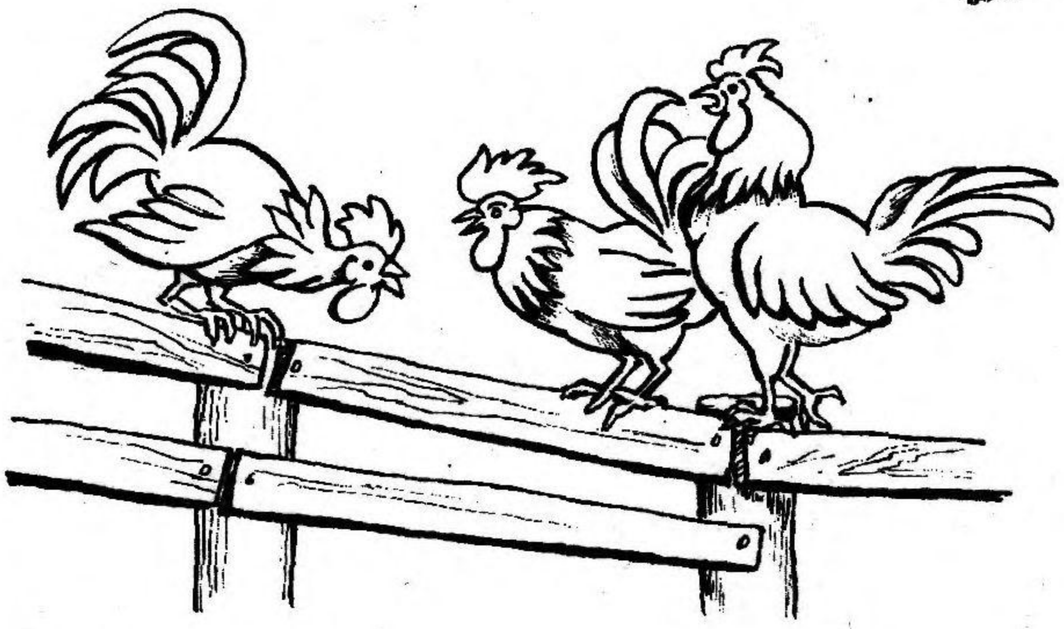

На крыльце сидит щенок,
Греет свой пушистый бок.
Прибежал еще один
И уселся рядом с ним.
(Сколько стало щенят?)

На плетень взлетел петух,
Повстречал еще там двух.
Сколько стало петухов?
У кого ответ готов?

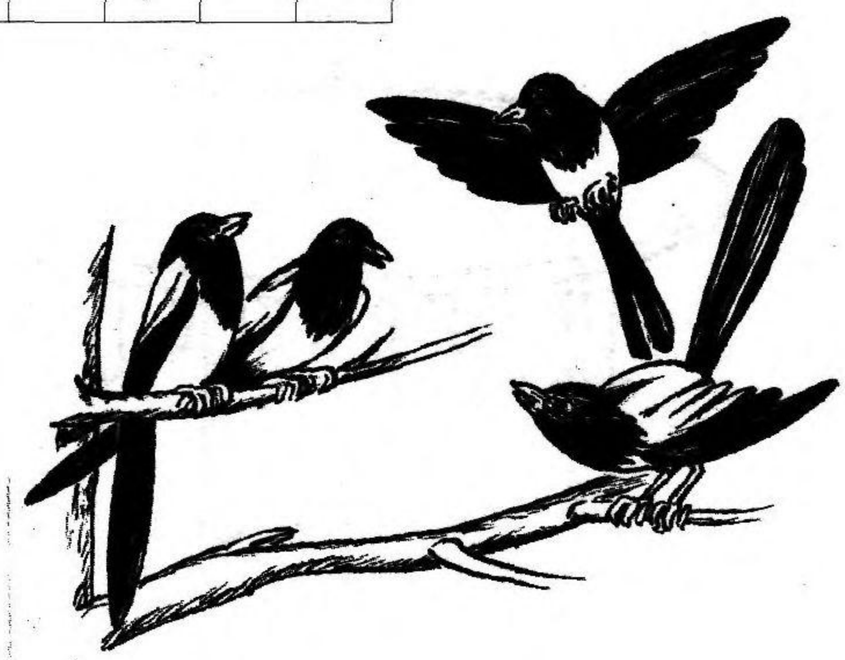

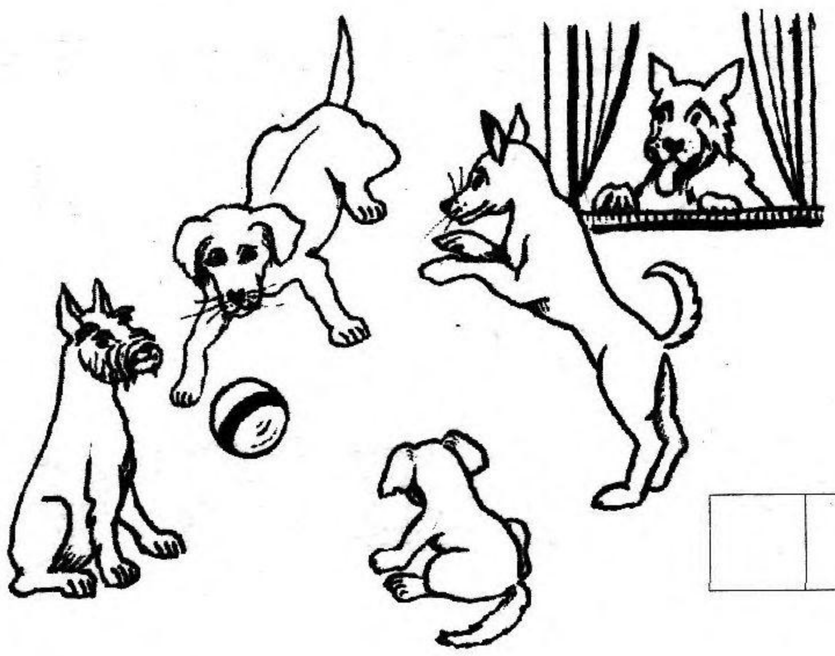

Четыре сороки пришли на уроки.
Одна из сорок не знала урок.
Сколько прилежно
Трудились сорок?

Пять щенят в футбол играли,
Одного домой позвали.
Он в окно глядит, считает,
Сколько их теперь играет?

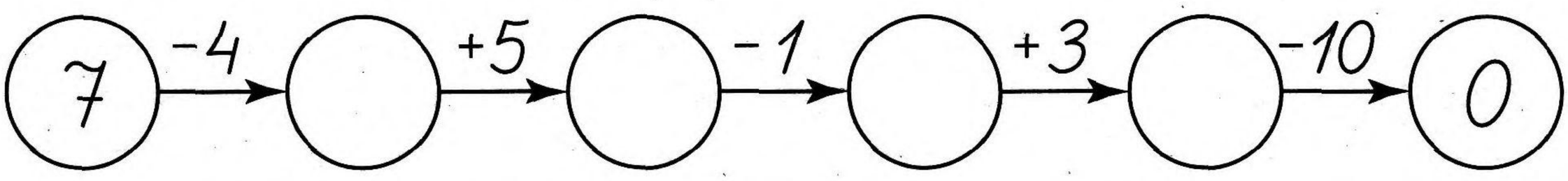

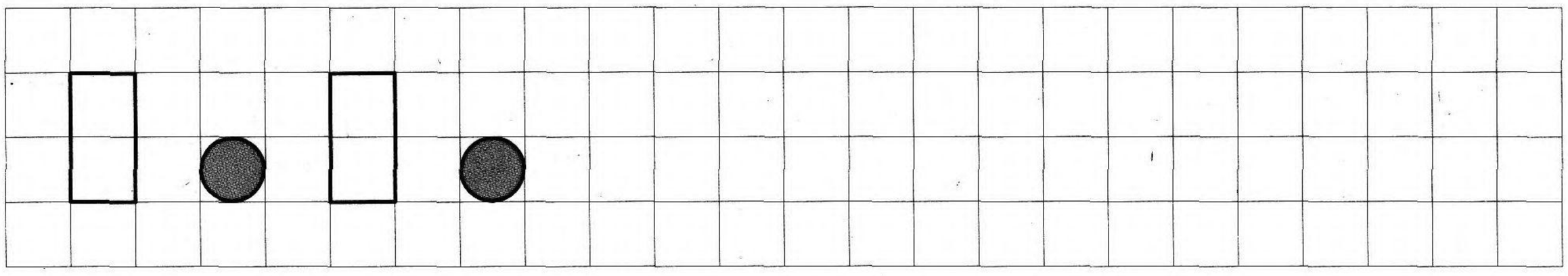

Прочитай задачи в стихах, реши их и запиши решения.

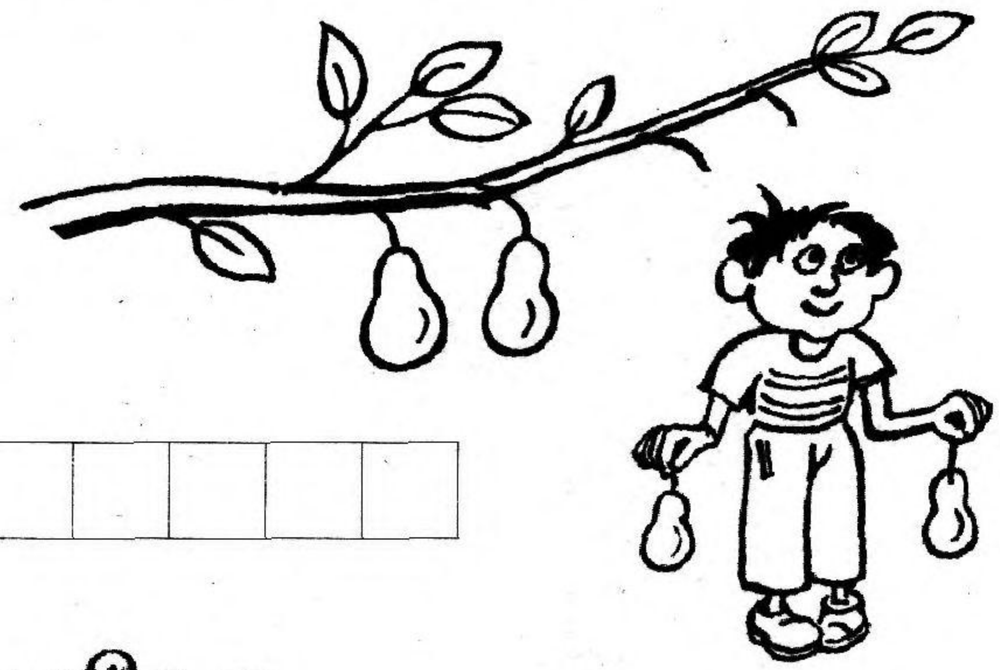

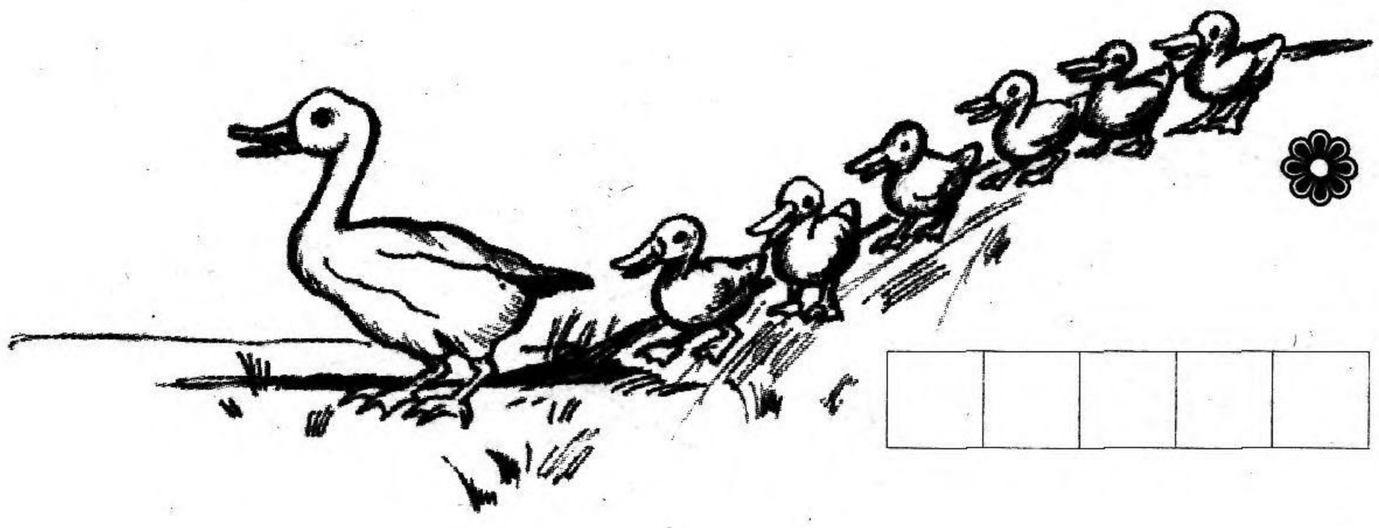

Четыре спелых груши
На веточке качалось.
Две груши снял Павлуша,
А сколько груш осталось?

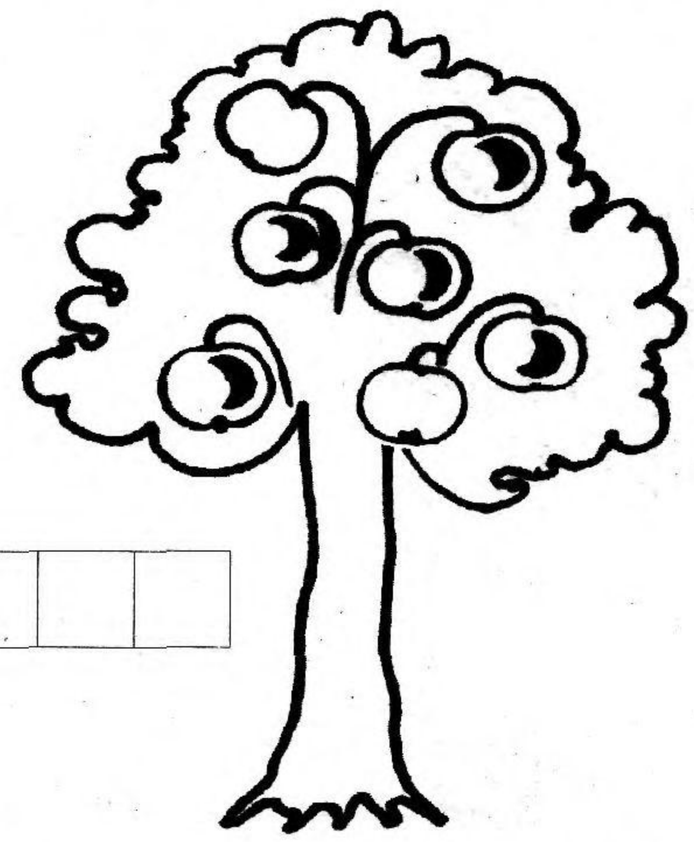

Привела гусыня-мать
Шесть детей на луг гулять.
Все гусята, как клубочки.
Три сынка, а сколько дочек?

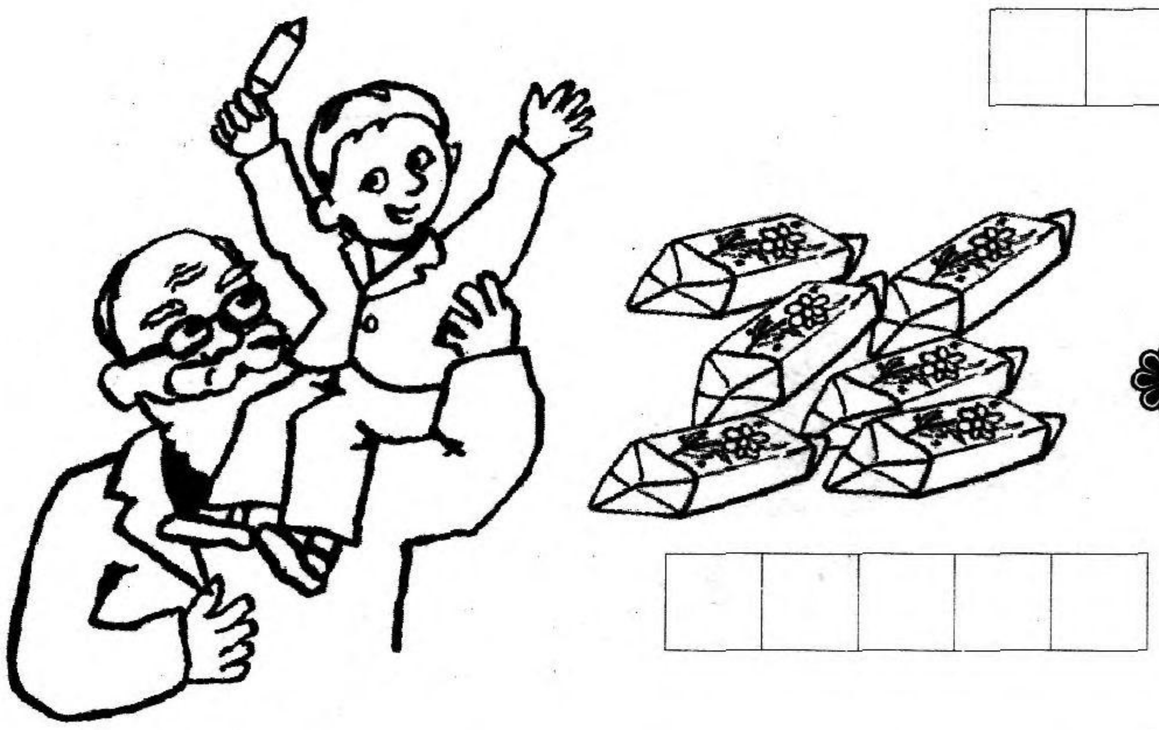

Яблоки в саду поспели,
Мы отведать их успели
Пять румяных, наливных,
Два с кислинкой. Сколько их?

Внуку Шуре добрый дед
Дал вчера семь штук конфет.
Съел одну конфету внук.
Сколько же осталось штук?

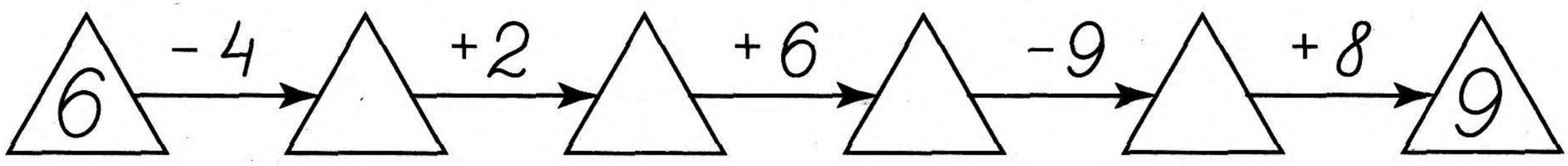

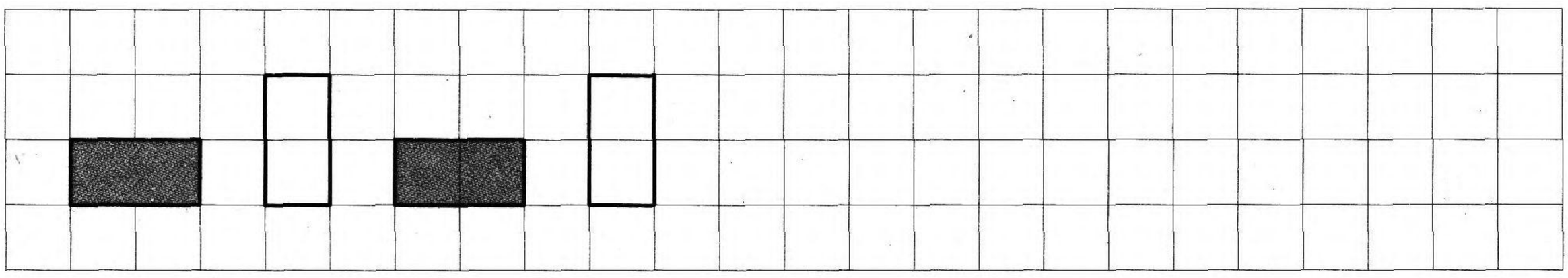

А теперь попробуй решить задачи посложнее.

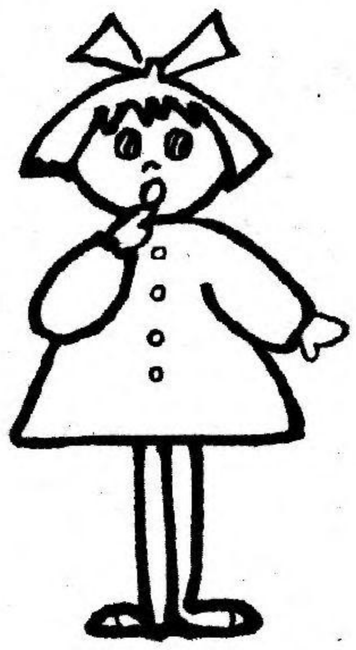

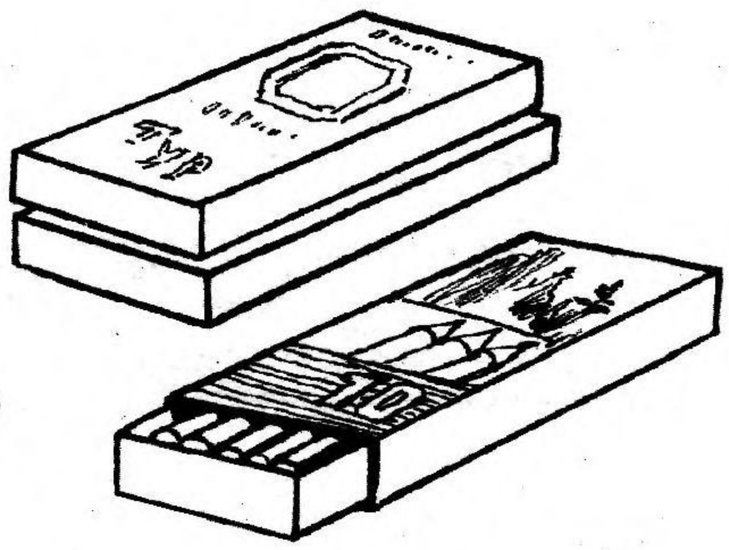

- Во дворе гуляли куры и собаки. Девочка посчитала их лапы. Получилось десять. Сколько могло быть кур и сколько собак?

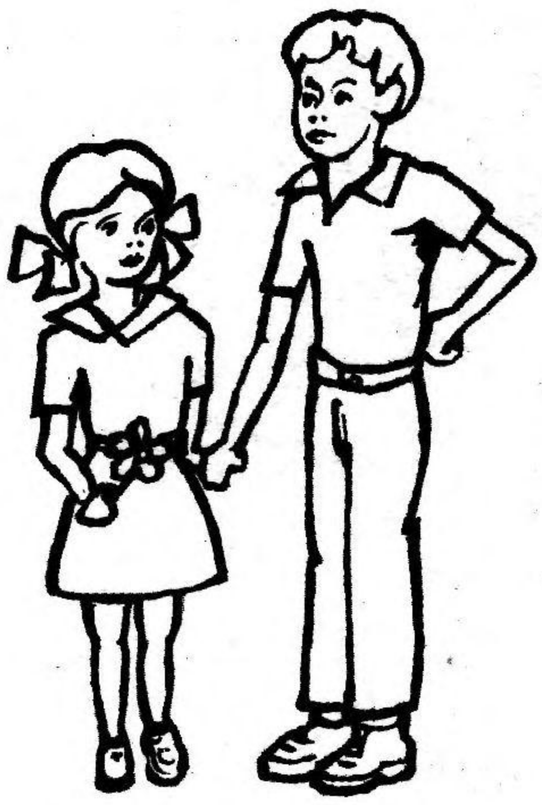

- В первой коробке 10 карандашей, во второй столько, сколько в первой, в третьей столько, сколько во второй. Сколько карандашей в третьей коробке?

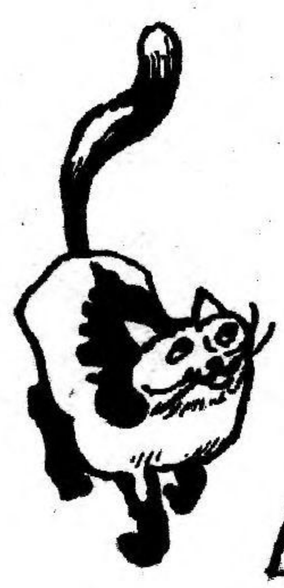

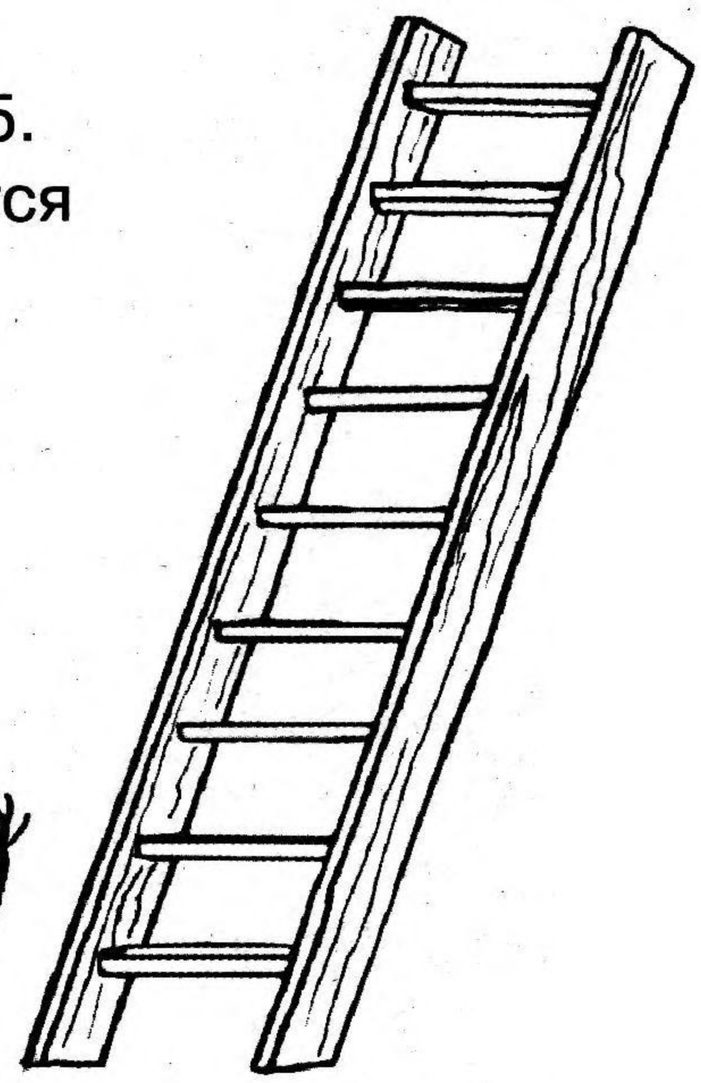

- Брату 7 лет, а сестре 5. Сколько лет исполнится сестре, когда брату будет 10 лет?

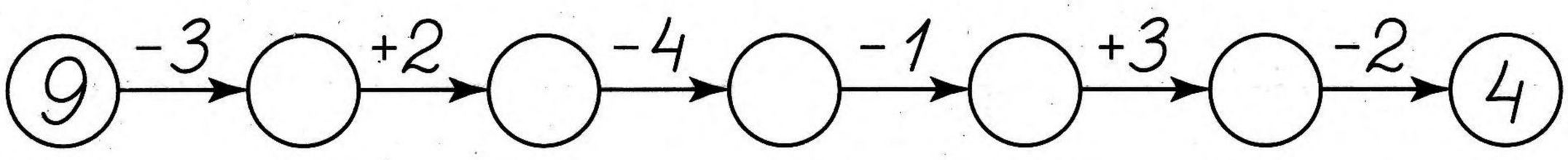

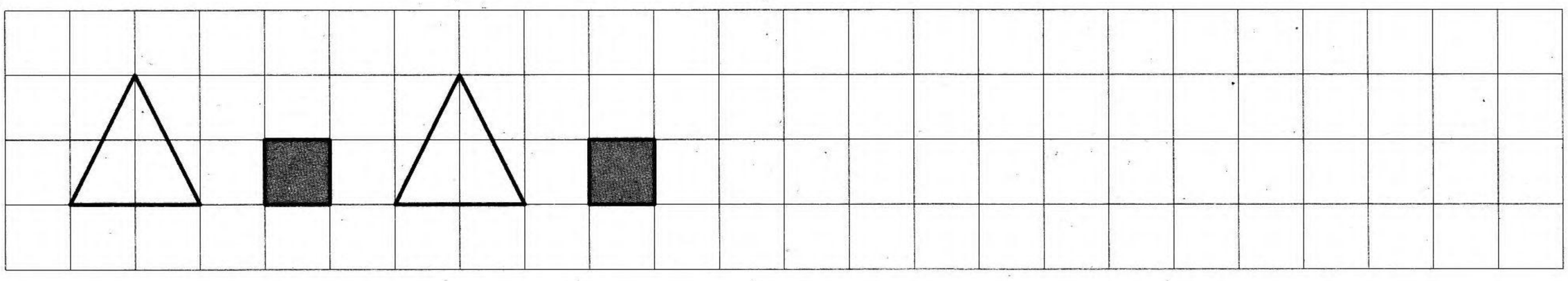

- Лестница состоит из 9 ступенек. На какую ступеньку надо встать, чтобы быть как раз на середине лестницы?

А сейчас реши необычные задачи. Объясни свой ответ.

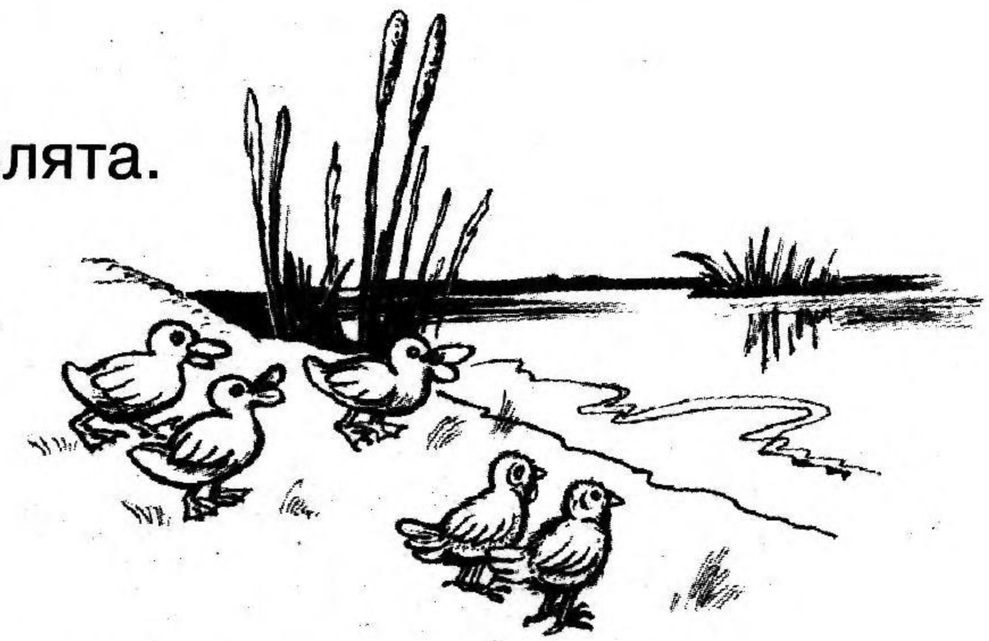

- С одного берега на другой собираются переплыть утята и цыплята. Кто первым доплывет до берега?
  (Утята. Цыплята не умеют плавать)

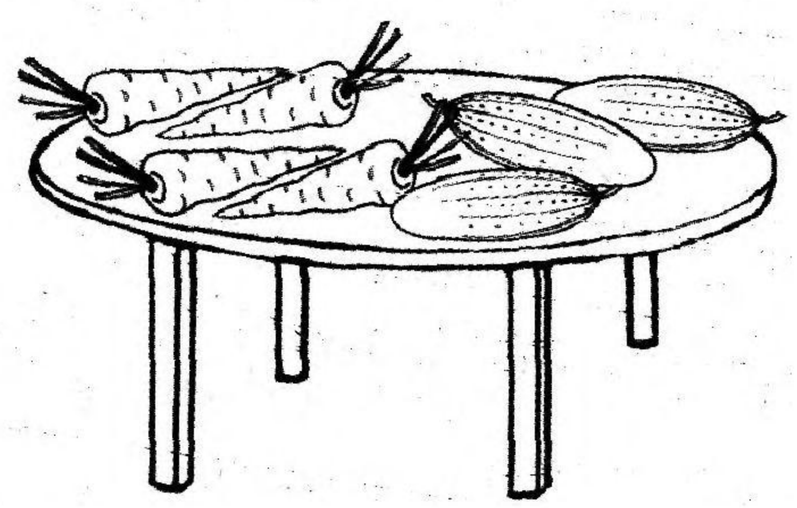

- На столе лежат четыре морковки и три огурца. Сколько фруктов лежит на столе?
  (Ни сколько. Это овощи)

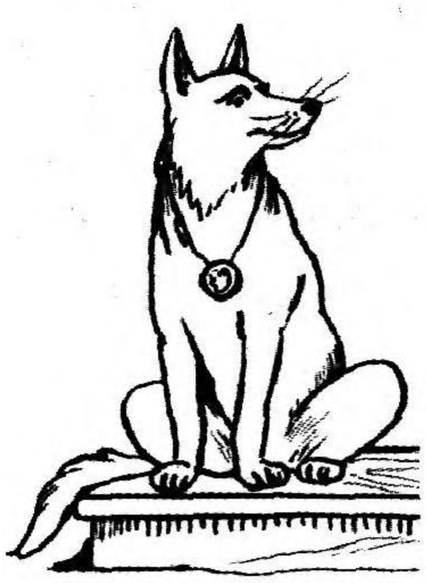

- У собачки Жучки родились котята: два беленьких и один черненький. Сколько котят родилось у Жучки?
  (У собаки не бывает котят)

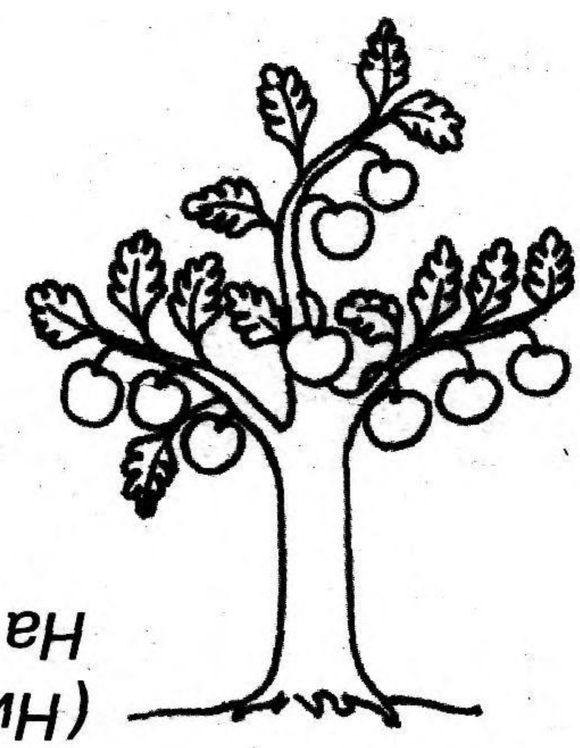

- Стоит в поле дуб. На дубе три ветки. На каждой ветке по три яблока. Сколько всего яблок?
  (Ни сколько. На дубе не растут яблоки)

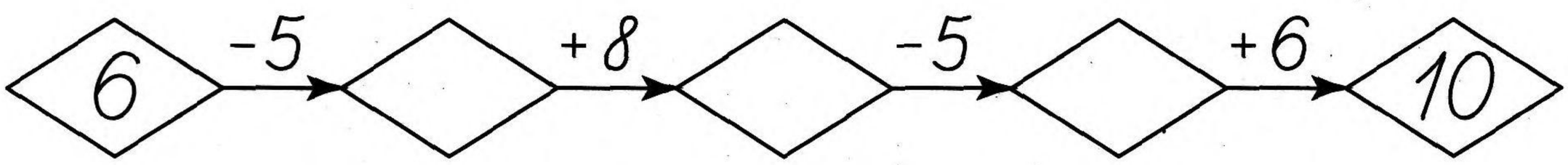

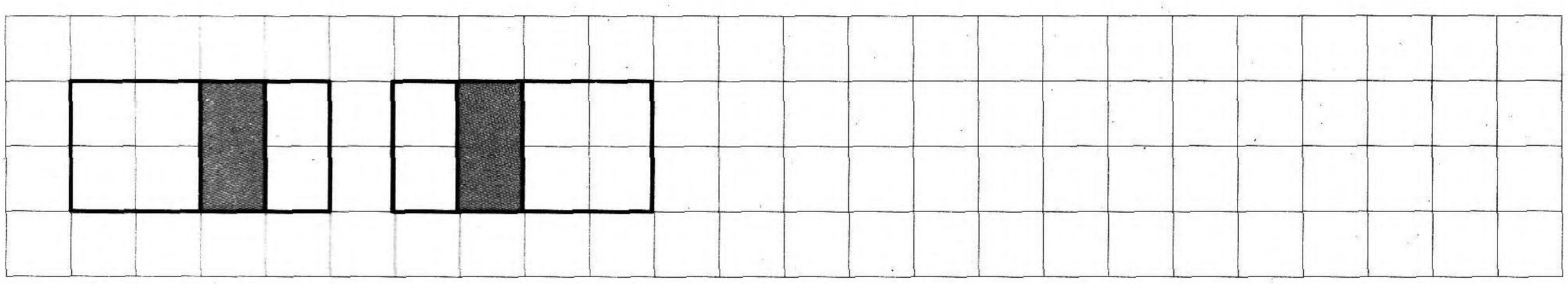

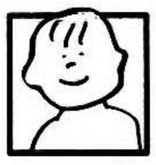

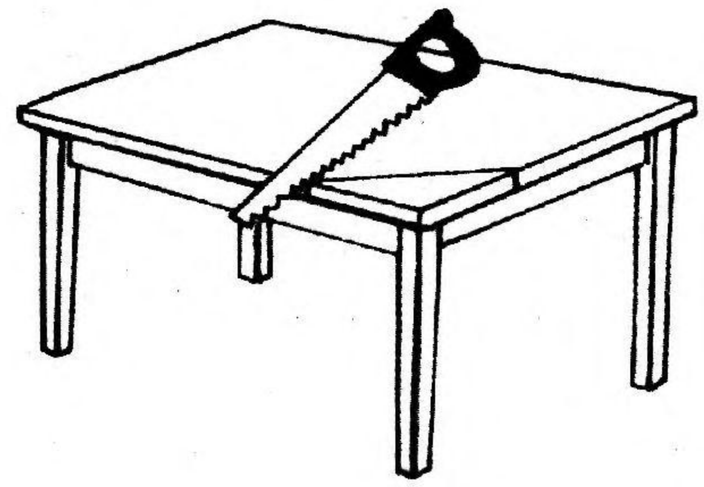

❁ Если у стола отпилить один угол, сколько углов останется?

(Пять)

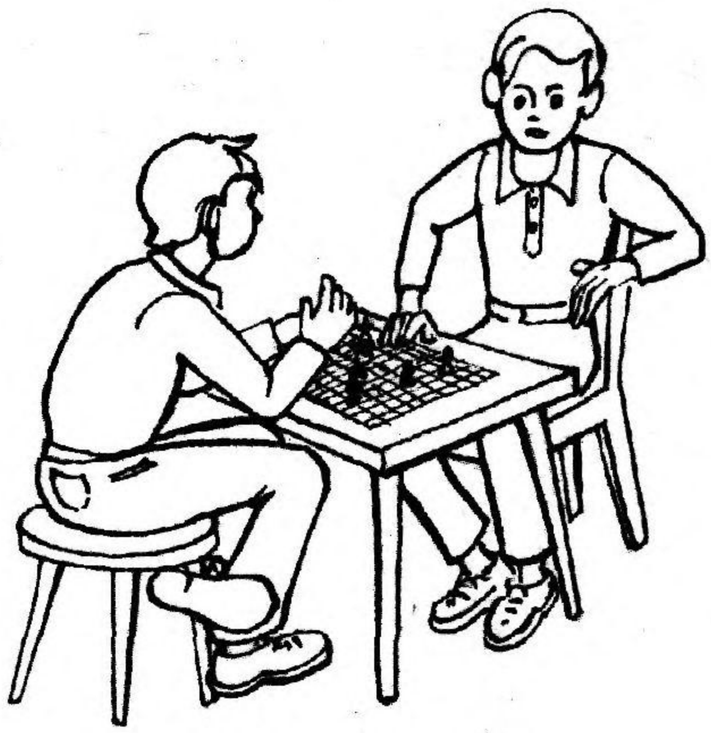

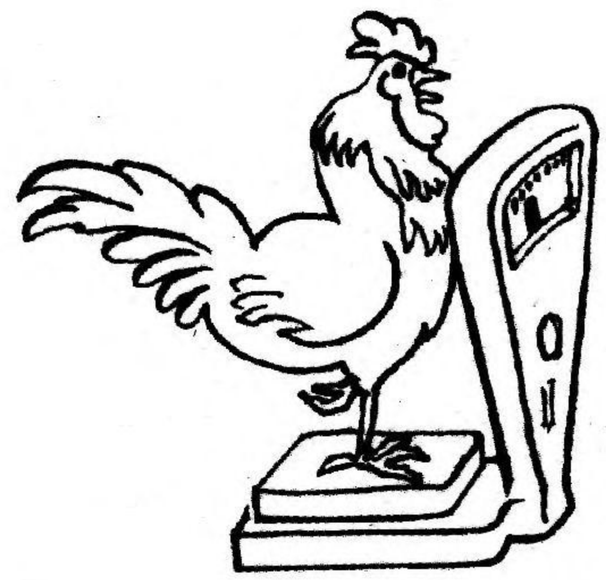

❁ Саша играл с Колей в шахматы один час. А Коля сколько времени играл в шахматы с Сашей?

(Тоже один час)

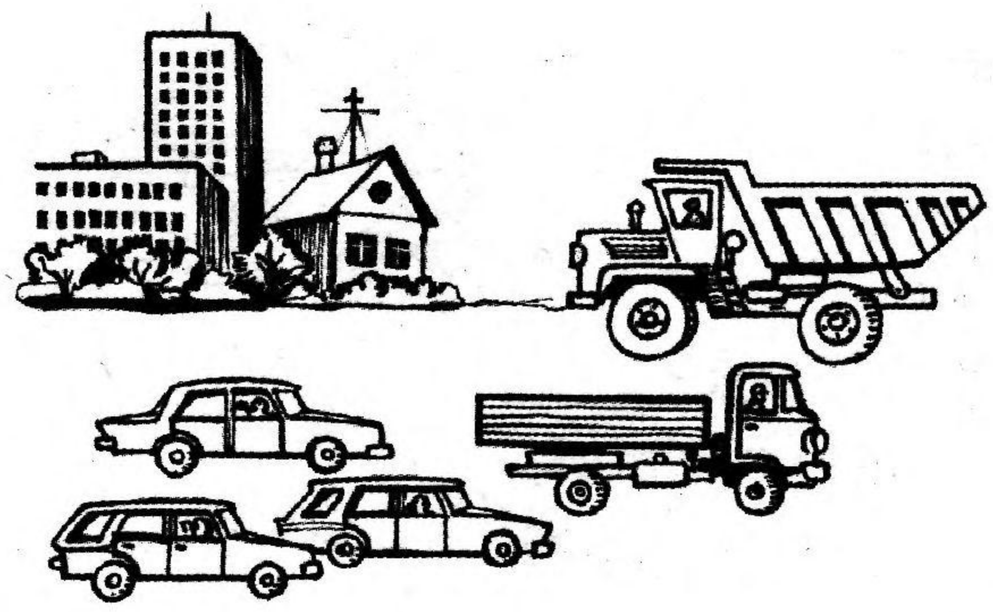

❁ Петух на одной ноге весит 3 килограмма. А сколько он будет весить, если он встанет на две ноги?

(Тоже 3 кг)

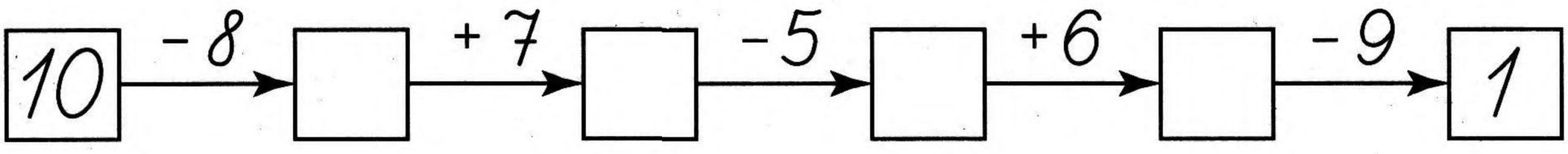

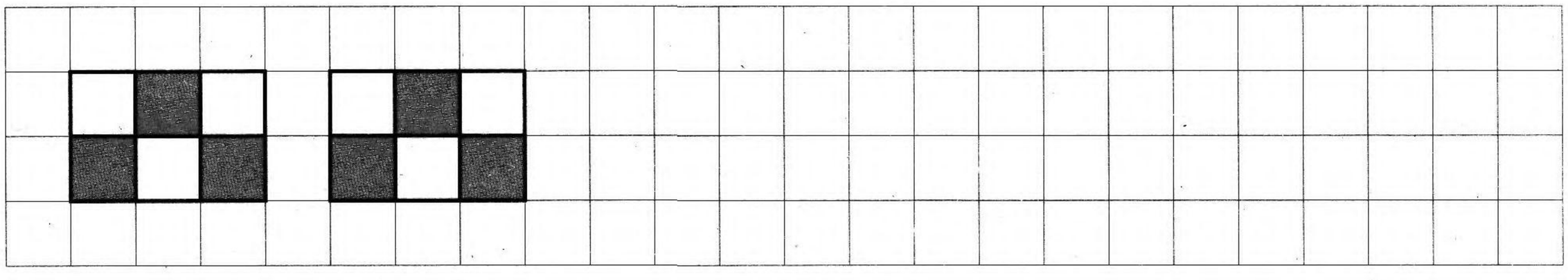

❁ Самосвал ехал в поселок. Навстречу ему ехали три легковые машины и один грузовик. Сколько всего машин ехало в поселок?

(Один самосвал)

Гаврина Светлана Евгеньевна
Кутявина Наталья Леонидовна
Топоркова Ирина Геннадьевна
Щербинина Светлана Владимировна

ДЛЯ СТАРШЕГО ДОШКОЛЬНОГО ВОЗРАСТА

УЧИМСЯ РЕШАТЬ ЗАДАЧИ

Рабочая тетрадь

Иллюстрации Е. А. СОКОЛОВА
Оформление Е. В. РОМАНОВА
Обложка Ю. П. МАРТЫНЕНКО
Ответственный редактор Е. И. САЛОМАТИНА
Редактор-консультант Т. Ю. УСПЕНСКАЯ
Корректор Л. А. ЛАЗАРЕВА

Издание подготовлено в компьютерном центре издательства «Росмэн».

Лиц. изд. ИД № 04933 от 30.05.01.

Подписано к печати 10.06.03. Формат 84x108 $^1/_{16}$. Бумага офс. Печать офсетная.
Гарнитура Прагматика. Усл. печ. л. 2,52. Тираж 20 000 экз. Заказ № 2079. С — 405.

ООО «Издательство «Росмэн-Пресс».
125124, Москва, а/я 62. Тел.: (095) 933-70-70.

Наши клиенты и оптовые покупатели могут оформить заказ, получить опережающую информацию о планах выхода изданий и перспективных проектах в Интернете по адресу: **www.rosman.ru**

МЕЛКООПТОВЫЙ СКЛАД:
Москва, 1-я ул. Ямского поля, 28 (левое крыло).
Тел.: (095) 257-34-75.

ОТДЕЛ ОПТОВЫХ ПРОДАЖ:
все города России, СНГ: (095) 933-70-73;
Москва и Московская область: (095) 933-70-75.

Внимание москвичей!
НОВАЯ СЕТЬ УНИВЕРСАЛЬНЫХ КНИЖНЫХ МАГАЗИНОВ «ЧИТАЙ-ГОРОД»

Лучшие книги для всей семьи!
Детская, художественная, учебная, деловая, справочная, научно-популярная, иностранная литература!
Канцтовары, аудио-, видеокассеты, открытки!

ЖДЕМ ВАС В НАШИХ МАГАЗИНАХ:
- ул. Новослободская, д.21 (книжный салон), тел.933-70-77;
- ул. Старокачаловская, д.3, корп. 2, тел.711-01-72;
- ул. Профсоюзная, д.43, корп.2, тел.332-80-00;
- ул. Профсоюзная, д.124, тел.338-88-89;
- Чонгарский б-р, д.5, корп.1, тел.110-47-04;
- Севастопольский пр-т, д. 15, корп. 1, тел.123-62-51;
- ул. Кировоградская, д. 9, корп. 2, тел.315-48-47;
- ул. Люсиновская, д.48-50, стр.10, тел.236-13-42.

ЗАКАЖИ ПО ТЕЛЕФОНУ И ПО ПОЧТЕ!

Издательство «РОСМЭН» предлагает вам покупать ***книги, аудиопродукцию, школьные товары, игрушки*** *по каталогу «ЧИТАЙ-ГОРОД».*

Выбранные вами товары вы получите по почте в любой точке России. С помощью каталога вы сможете заказать подарки любимым людям и собрать целую библиотеку, которой будет пользоваться вся семья.

Если вас заинтересовало это предложение, закажите каталог «ЧИТАЙ-ГОРОД»,

прислав открытку или письмо по адресу:
127521, г. Москва, а/я. «АбсолютПост».
Тел.: (095) 933-41-53.
E-mail: knigi@post.ru

Отпечатано на ФГУП Тверской ордена Трудового Красного Знамени полиграфкомбинат детской литературы им. 50-летия СССР Министерства Российской Федерации по делам печати, телерадиовещания и средств массовых коммуникаций.
170040, г. Тверь, пр. 50-летия Октября, 46.

ББК 74.102
ISBN 5-353-00405-1

© ООО «Издательство «Росмэн-Пресс», 2003

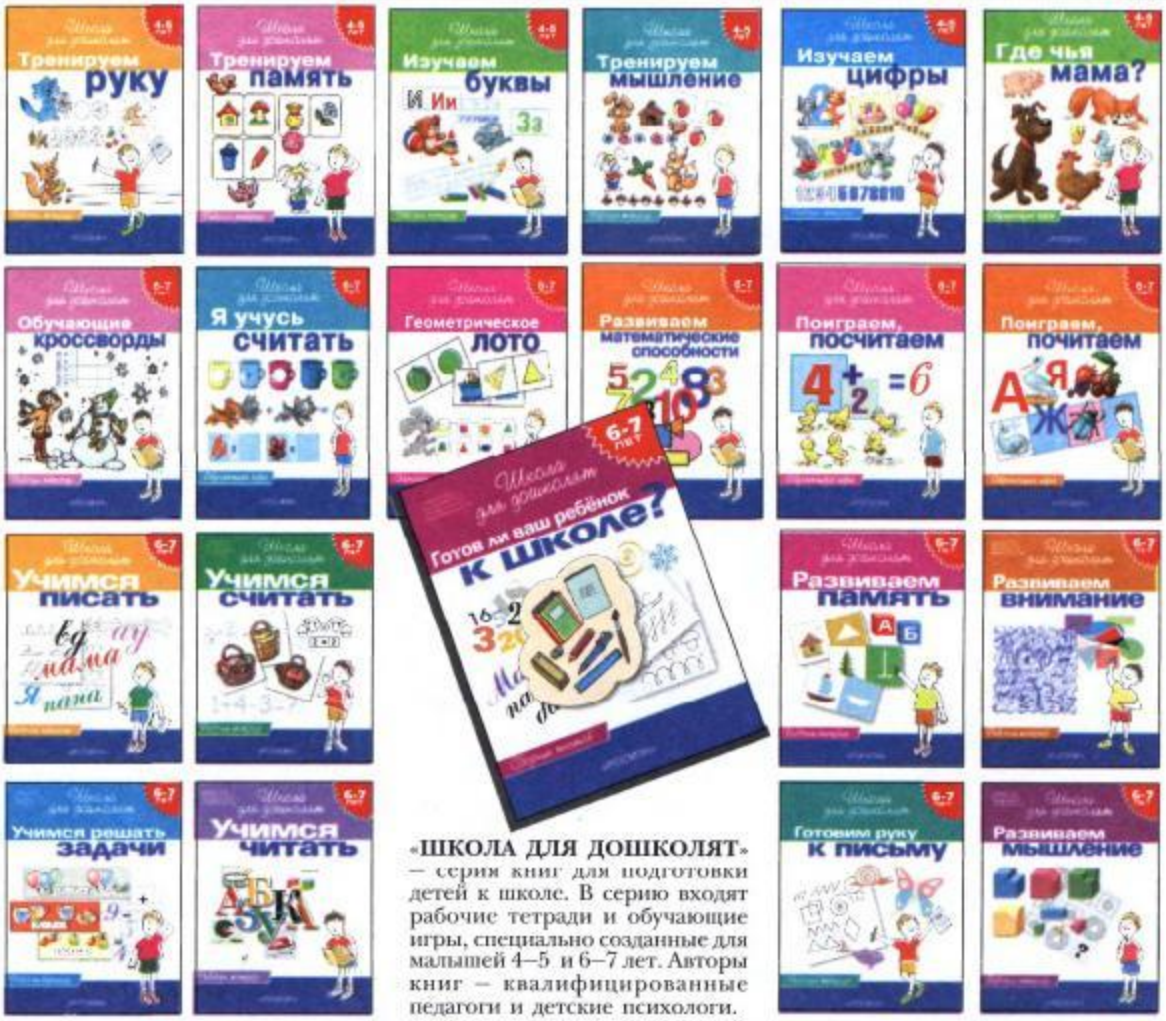

«ШКОЛА ДЛЯ ДОШКОЛЯТ» – серия книг для подготовки детей к школе. В серию входят рабочие тетради и обучающие игры, специально созданные для малышей 4–5 и 6–7 лет. Авторы книг – квалифицированные педагоги и детские психологи.

Рабочая тетрадь

ISBN 5-353-00405-1