ГЕОМЕТРИЧЕСКИЕ ФИГУРЫ

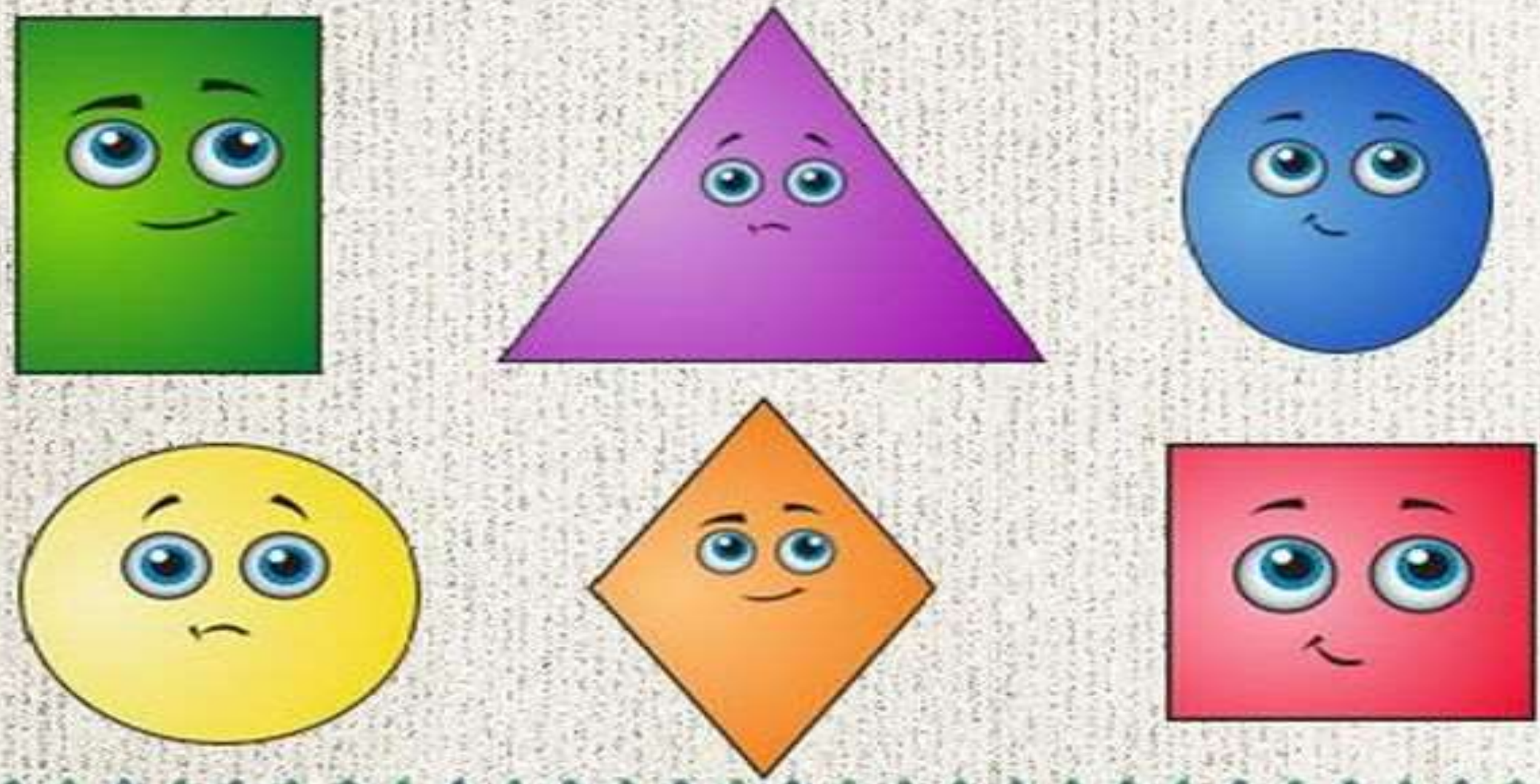

ТРЕУГОЛЬНИК

ТРЕУГОЛЬНИК **- три угла,**
Посмотрите детвора:
Три вершины очень острых -
Треугольник – «остроносый».

Стороны в нем тоже три:
Раз, два, три – ты посмотри.
Треугольник мы рисуем,
Знать теперь его мы будем.

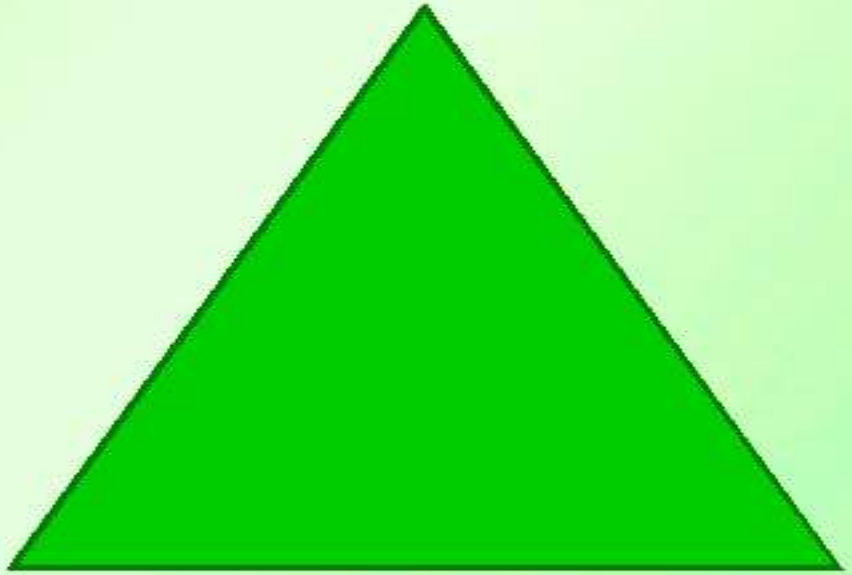

ВСЕ ЭТИ ПРЕДМЕТЫ ПОХОЖИ НА ТРЕУГОЛЬНИК. НАЗОВИ ИХ .

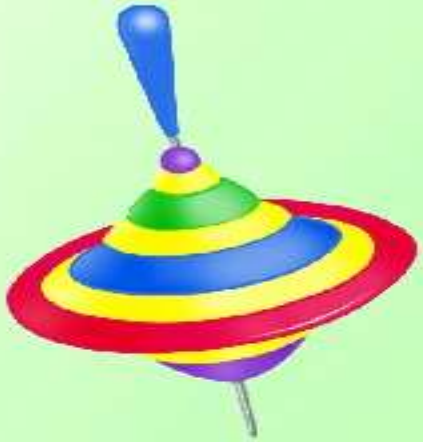

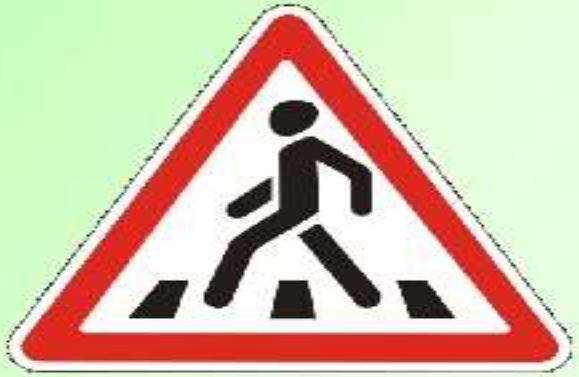

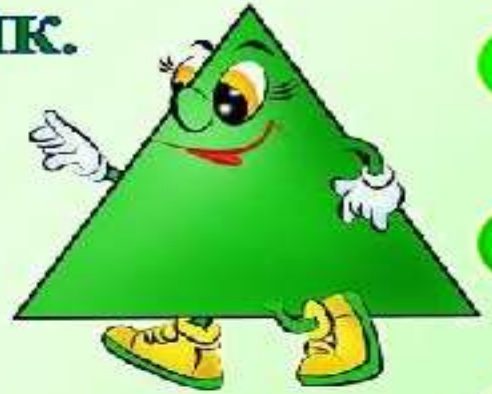

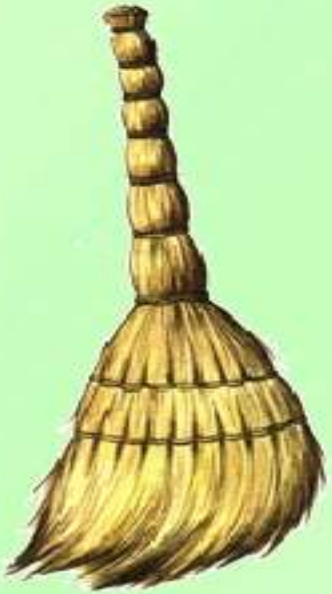

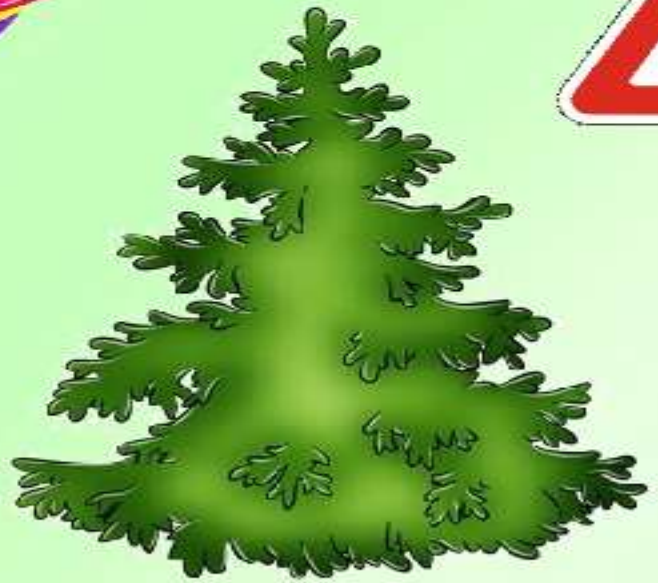

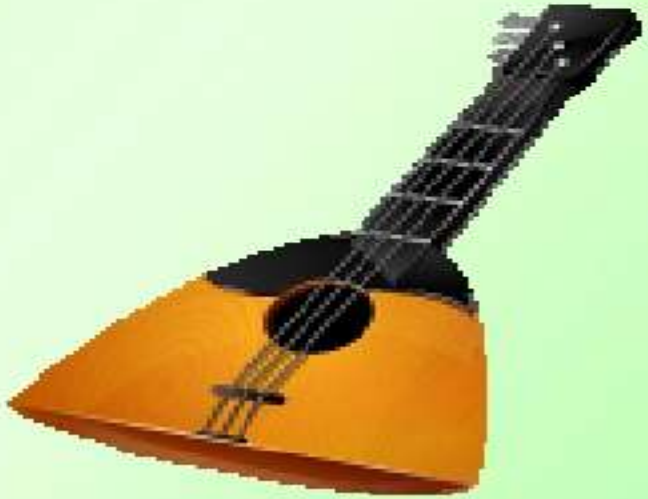

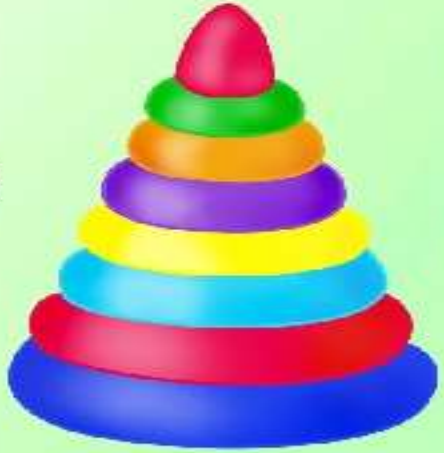

КРУГ

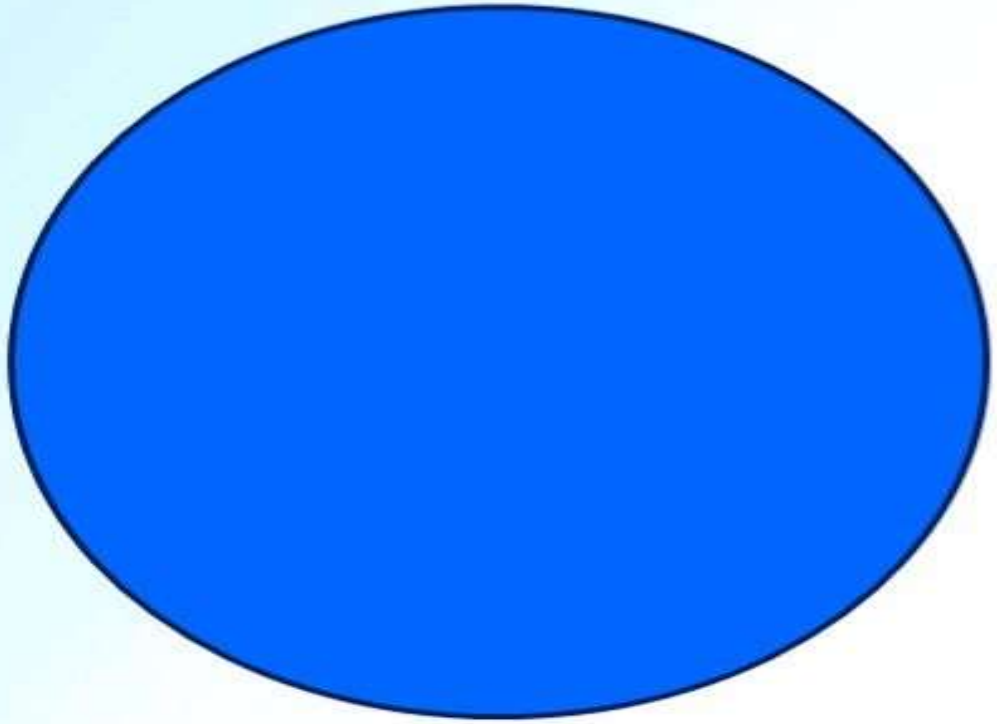

Посмотрите-ка вокруг!
Пальчиком рисуем *КРУГ*.
Куклы были вместе в ряд,
А теперь в кругу сидят.

Наше солнышко в окне -
Золотой круг в вышине.
Круглый мячик здесь лежит,
В ручки к вам он поспешит.

ВСЕ ЭТИ ПРЕДМЕТЫ ПОХОЖИ НА КРУГ. НАЗОВИ ИХ .

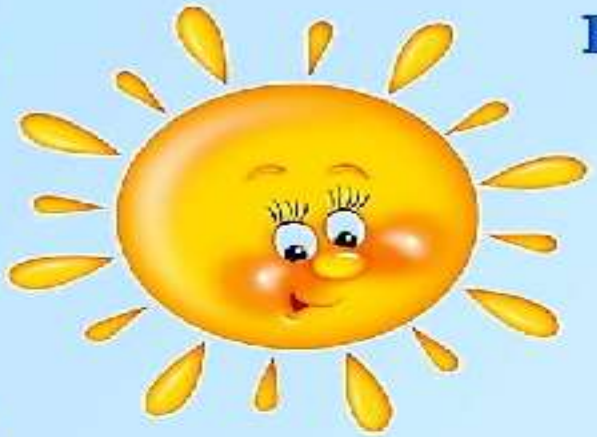

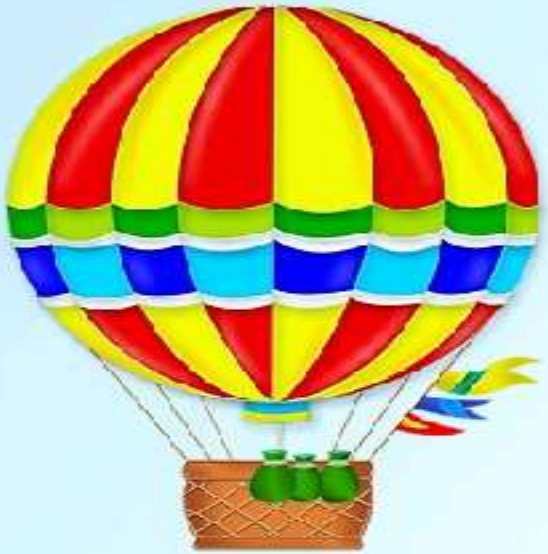

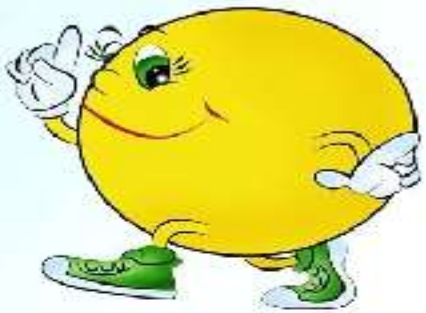

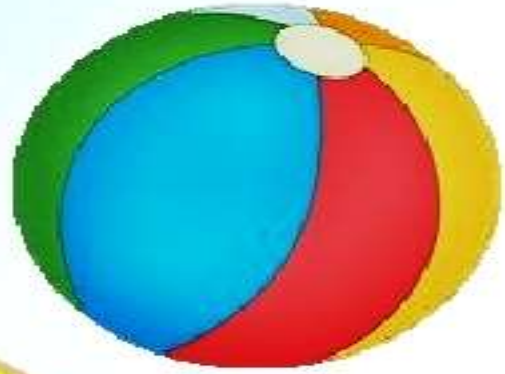

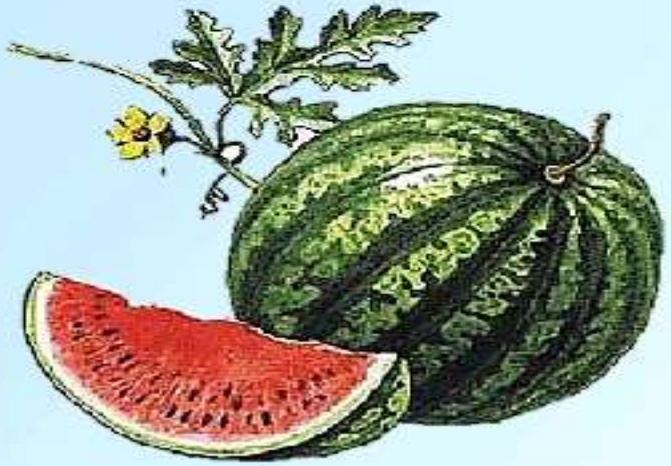

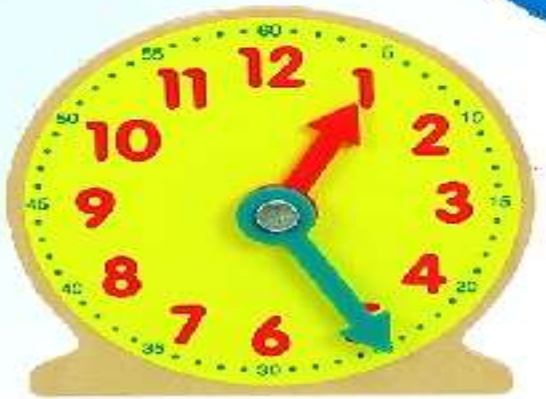

КВАДРАТ

Познакомьтесь, вот ***КВАДРАТ***!
Он знакомству очень рад!
В нём угла уже четыре,
Нет его ровнее в мире:

Стороны четыре в нём,
Две скрепляются углом.
Круг в нем может разместиться,
В куб он сможет превратиться.

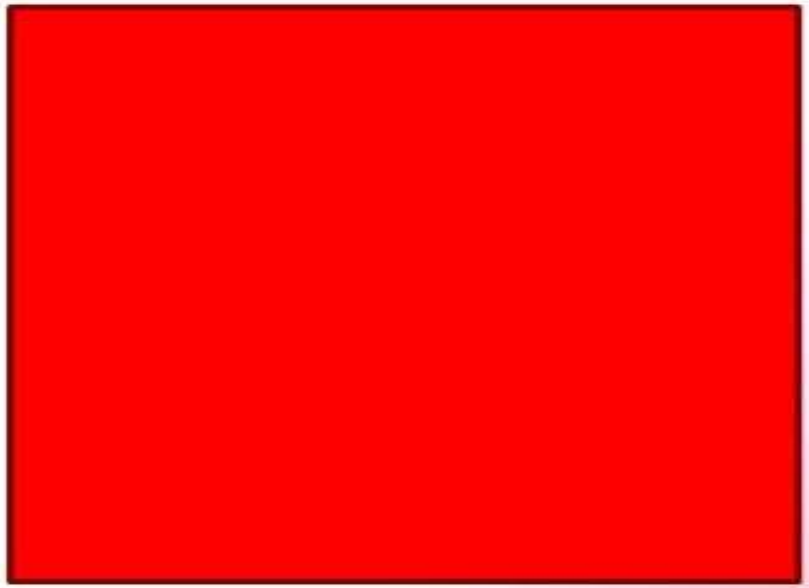

ВСЕ ЭТИ ПРЕДМЕТЫ ПОХОЖИ НА КВАДРАТ. НАЗОВИ ИХ .

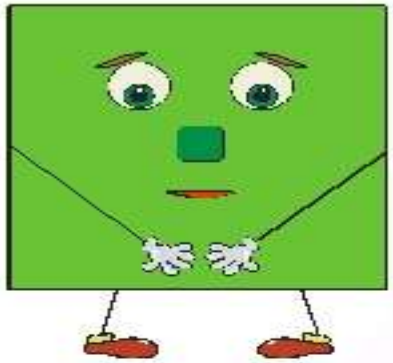

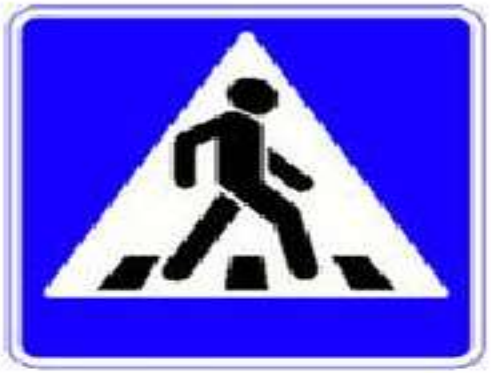

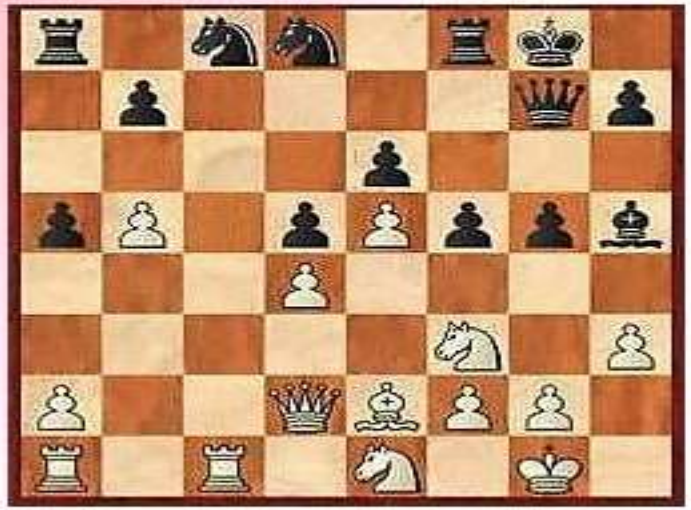

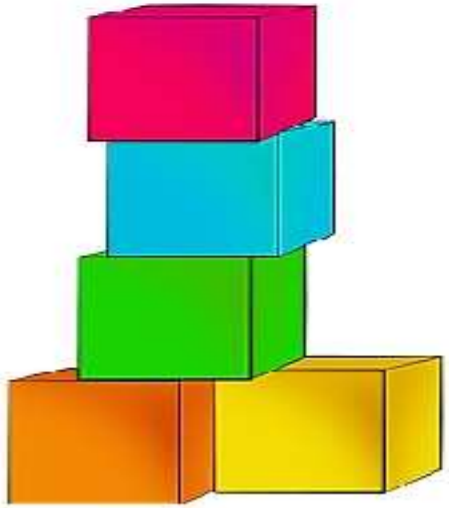

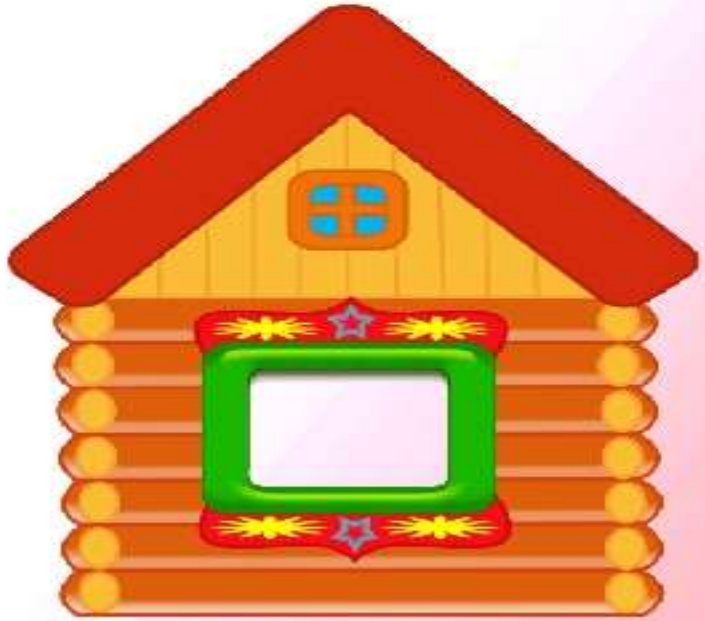

ПРЯМОУГОЛЬНИК

Растянули мы квадрат
И представили на взгляд,
На кого он стал похожим
Или с чем-то очень схожим?
Не кирпич, не треугольник -
Стал квадрат
ПРЯМОУГОЛЬНИК.

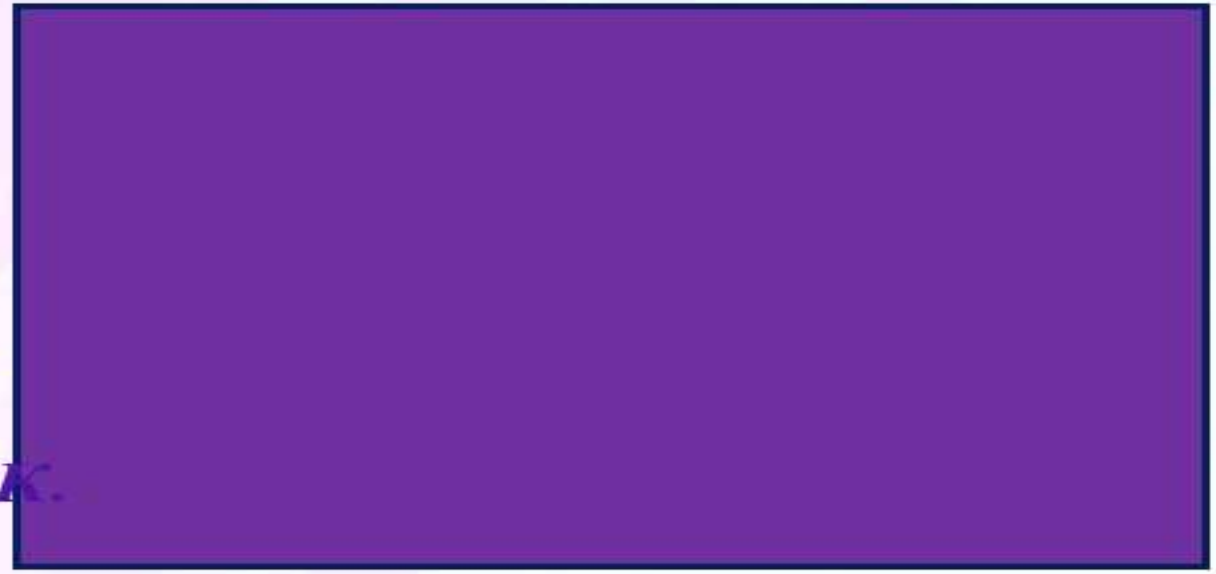

ВСЕ ЭТИ ПРЕДМЕТЫ ПОХОЖИ НА ПРЯМОУГОЛЬНИК. НАЗОВИ ИХ .

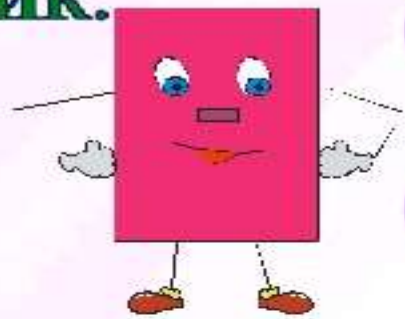

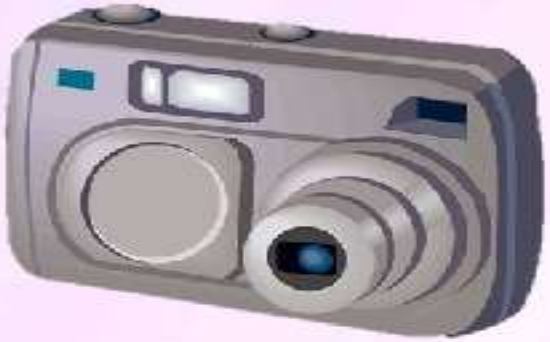

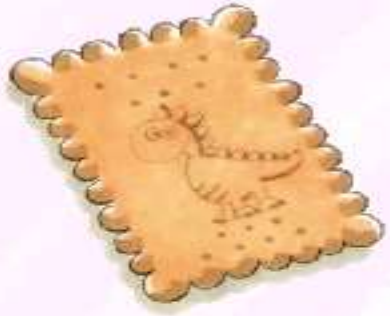

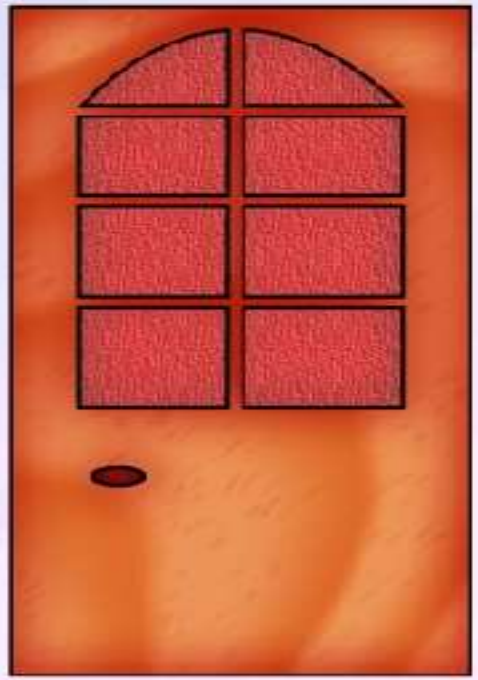

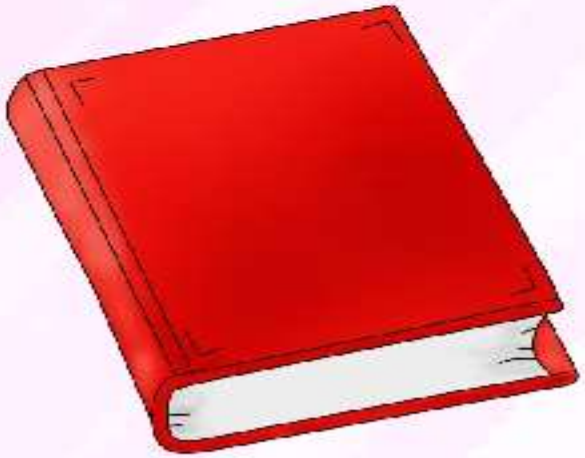

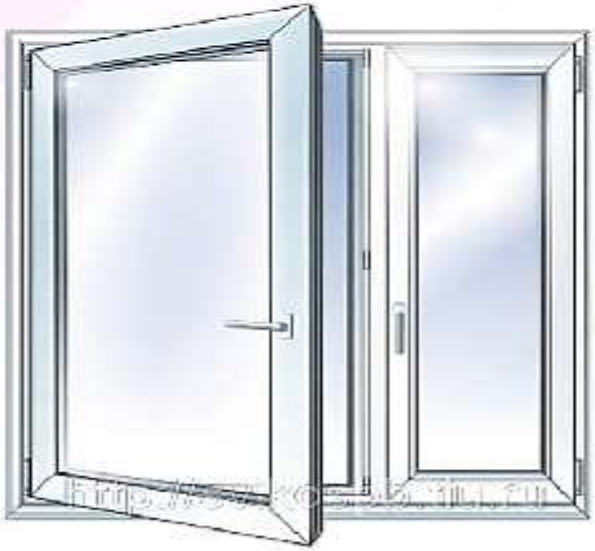

ОВАЛ

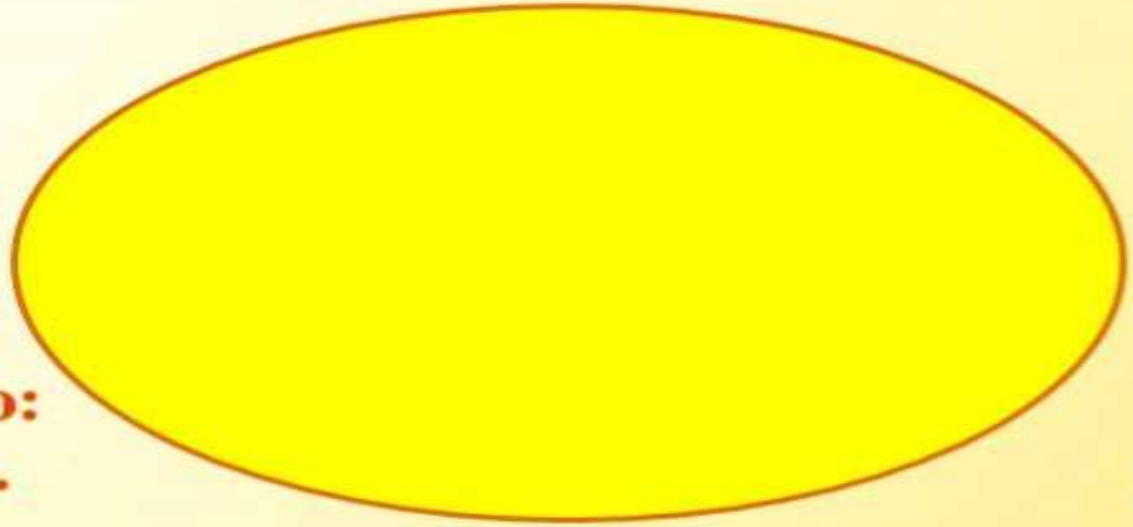

Вот овальный огуречик,
Из него и человечек
Получиться может ловко:
Ручки, ножки и головка.

Наш *ОВАЛ* нам сделать просто:
Круг растянем – больше роста.
Нет углов и нет сторон,
Очень вытянутый он.

ВСЕ ЭТИ ПРЕДМЕТЫ ПОХОЖИ НА ОВАЛ. НАЗОВИ ИХ .

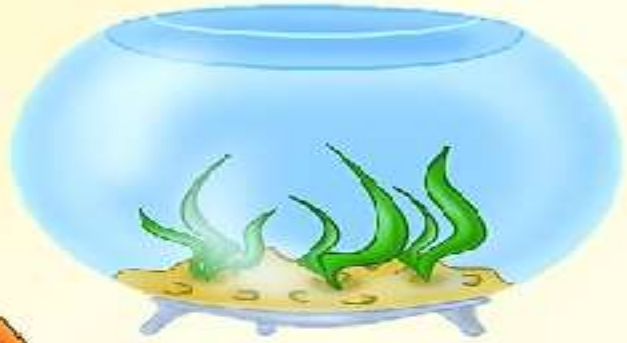

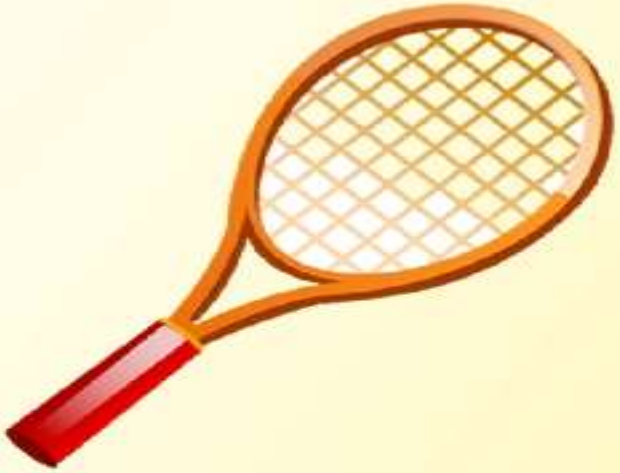

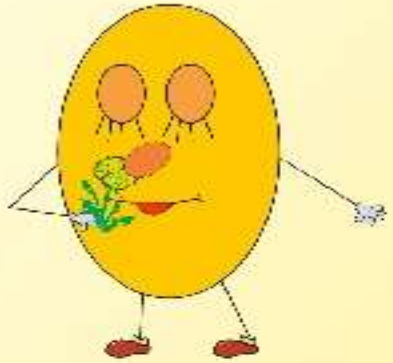

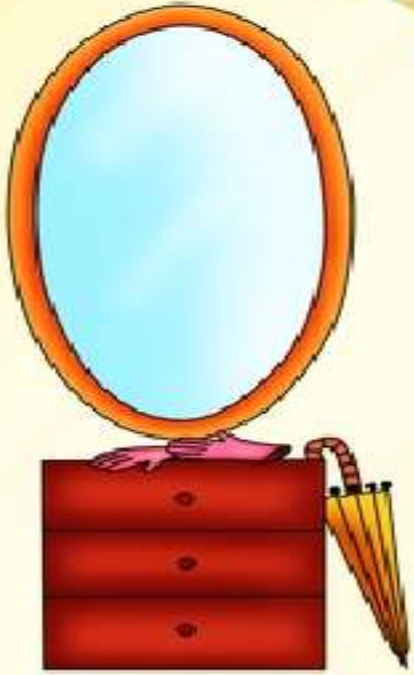

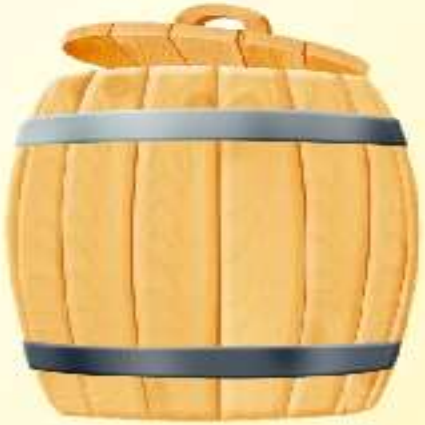

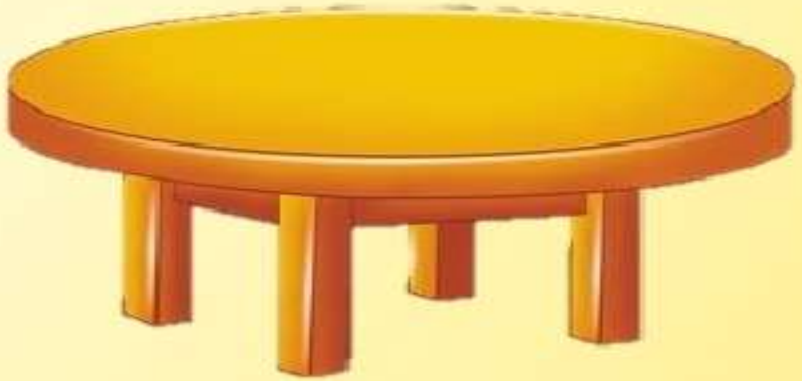

КАКАЯ ФИГУРА ЛИШНЯЯ?

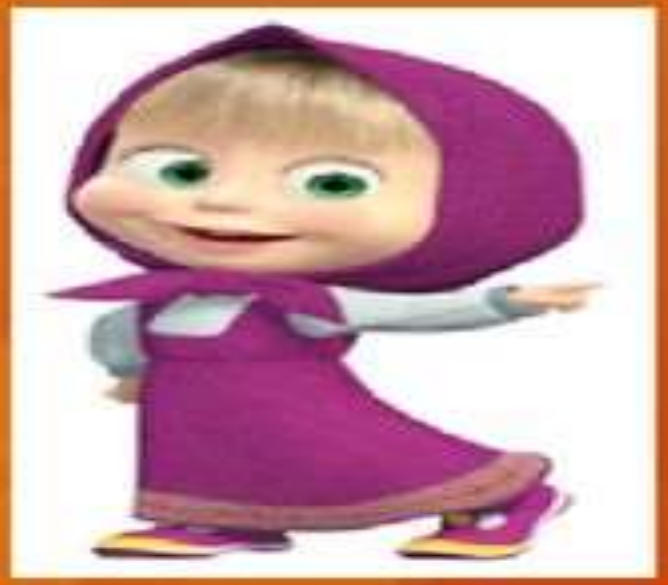

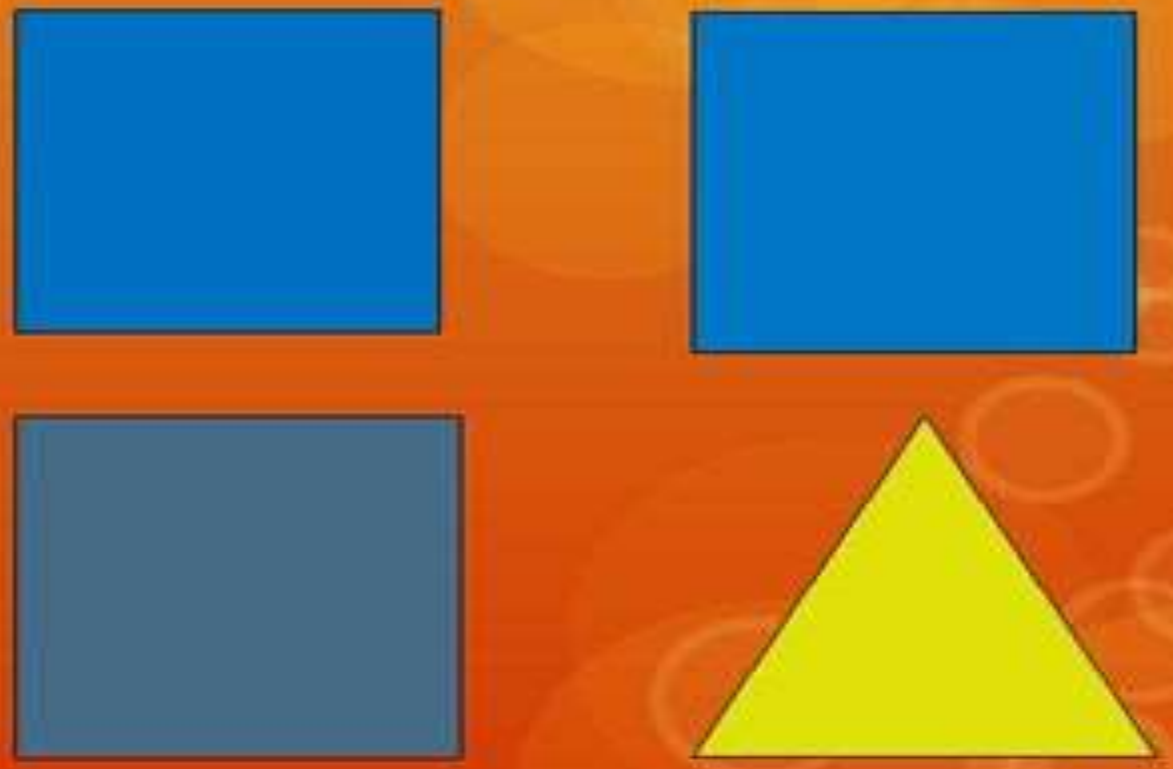

Помоги Маше найти лишнюю фигуру

Убери лишнюю фигуру

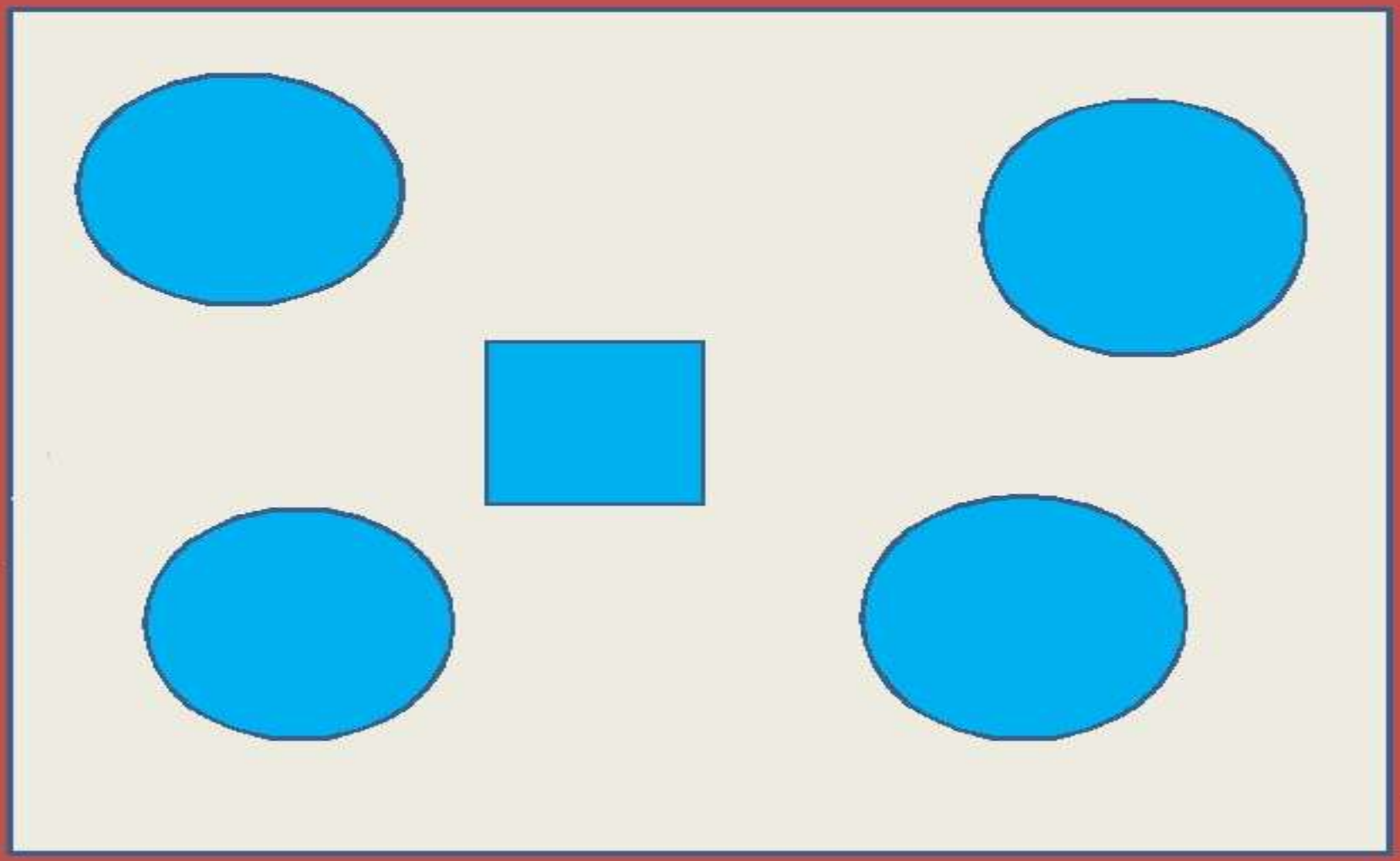

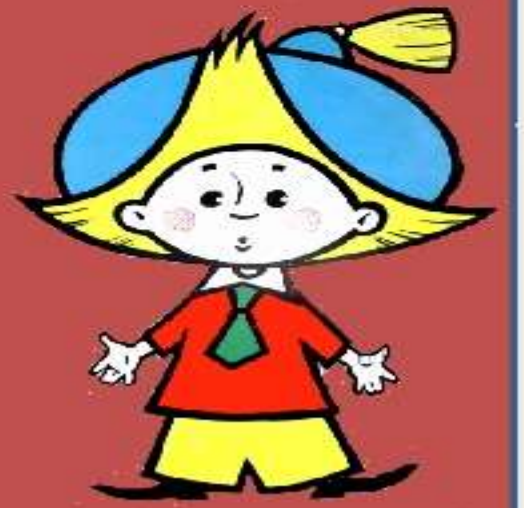

Назови геометрические фигуры

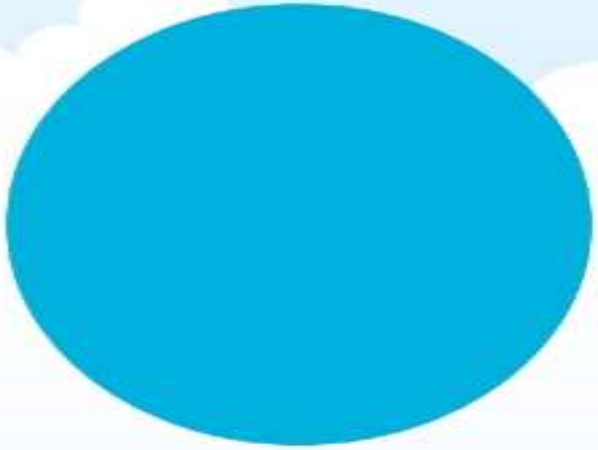

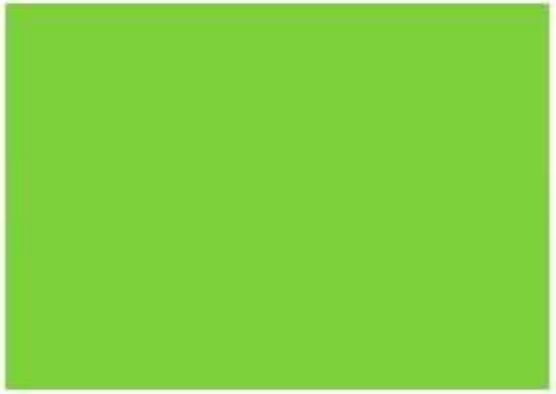

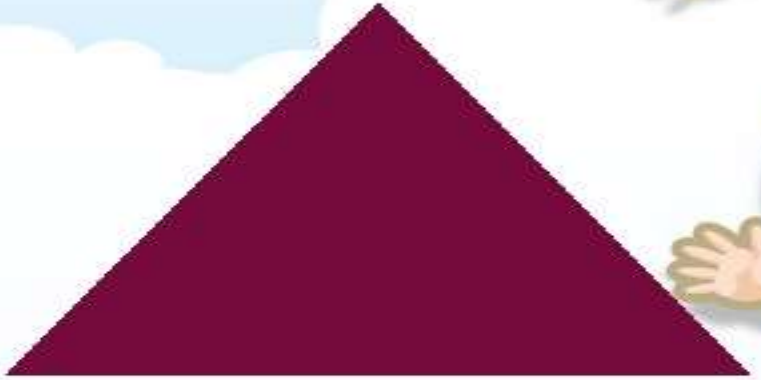

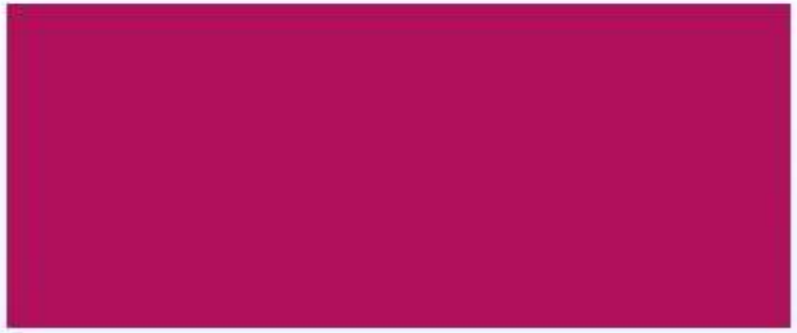

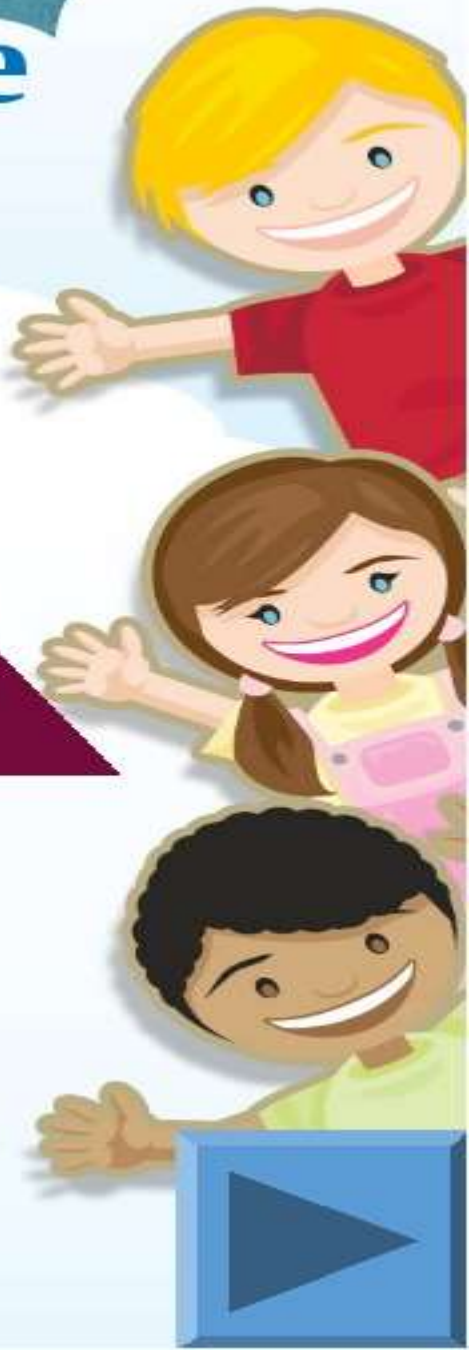

ИЗ КАКИХ ФИГУР СОСТОИТ КАРТИНКА

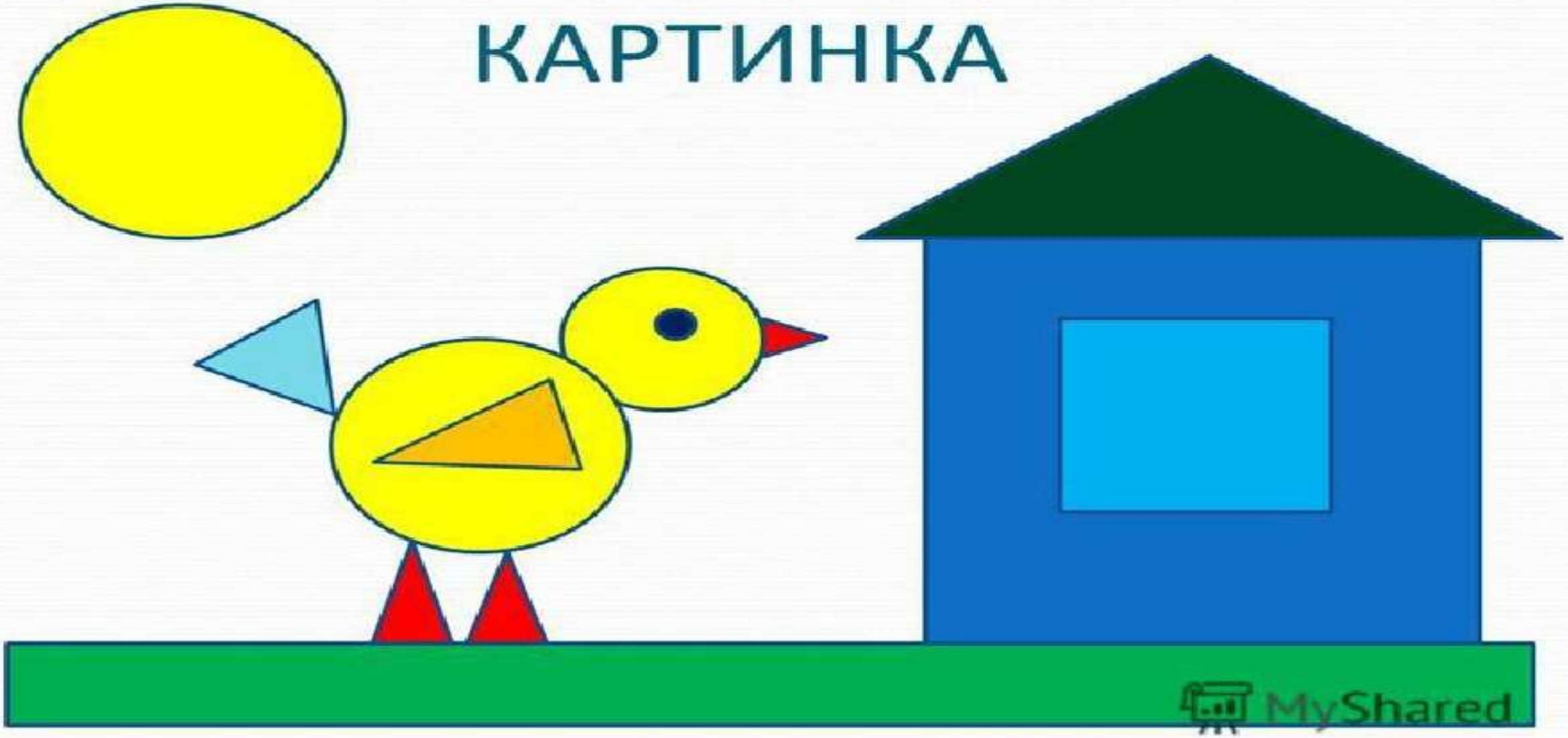

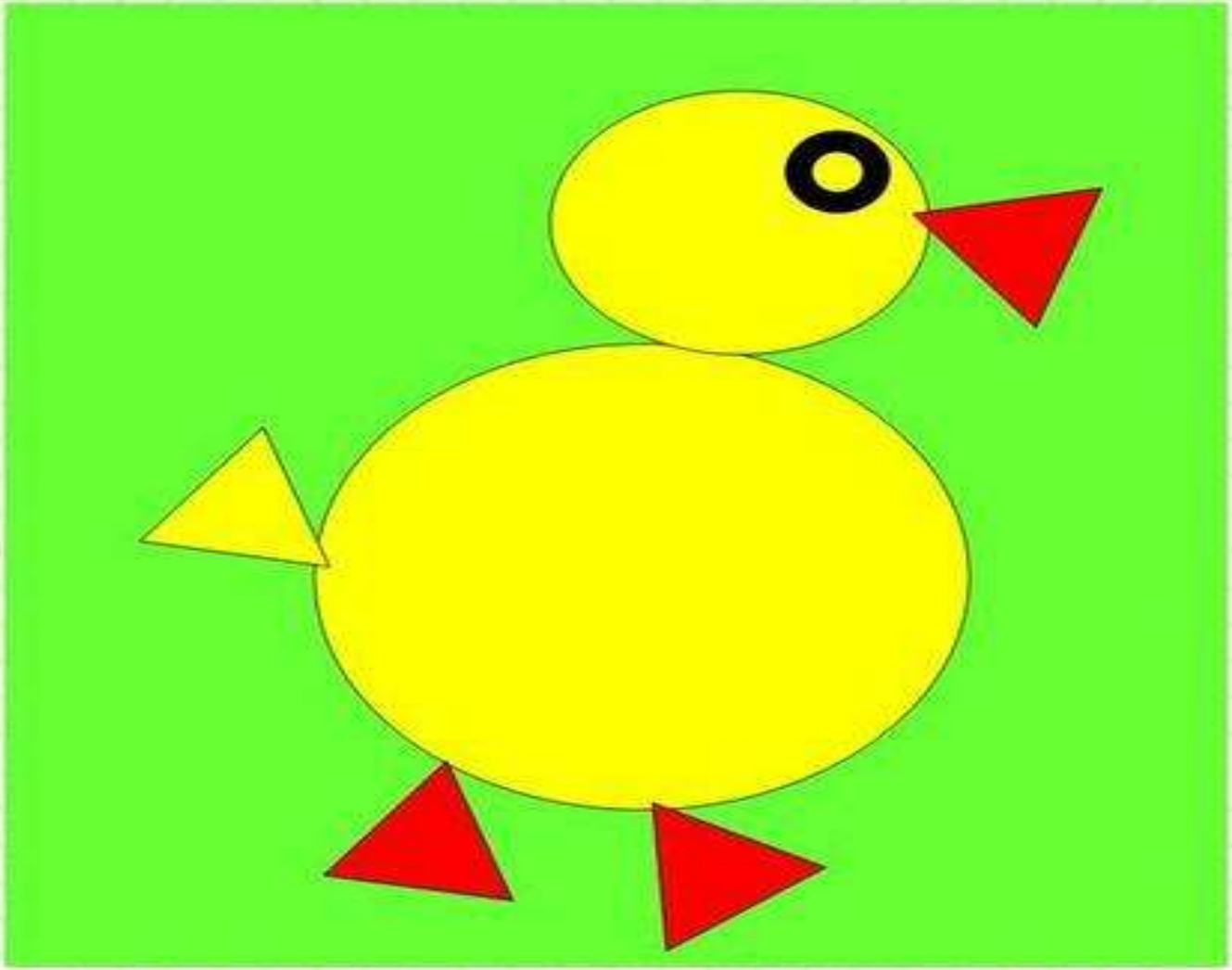

Рассмотри картинку. Какие геометричес кие фигуры ты видишь?

MyShared

Домашнее задание.

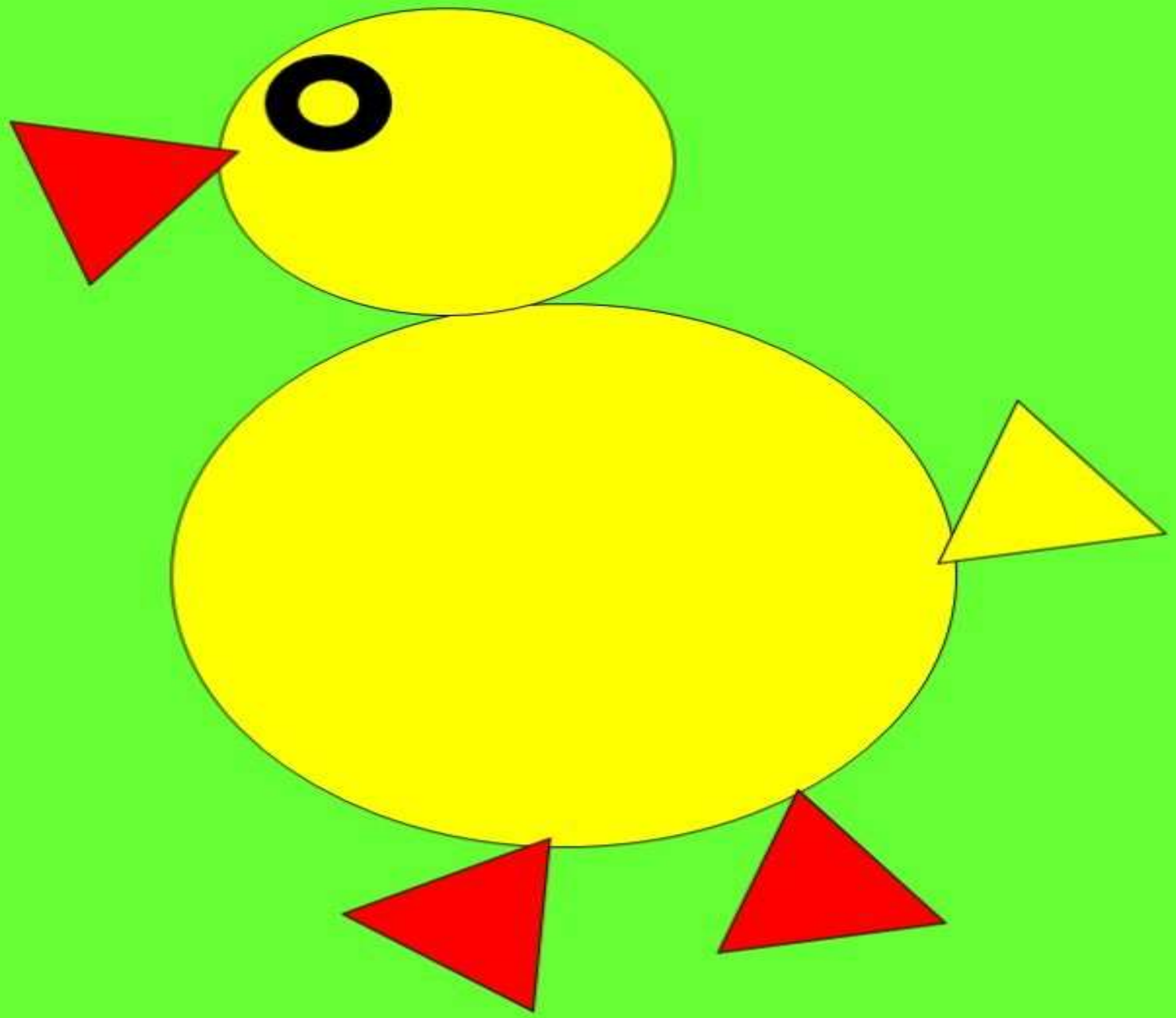

Сделать аппликацию цыплёнка из геометрических фигур.

Молодцы!
Спасибо за работу!

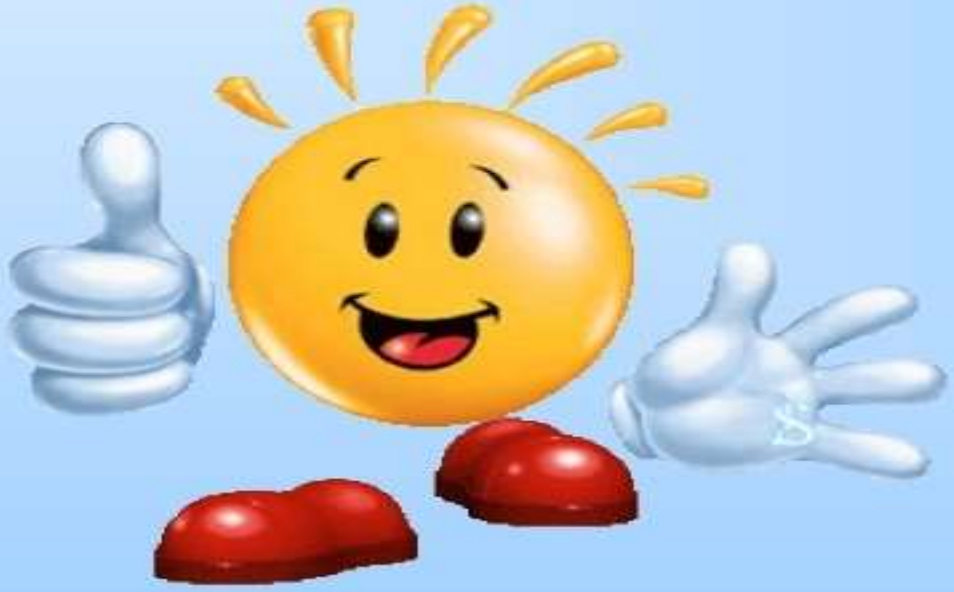