Понятие движения.

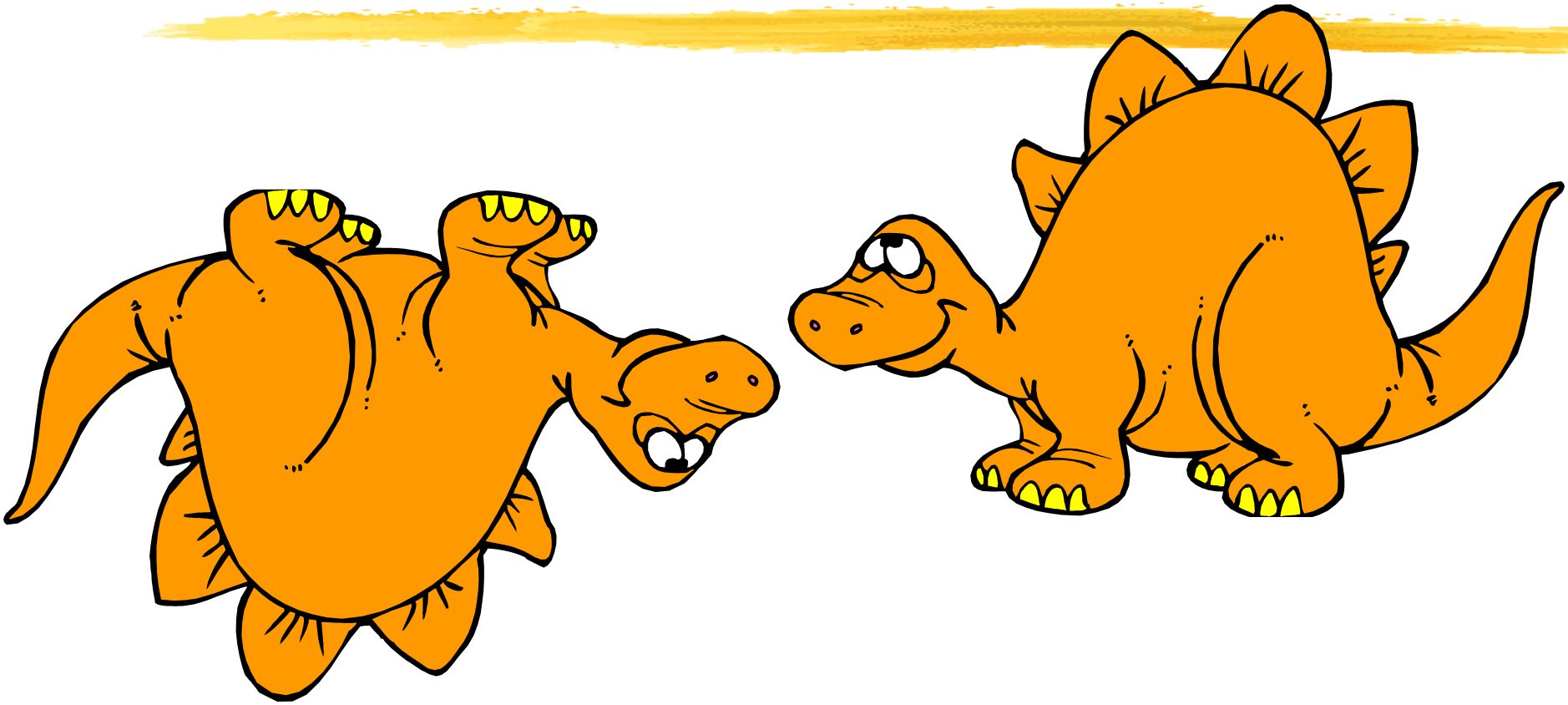

Цели урока:

- Рассмотреть осевую и центральную симметрии.

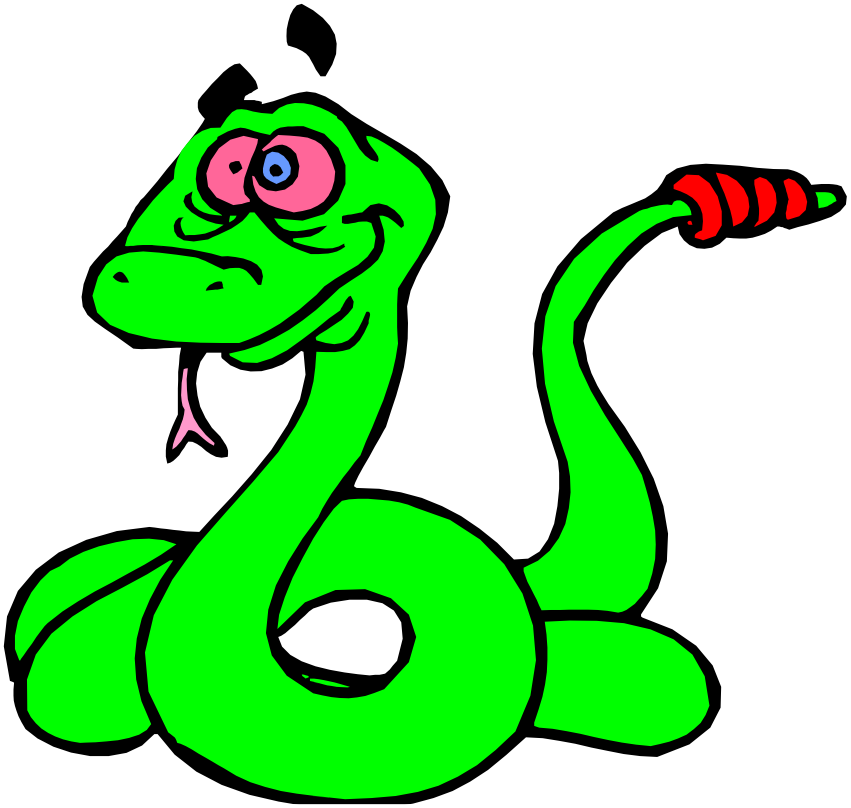

- Ввести понятие отображения плоскости на себя и движения.

Повторение.

Осевая симметрия.

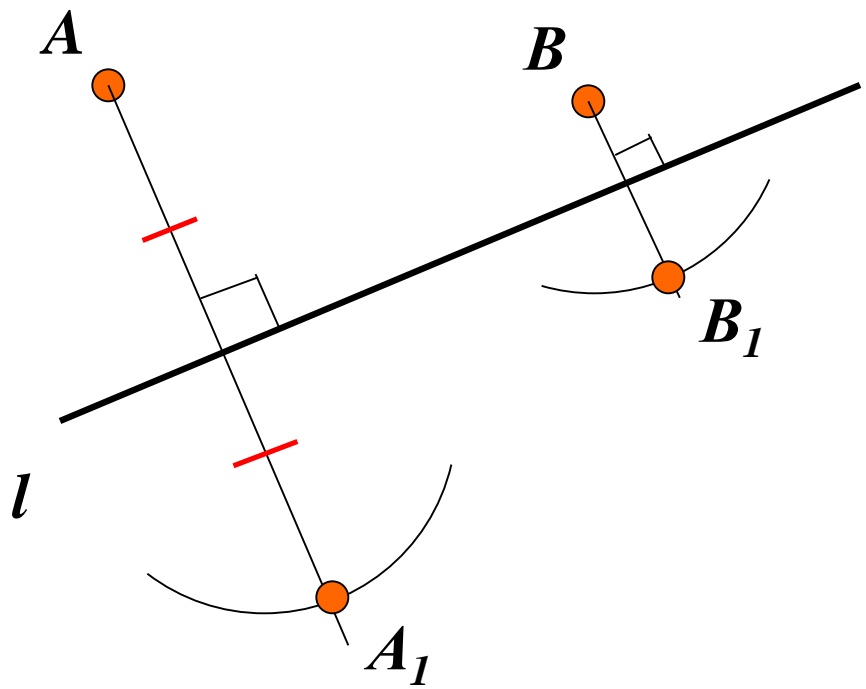

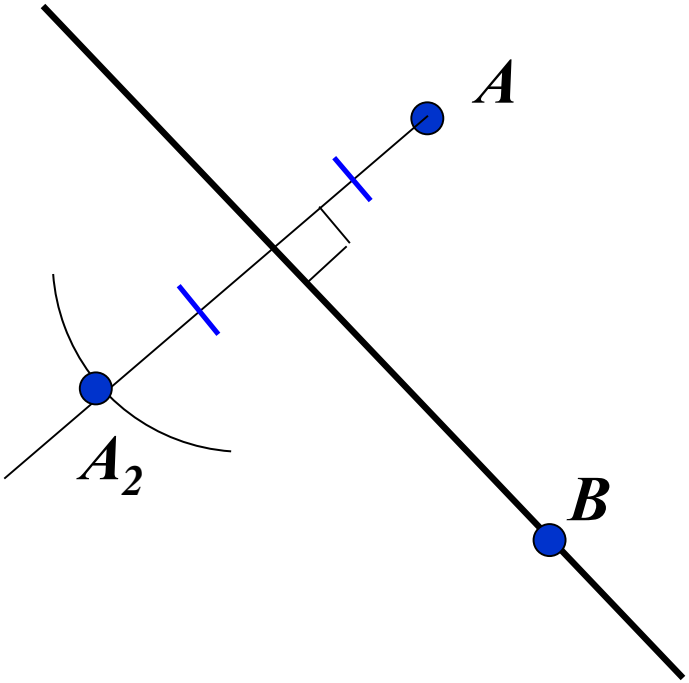

- Постройте точки симметричные А и В относительно прямой l.

Повторение.

Осевая симметрия.

- Постройте фигуры, симметричные данным относительно оси l.

Вариант 1. №1	Вариант 2. №1
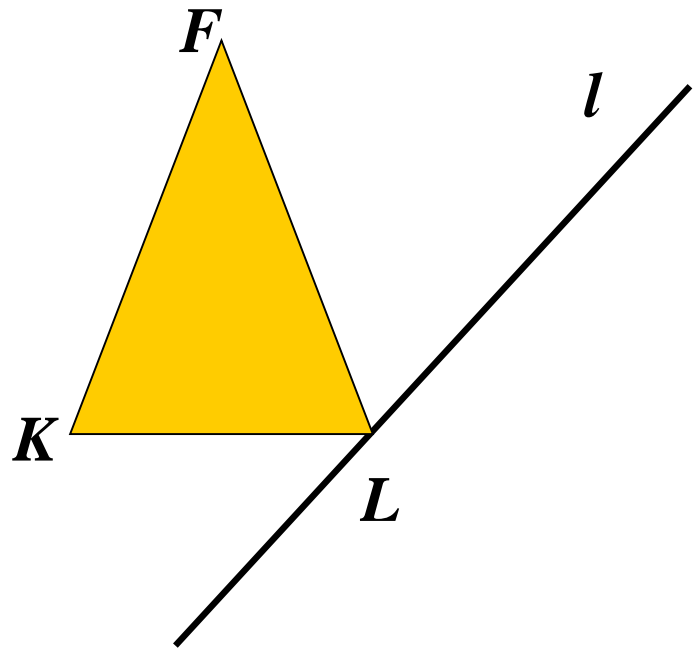	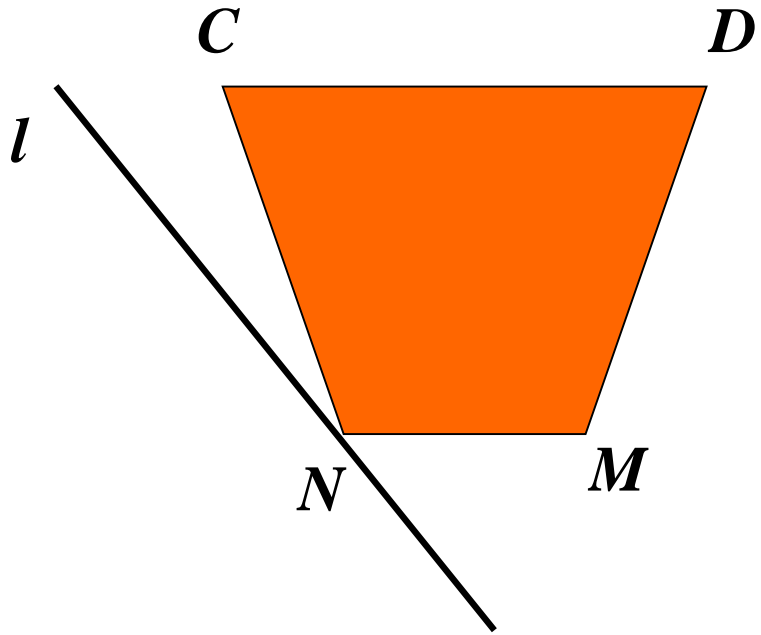

Ответьте на вопросы:

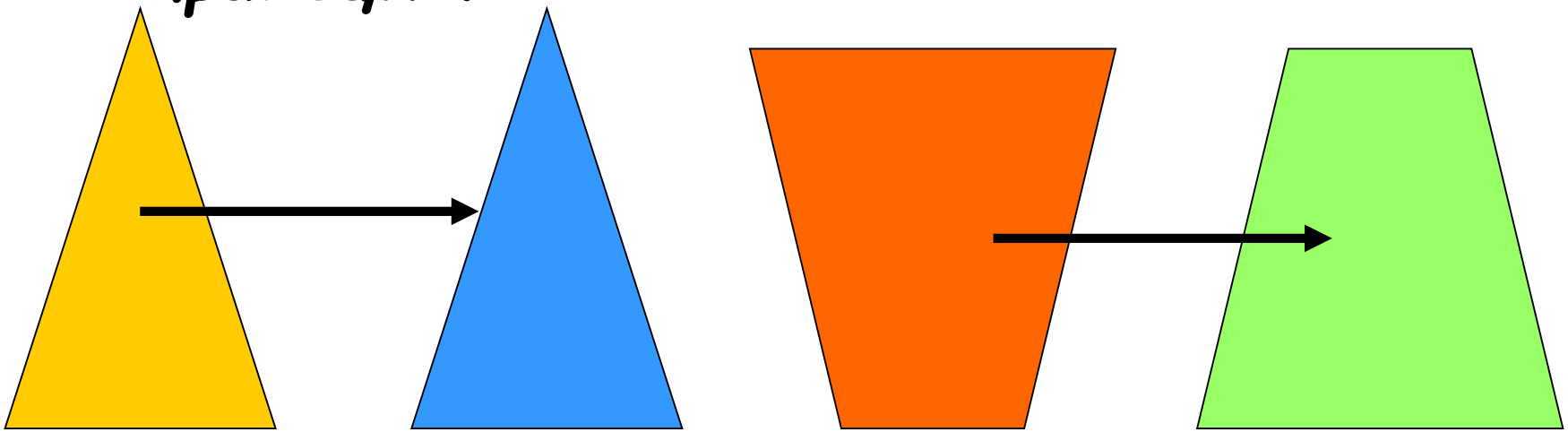

- В какую фигуру отобразился треугольник?
- В какую фигуру отобразилась трапеция?

- Сохранилось ли расстояние между точками?

Повторение.

Центральная симметрия.

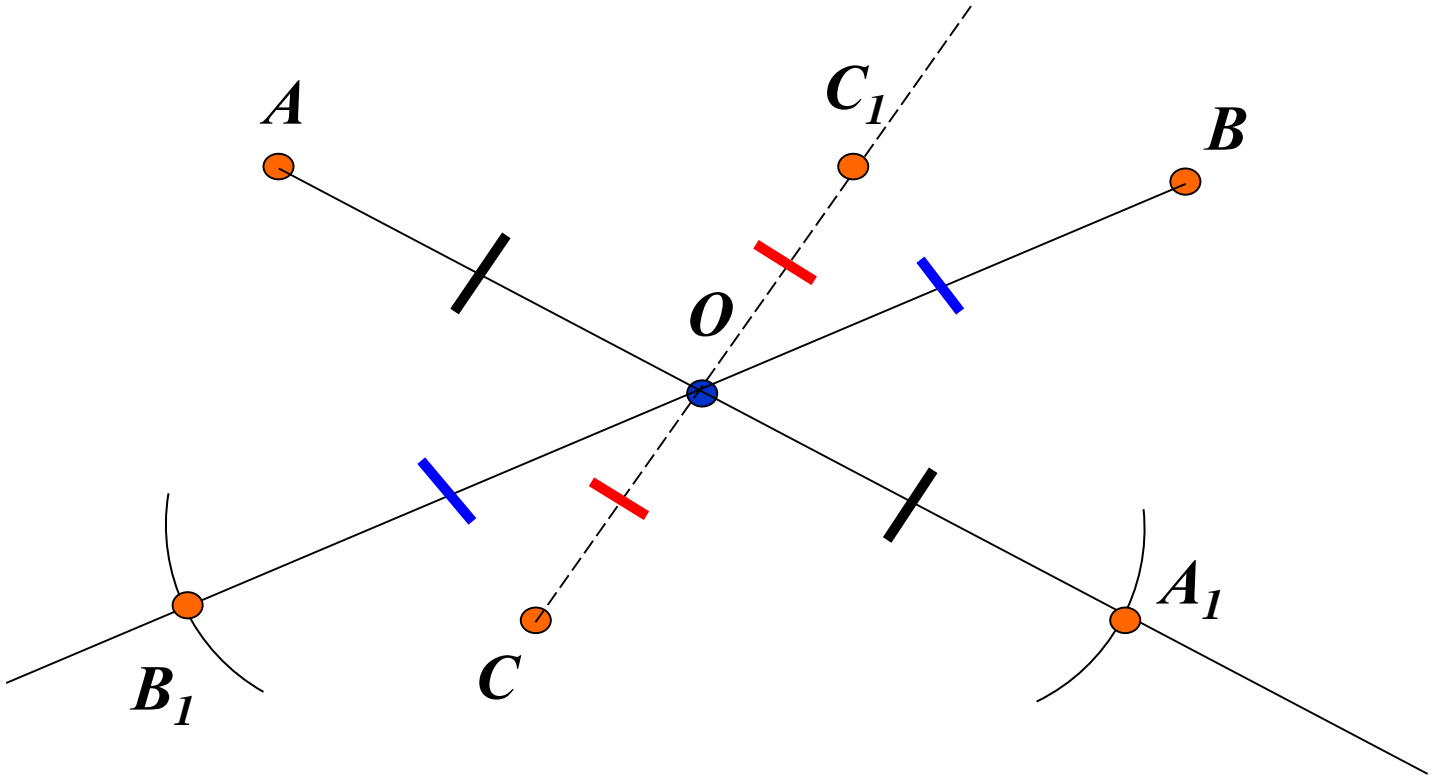

- Постройте точки, симметричные данным относительно точки О.

Повторение.

Центральная симметрия.

- Постройте фигуры, симметричные данным относительно точки О.

Вариант 1. №2	Вариант 2. №2
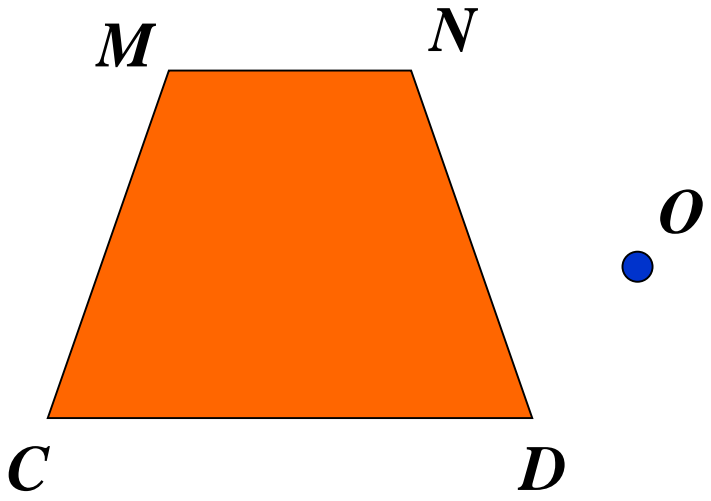	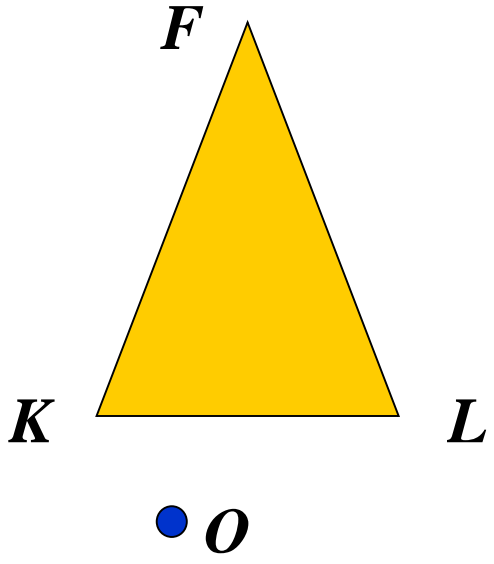

Ответьте на вопросы:

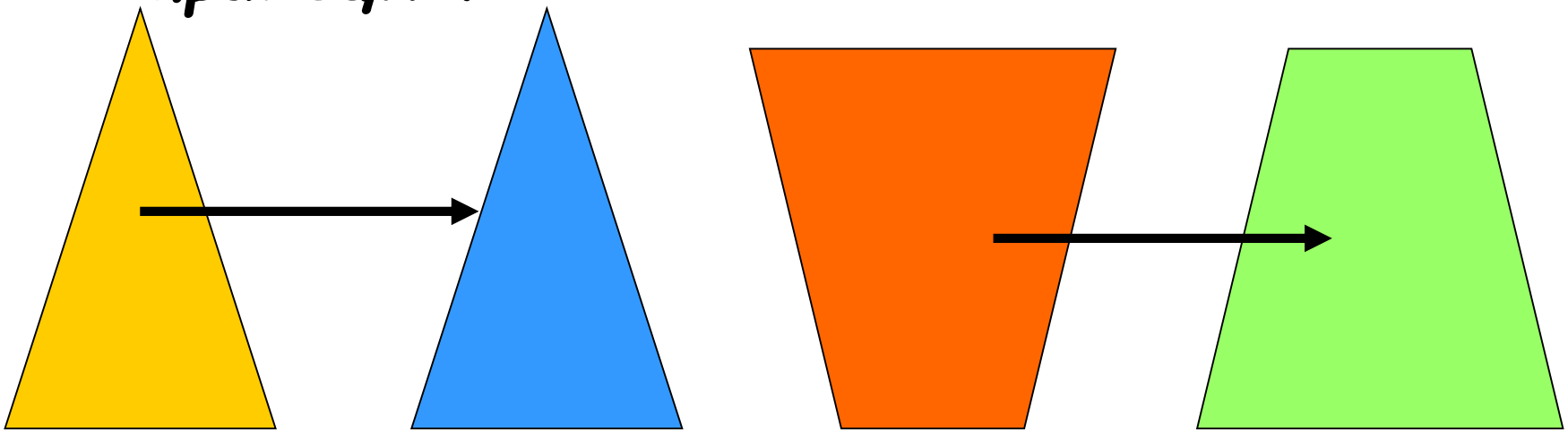

- В какую фигуру отобразился треугольник?
- В какую фигуру отобразилась трапеция?

- Сохранилось ли расстояние между точками?

Каждой точке плоскости ставится в соответствие какая-то точка этой же плоскости, причем любая точка плоскости оказывается сопоставленной некоторой точке.

Говорят, что дано отображение плоскости на себя.
(Осевая и центральная симметрии)

Отображение плоскости на себя, сохраняющее расстояние, называют <u>движением</u>

Задача 1.

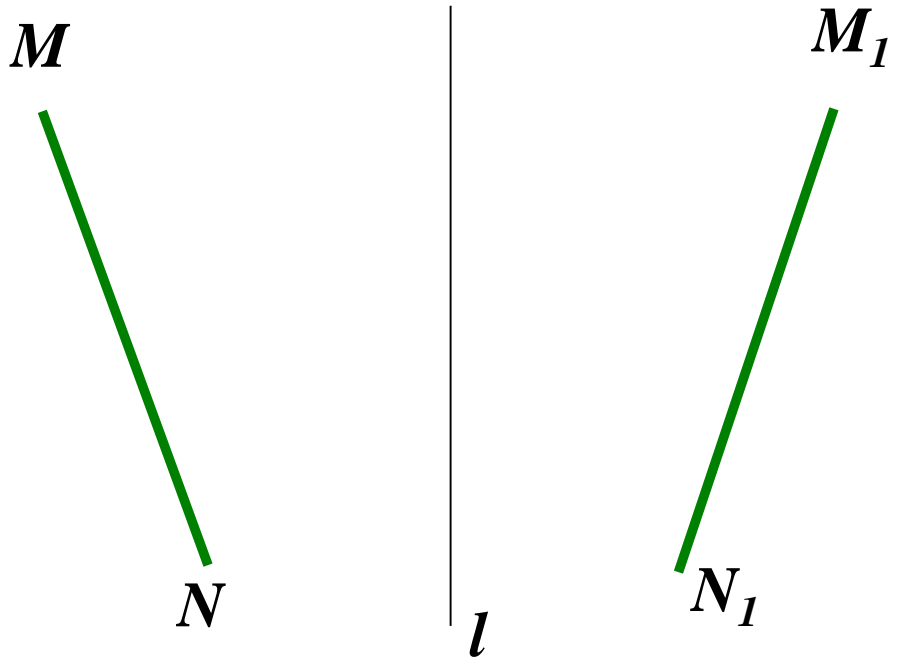

- Пусть M и N какие-либо точки, l – ось симметрии. M_1 и N_1 – точки, симметричные точкам M и N относительно прямой l. Докажите, что расстояние между точками M и N при осевой симметрии сохраняется, т.е. $MN = M_1N_1$.

Задача 1.

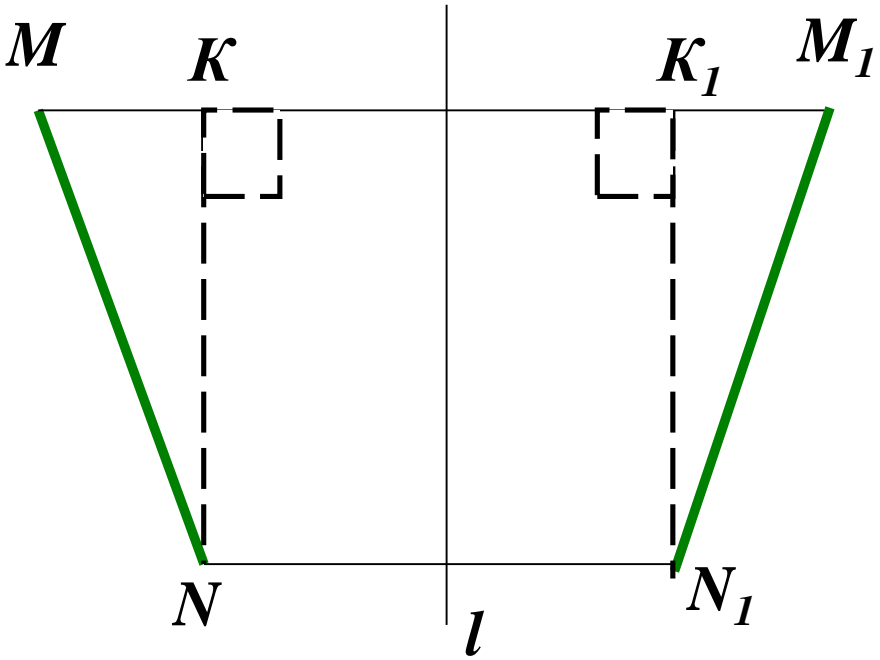

Подсказки:

1. Из точек N и N_1 опустите перпендикуляры на прямую MM_1
2. Докажите, что $\Delta MNK = \Delta M_1N_1K_1$.
3. Докажите, что $MN = M_1N_1$.

Задача 2. (№3)

- Докажите, что центральная симметрия есть движение.
- **Подсказки:**

1) Возьмите точки M и N и O – центр симметрии.
2) Постройте точки M_1 и N_1 относительно точки O.
3) Докажите, что $\Delta OMN = \Delta OM_1N_1$.
4) Докажите, что $MN = M_1N_1$.

Отображение плоскости на себя, сохраняющее расстояние, называют <u>движением</u>

Удачи!

Домашнее задание:

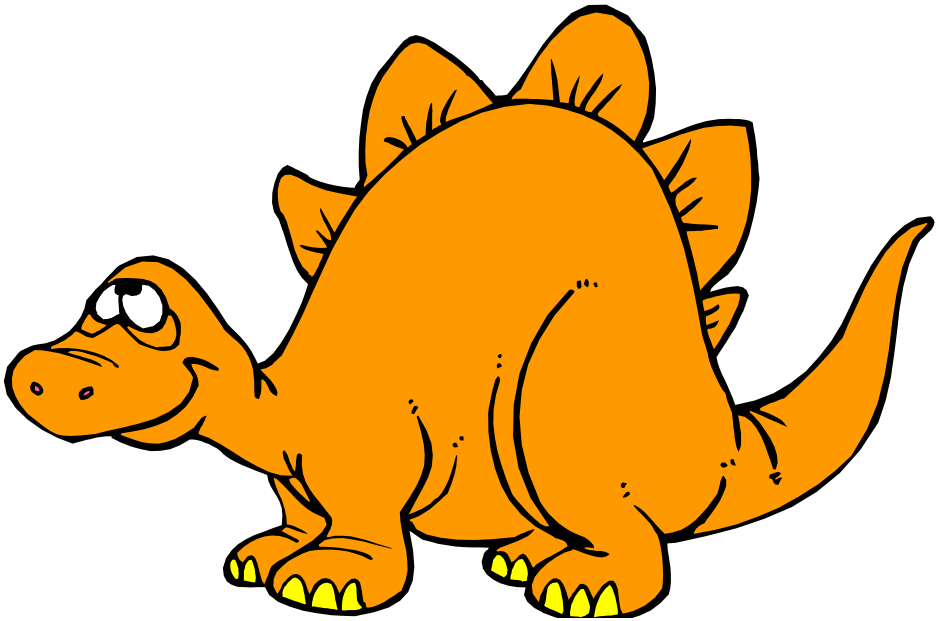

Пп. 113, 114;
№№ 1148, 1149.