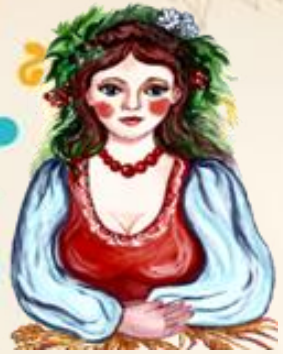

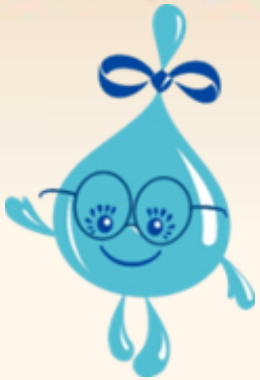

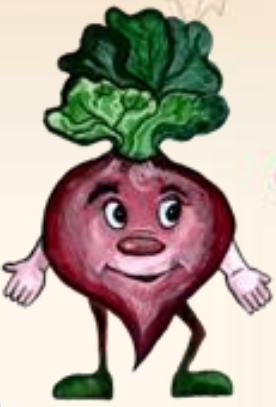

ВЕСЁЛАЯ МАТЕМАТИКА С ПЕРСОНАЖАМИ РЕГИОНАЛЬНОЙ ПРОГРАММЫ «ВСЕ ПРО ТО, КАК МЫ ЖИВЕМ»

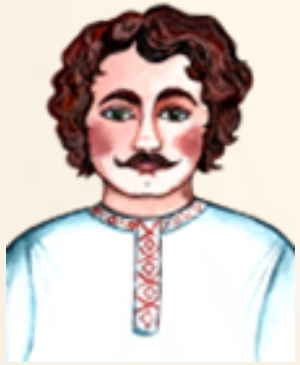

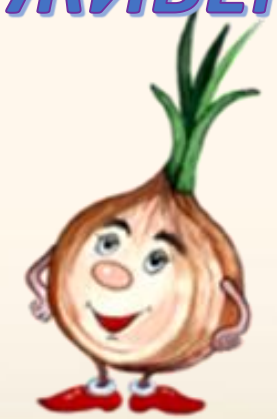

КОЛИЧЕСТВО, СЧЕТ С САМ САМЫЧЕМ

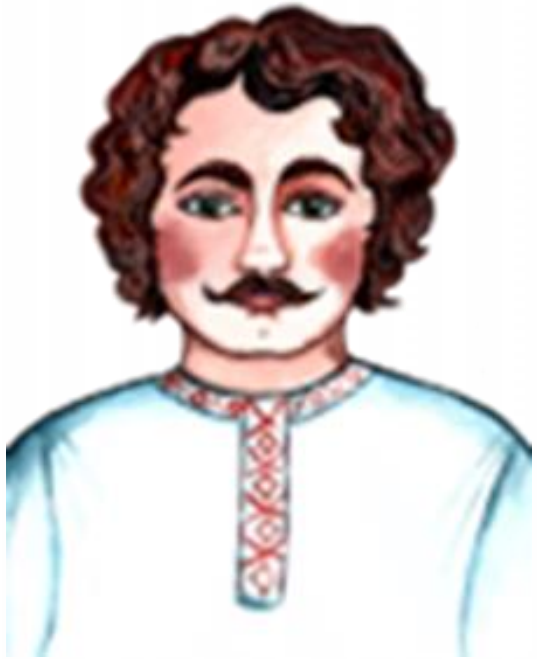

НУ, ЧТО ПОСЧИТАЕМ ?

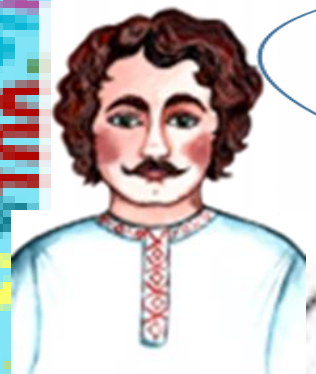

ВПИШИ ПРОПУЩЕННЫЕ ЦИФРЫ

1 ... 3 ... ... 6 7 10

1 ... ... 4 5 ... ... 8 ... 10

10 ... 8 ... ... 5 ... 3 ... 1

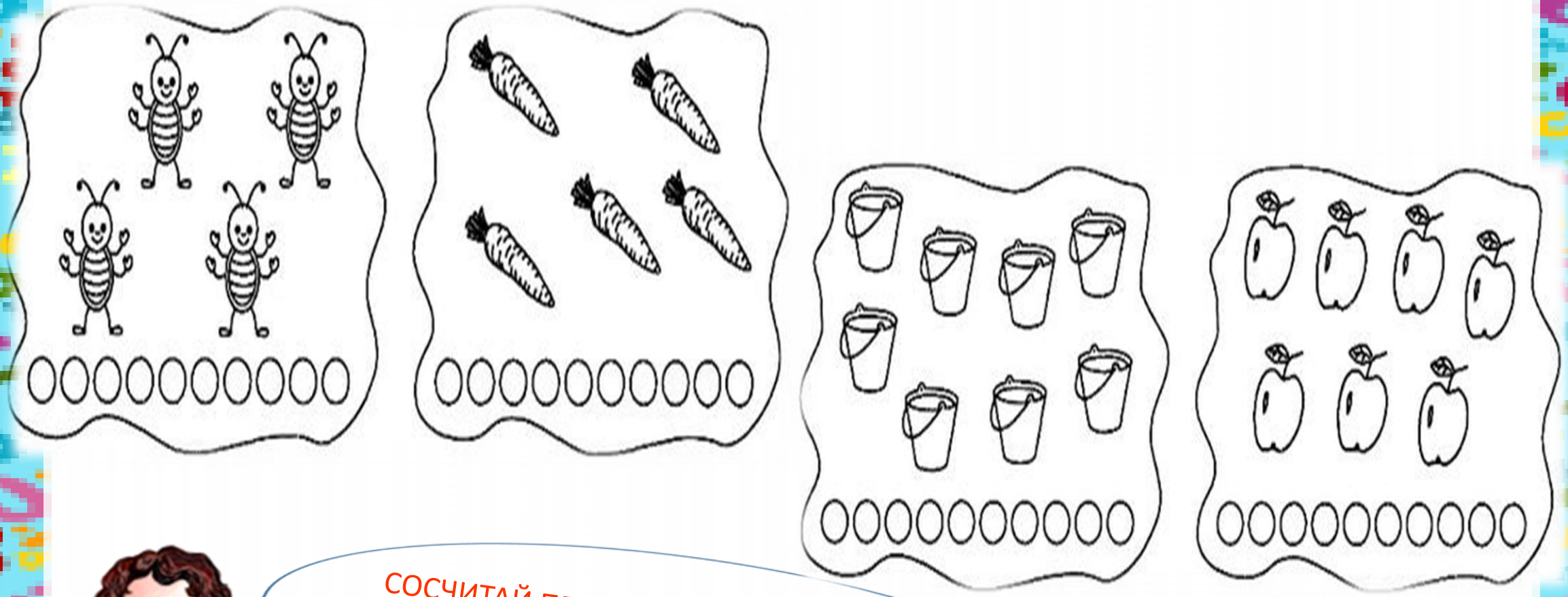

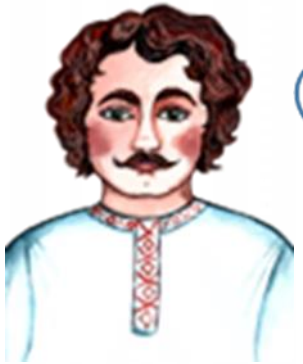

СОСЧИТАЙ ПРЕДМЕТЫ В КАЖДОЙ ГРУППЕ
И ЗАКРАСЬ СТОЛЬКО ЖЕ КРУЖОЧКОВ
ПОД РИСУНКАМИ

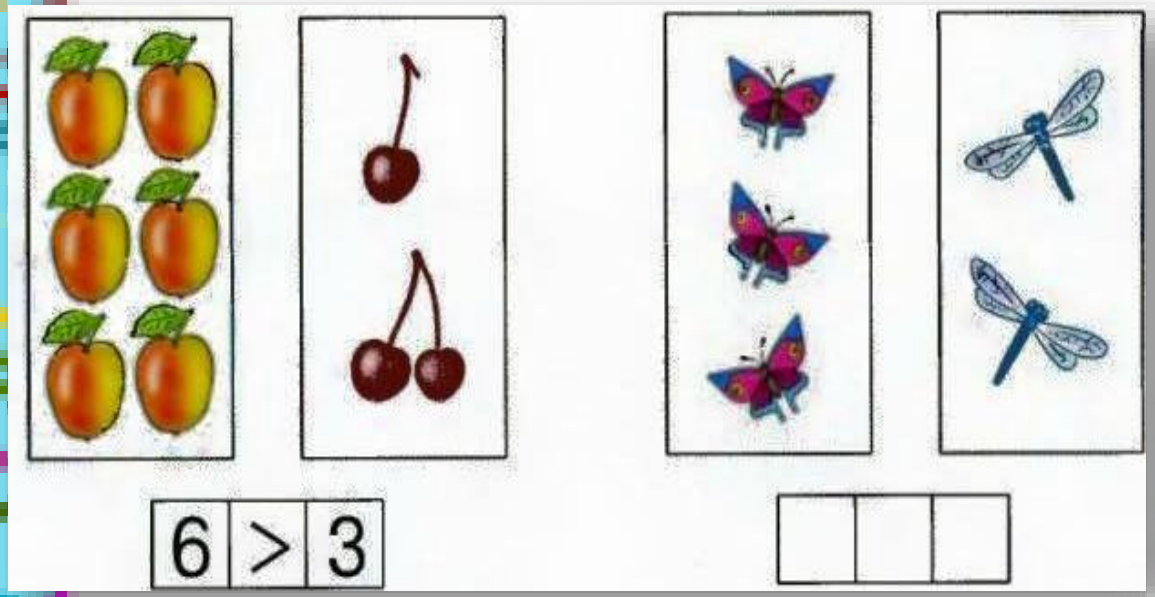

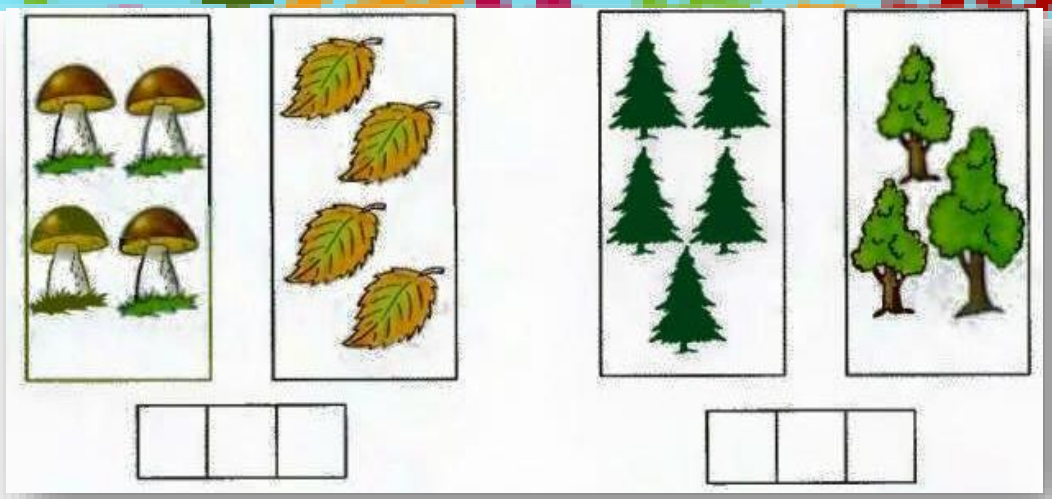

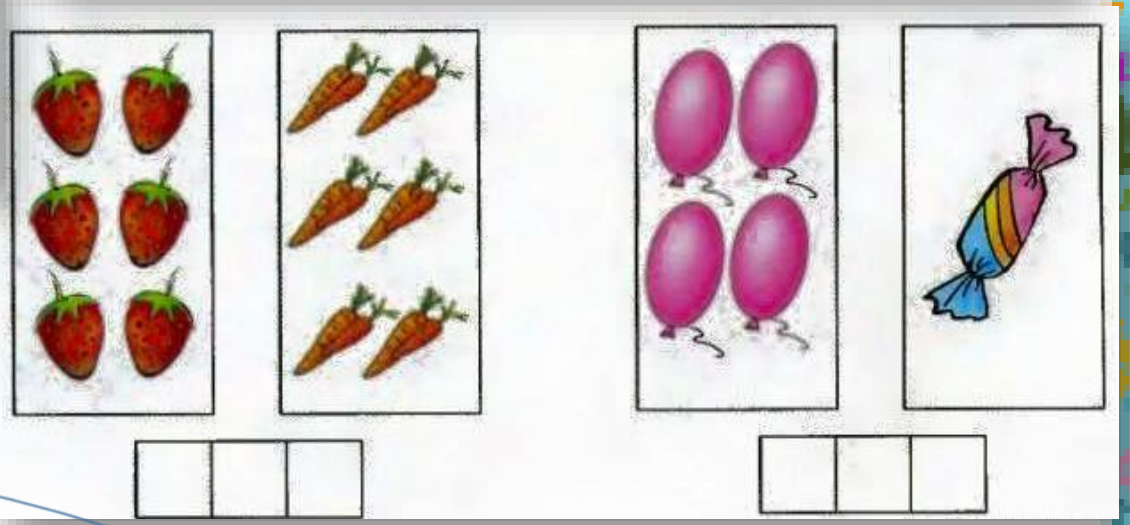

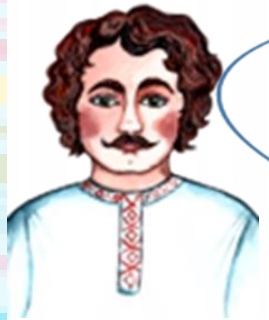

ПОСЧИТАЙ И СРАВНИ

ВЕЛИЧИНА

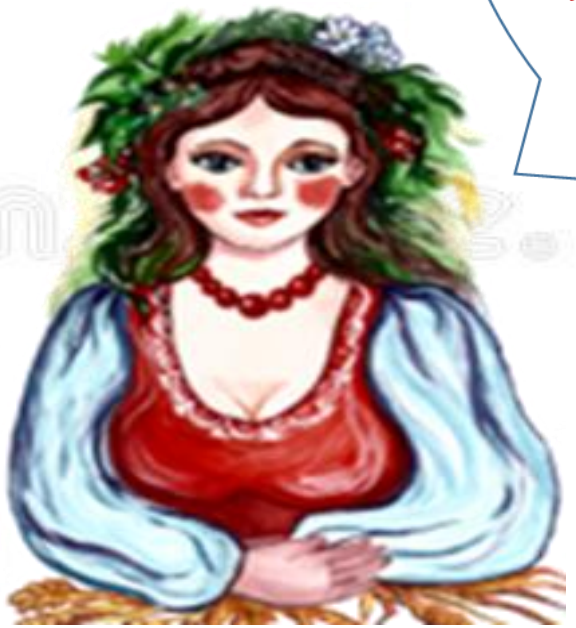

Ну что, попробуем измерить?

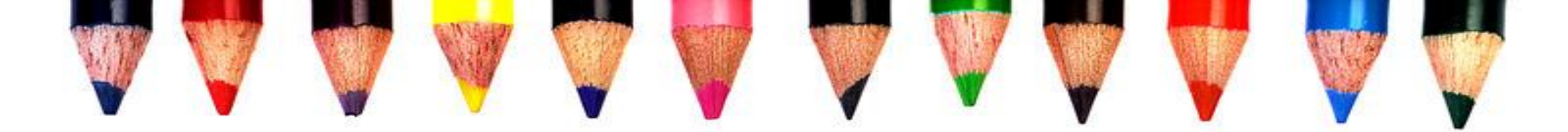

Найди деревья от самого высокого до самого низкого . Поставь номера по порядку

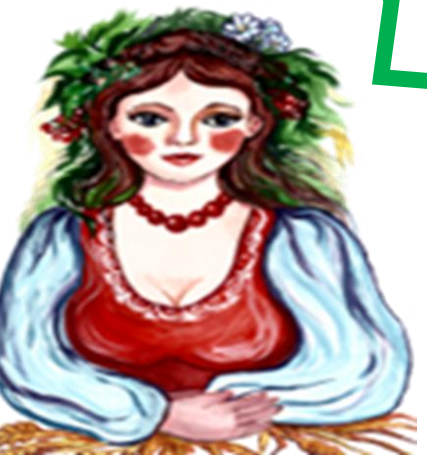

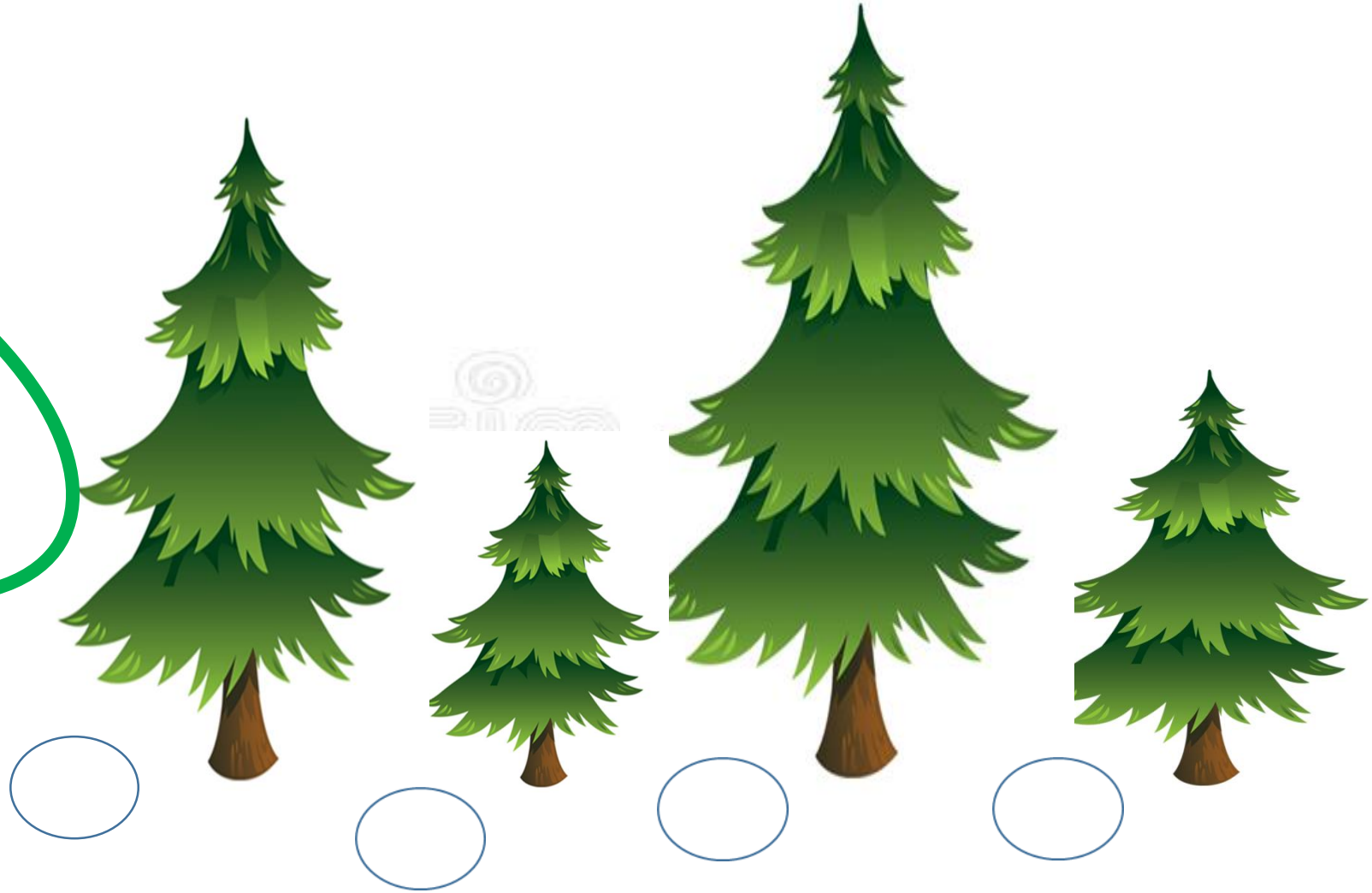

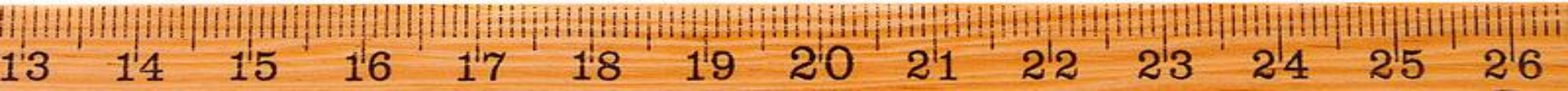

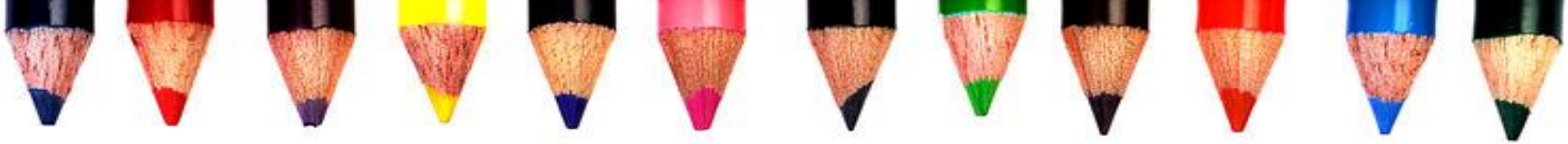

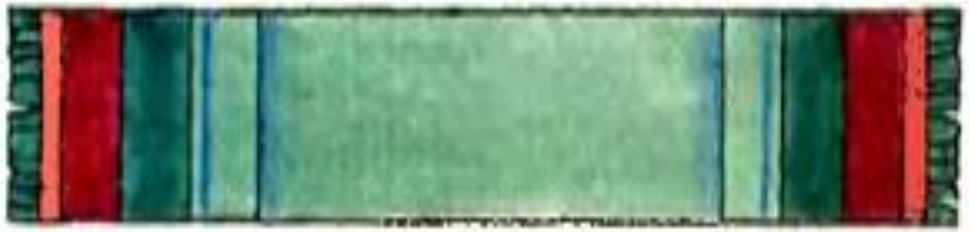

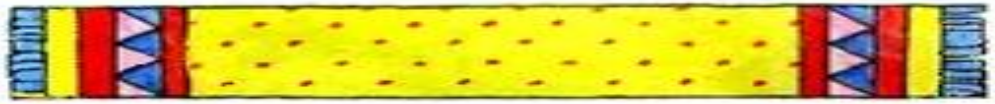

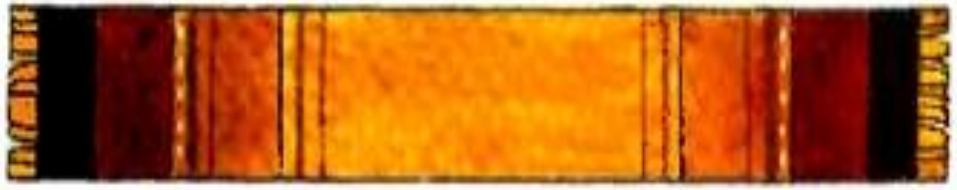

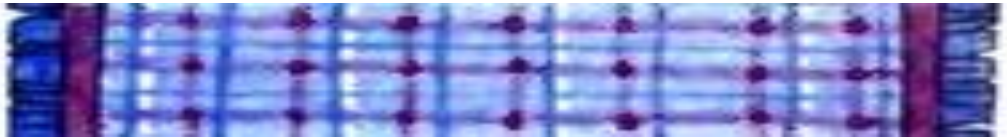

Найди шарф от самого широкого до самого узкого . Поставь номера по порядку.

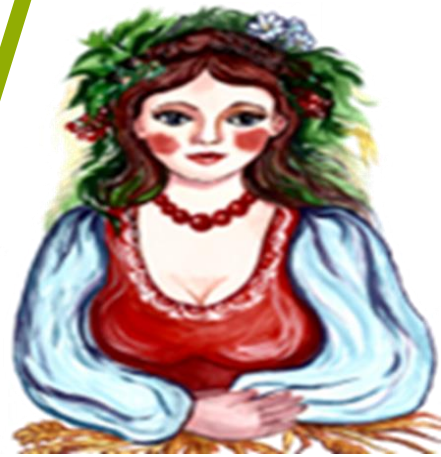

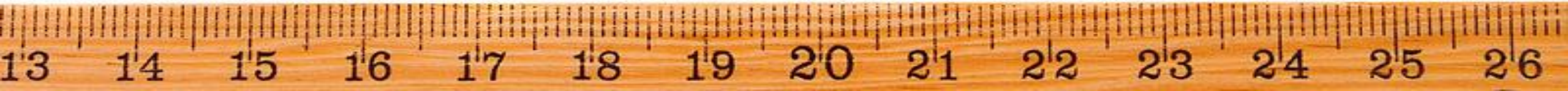

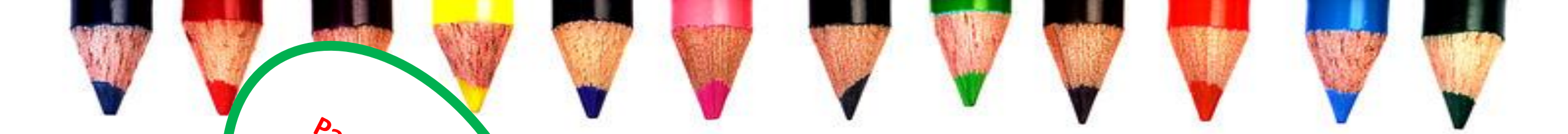

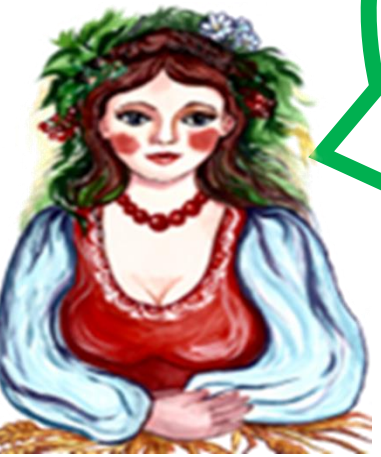

Раскрась квадрат паровозика который короче и кружок паровозика который длиннее.

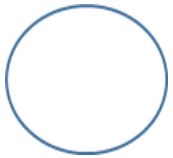

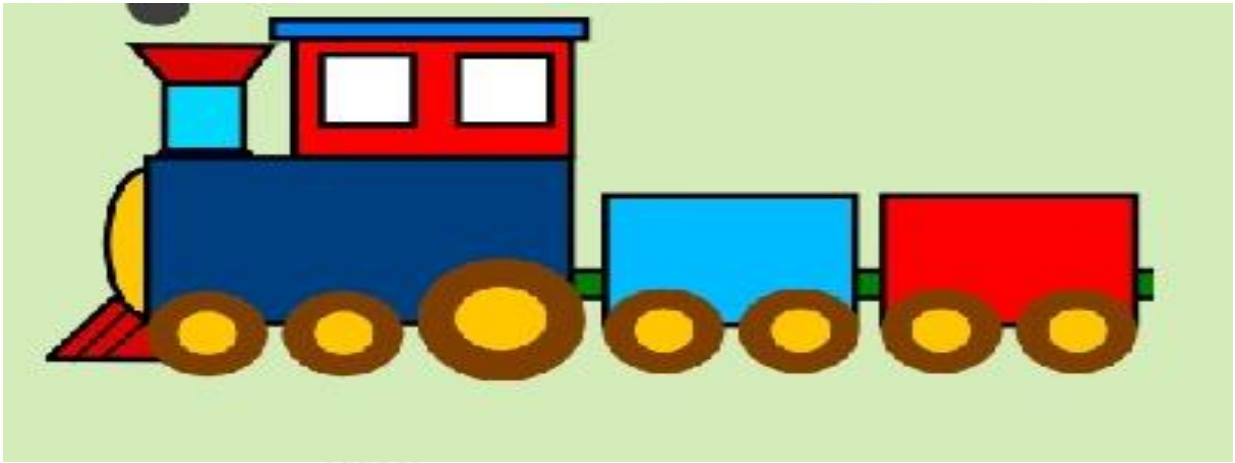

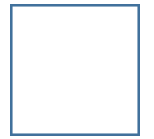

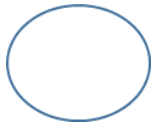

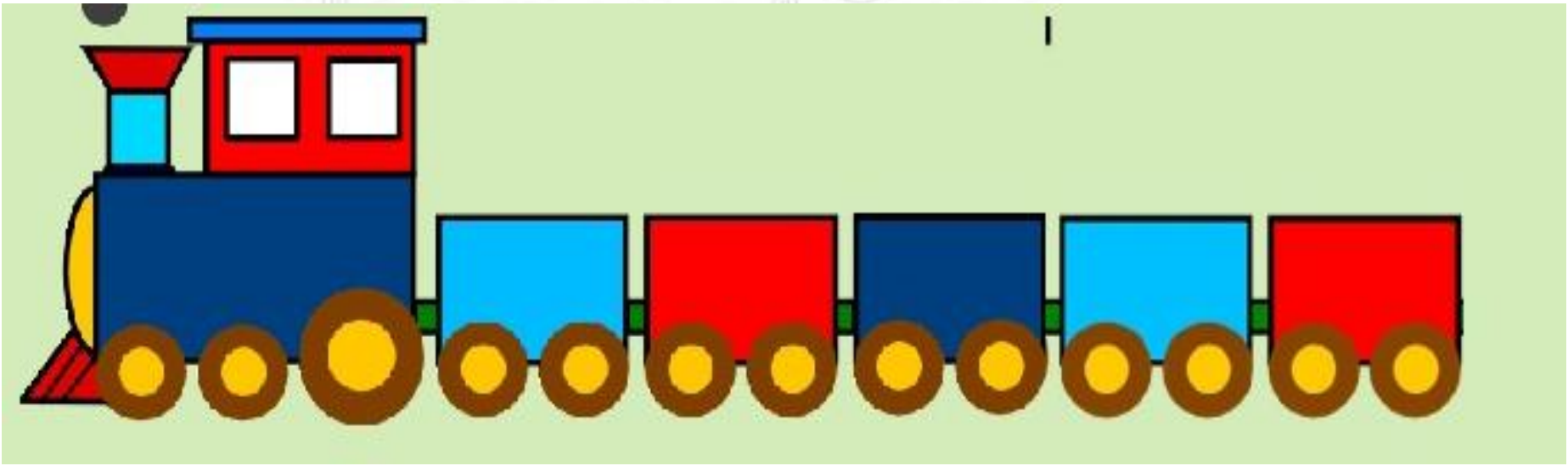

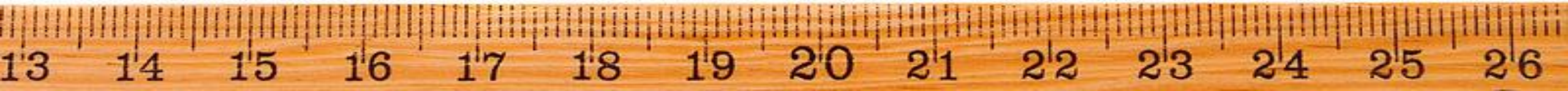

ФОРМА

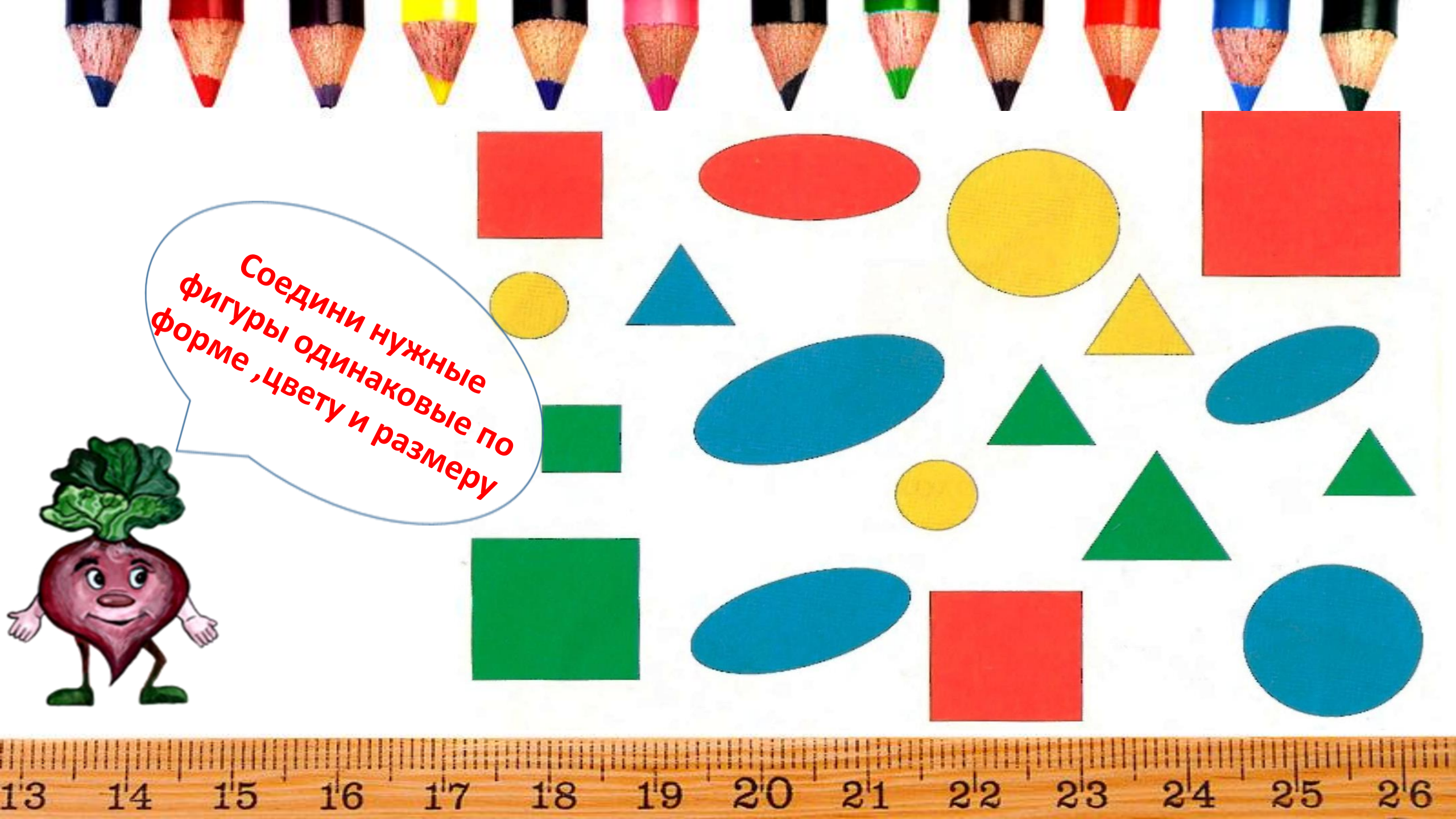
Соедини нужные
фигуры одинаковые по
форме ,цвету и размеру

ОРИЕНТИРОВКА В ПРОСТРАНСТВЕ

ОРИЕНТИРОВКА ВО ВРЕМЕНИ